فصل اوّل

جغرافیای طبیعی استان

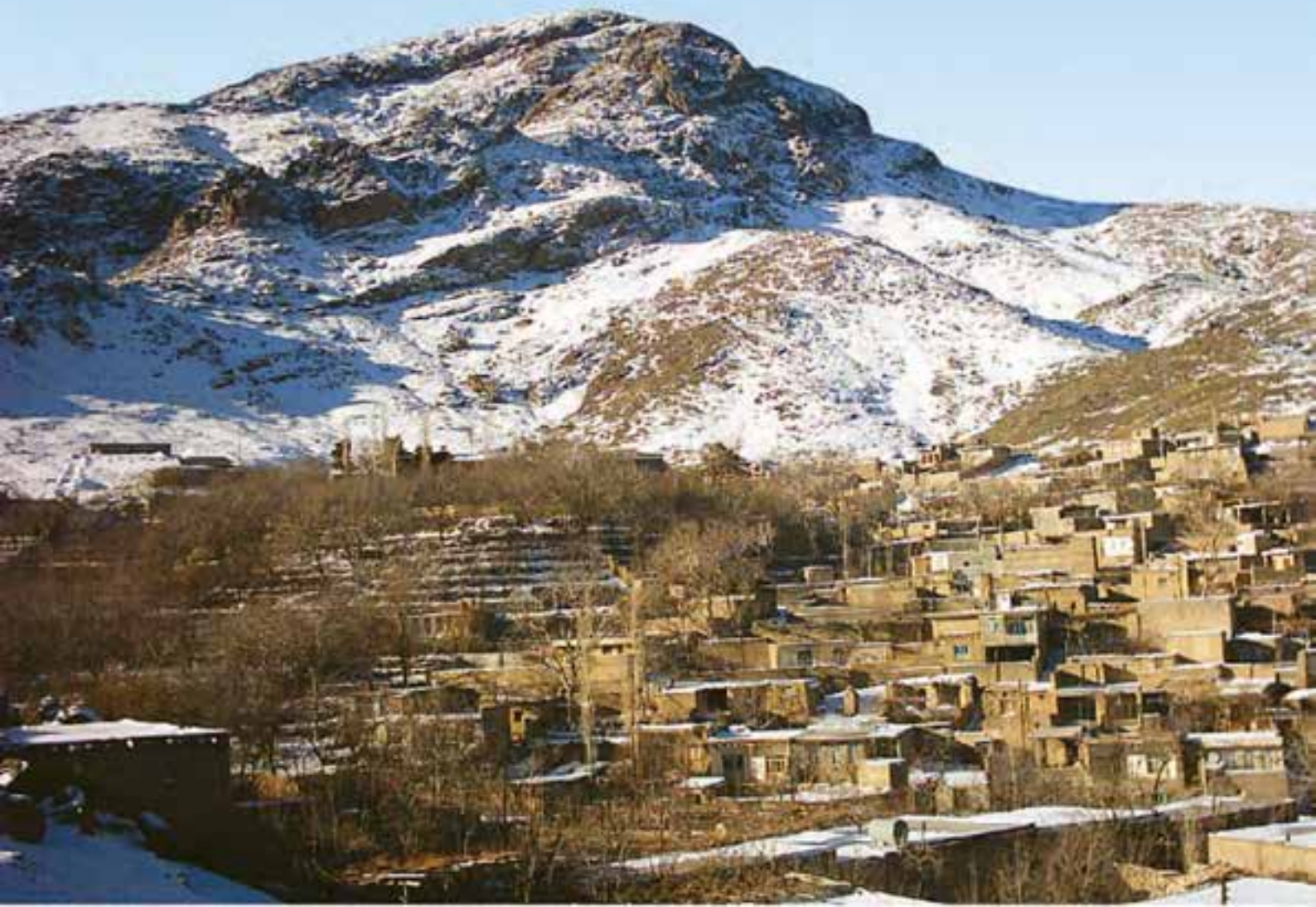

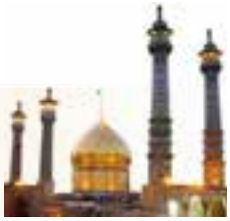

درس اوّل : موقعیت جغرافیایی

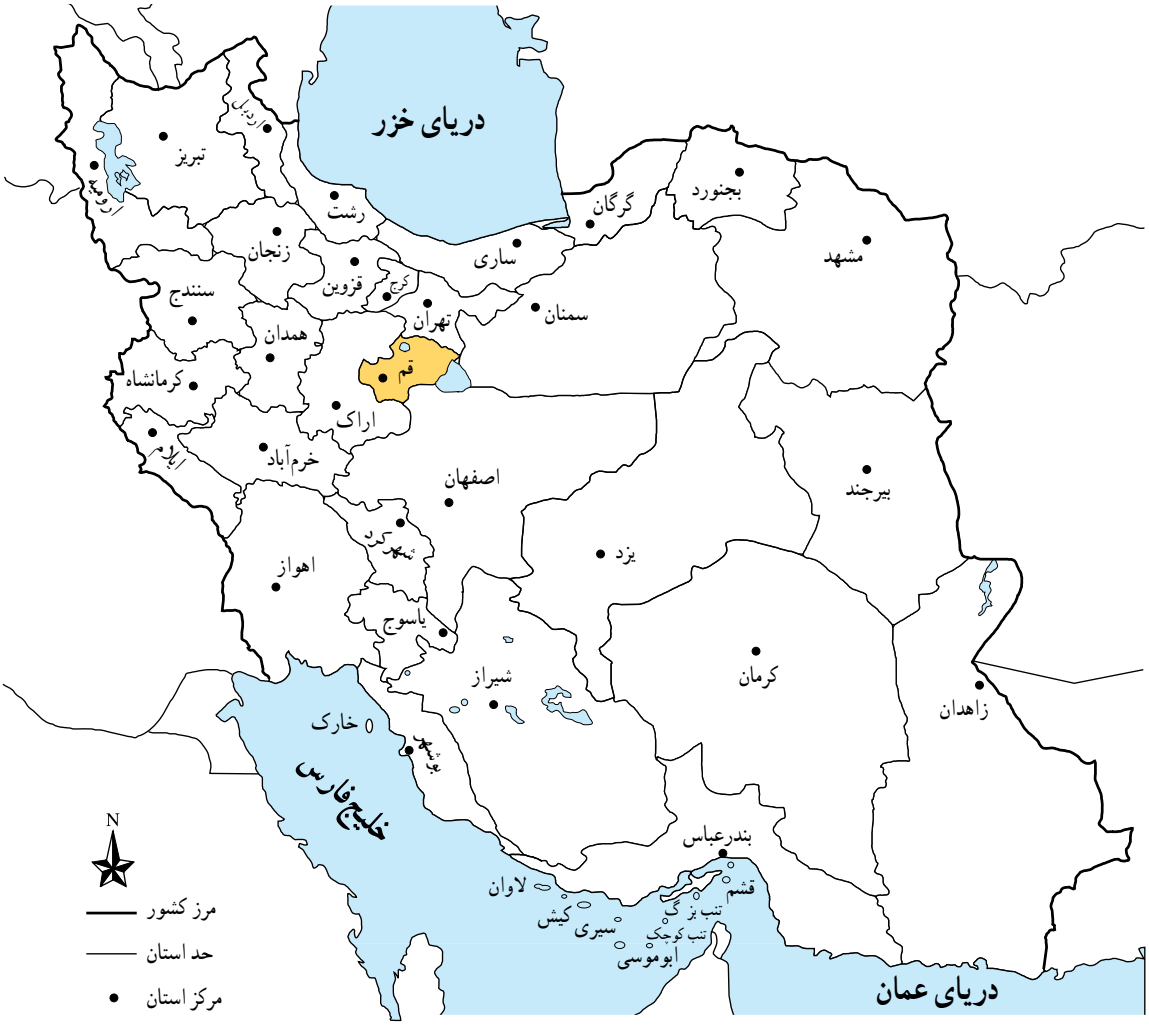

به شکل ۱ــ۱ نگاه کنید. استان قم در کجای کشور عزیزمان ایران قرار دارد و با کدام استان‌ها هم‌جوار است؟ در این درس با موقعیت جغرافیایی و زمین‌شناسی استان قم آشنا می‌شوید.

استان قم با وسعت ۱۱۵۲۶ کیلومتر مربع در شمال غرب مرکز ایران قرار دارد. این استان از شمال به استان تهران، از شرق به استان سمنان، از غرب به استان مرکزی و از جنوب به استان اصفهان محدود می‌شود. استان قم در غرب دریاچهٔ نمک (مسیله) و دشت کویر قرار دارد و مرکز آن، شهر **قم** است.

شکل ۱ــ ۱ــ نقشهٔ تقسیمات کشوری جمهوری اسلامی ایران به تفکیک استان

برای مطالعه

جدول ۱ــ۱ــ مقایسهٔ مساحت ایران و استان قم

استان/ کشور	مساحت (کیلومتر مربع)	سهم از کشور (درصد)	رتبه
کشور	۱/۶۴۸/۱۹۵	۱	ــ
قم	۱۱/۲۳۸	/۶۸	۳

استان قم از نظر طول جغرافیایی تقریباً در بین نصف‌النهارهای ۵۰ درجه تا ۵۲ درجهٔ شرقی نسبت به نصف‌النهار گرینویچ قرار دارد. با توجه به شکل ۱ــ۱ و جدول ۲ــ۱، استان قم از نظر عرض جغرافیایی بین کدام مدارها قرار دارد؟

برای مطالعه

جدول ۲ــ۱ــ طول و عرض جغرافیایی استان قم

شرح	طول جغرافیایی شرقی				عرض جغرافیایی شمالی			
	دقیقه	درجه	دقیقه	درجه	دقیقه	درجه	دقیقه	درجه
استان	۵۸	۵۱	تا	۶	۵	۱۱	۳۵	تا ۹	۳۴

زمین شناسی استان قم

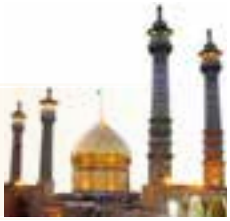

از نظر زمین‌شناسی، قدیمی‌ترین سنگ‌های استان قم متعلق به اوایل دوران سوم است. زمین‌های استان قم به دو دورهٔ **ترشیاری** و **کواترنر** تعلق دارند. زمین‌های مربوط به کواترنر به صورت‌های مخروط افکنه، پادگانهٔ آبرفتی و پهنه‌های نسبتاً هموار بوده و از رسوبات با دانه‌بندی‌های مختلف تشکیل شده‌اند. مخروط افکنه‌ها و دشت‌ها اغلب محل تمرکز اکثر روستاها و شهرهای استان می‌باشد. برخی از آنها به دلیل شیب مناسب، وجود منابع آب و خاک نسبتاً حاصل‌خیز، محلّ فعالیت‌های زراعی می‌باشد. زمین‌های ترشیاری نیز به صورت مناطق ناهموار و کوهستانی، در نقاط مختلف استان به ویژه در جنوب و غرب آن گسترده شده است.

فعالیت

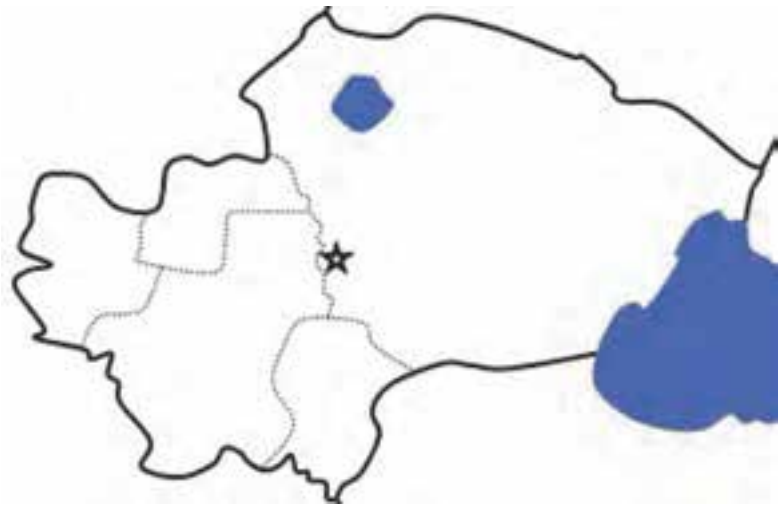

فعالیت گروهی ۱ــ۱

۱ــ با مقایسهٔ نقشهٔ بالا و شکل ۱ــ۱، به این سؤالات پاسخ دهید :

۲ــ در شرق استان قم، دریاچه ..... و استان ..... قرار دارد.

الف) نام استان‌های هم‌جوار با استان قم را در جای مناسب بنویسید.

ب) با رسم یک خط، نصف‌النهار ۵۰ درجهٔ شرقی را در نقشه مشخص کنید.

درس دوم : ناهمواری‌های استان

به شکل ۲ــ۱ و راهنمای نقشه با دقت نگاه کنید. آیا تمامی سرزمین استان قم از لحاظ ناهمواری یکسان است؟ چرا؟ در این درس، شما با ناهمواری‌ها و هم‌چنین پدیدهٔ زلزله در استان آشنا می‌شوید.

به‌طور کلی می‌توان ناهمواری‌های استان را به سه دسته تقسیم کرد.

با توجه به نقشهٔ استان قم، این ناهمواری‌ها را فهرست کنید.

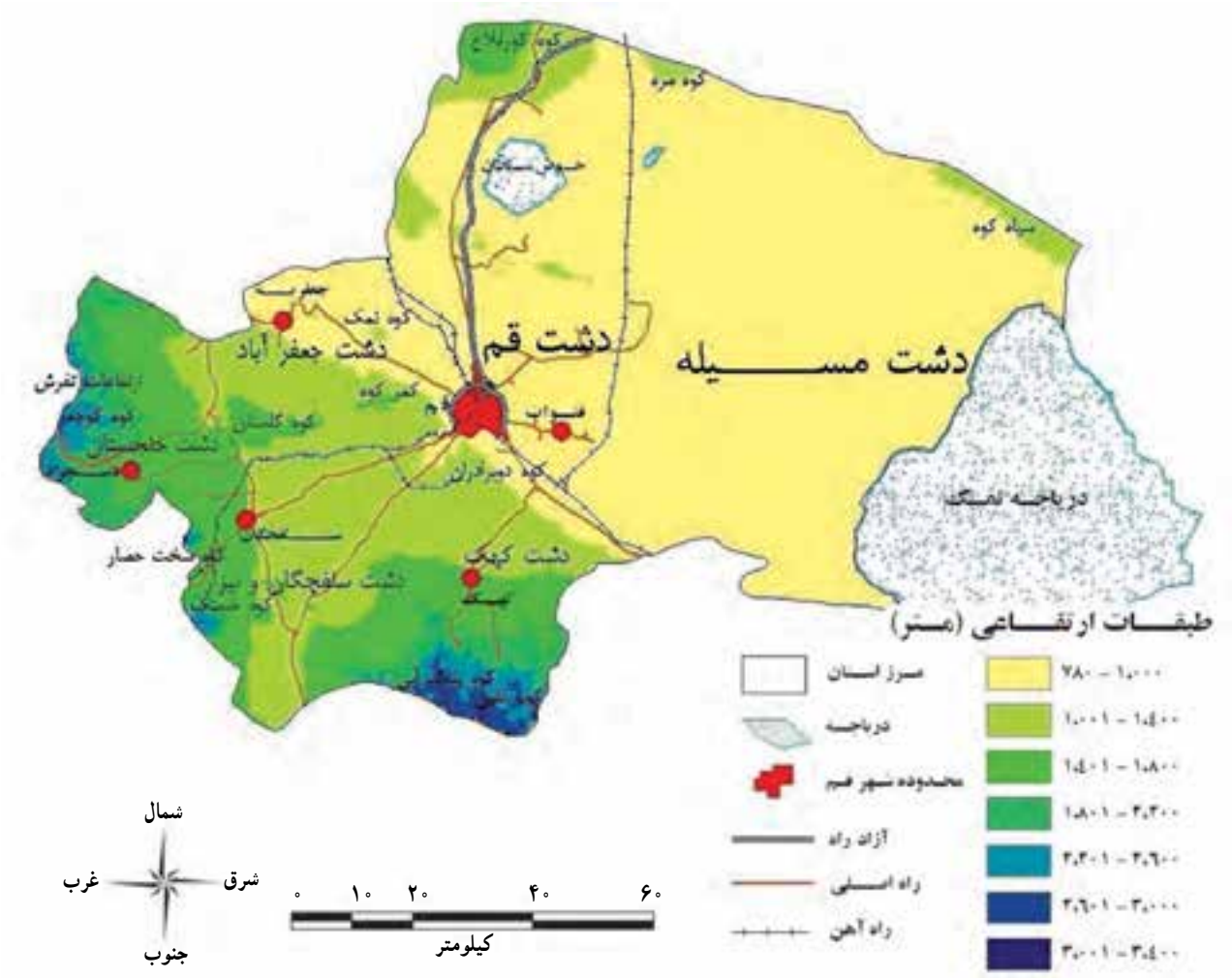

شکل ۲ــ۱ــ نقشهٔ ناهمواری‌های استان

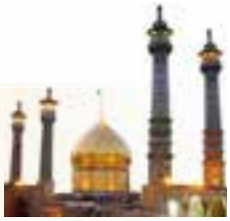

الف) نواحی کوهستانی

این نواحی با ارتفاع بالاتر از ۱۵۰۰ متر از سطح دریا، در بخش جنوب و جنوب غربی و غرب استان قرار دارند.

کوه‌های بلند استان بخشی از رشته کوه‌های مرکزی ایران می‌باشند که با ارتفاع و بارش بیشتر، ویژگی آب و هوای این مناطق را از سایر نقاط استان متمایز نموده‌اند و منشأ جریان رودهای فصلی و پیدایش سکونتگاه‌های روستایی در این نواحی گردیده‌اند. در جنوب استان، ارتفاعات اَرْدِهال قرار دارد (شکل ۳ــ۱) که بلندترین کوه استان (غَلیق، ۳۱۷۶ متر) در این ناحیه واقع است و در غرب استان، ارتفاعات تفرش قرار دارد. البته تپه‌های منفرد و ارتفاعات دیگری نیز در بعضی نقاط استان وجود دارد. کوه دو برادران (شکل ۴ــ۱)، کمر کوه و خضر از کوه‌های معروف نزدیک شهر قم هستند.

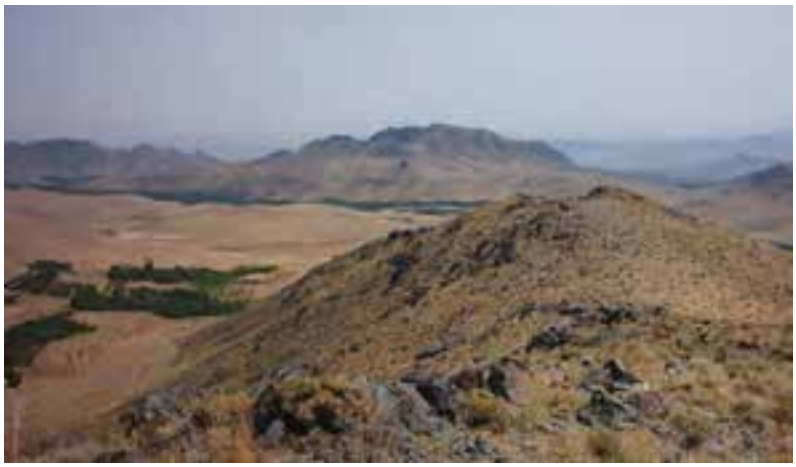

شکل ۳ــ۱ــ کوه‌های اردهال در جنوب استان

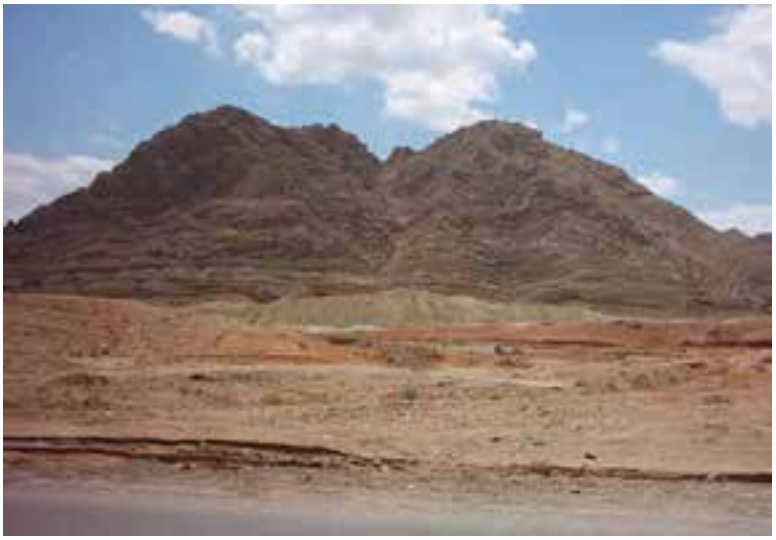

شکل ۴ــ۱ــ کوه دو برادران، نزدیک شهر قم

فعالیت

فعالیت گروهی ۲ــ۱

با توجه به مقیاس ترسیمی شکل ۲ــ۱ مشخص کنید :

الف) فاصلهٔ مستقیم شهر قم تا دریاچهٔ حوض سلطان چند کیلومتر است؟

ب) از غرب تا شرق استان قم چند کیلومتر است؟

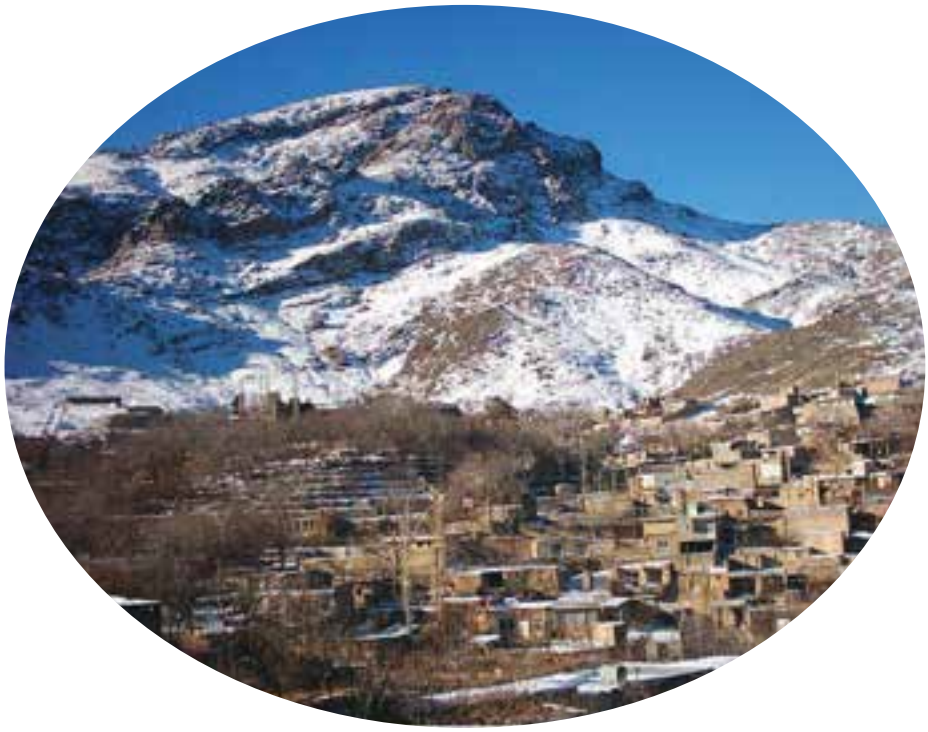

شکل ۵ــ۱ــ روستای فردو در ناحیهٔ کوهپایه‌ای ارتفاعات اردهال

ب) نواحی پایکوهی

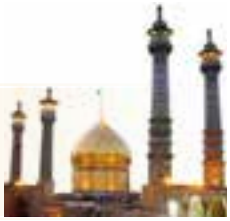

این نواحی نیز بیشتر در پای ارتفاعات اردهال (جنوب استان) و ارتفاعات تفرش (در غرب استان) قرار دارند و از رسوبات ریز و درشت و به شکل مخروط‌افکنه‌های بزرگ و کوچک ساخته شده‌اند. به علت نفوذپذیری زیاد این رسوبات، سفره‌های آب زیرزمینی غنی تشکیل شده و به همین دلیل نواحی پایکوهی از نظر استقرار سکونتگاه‌های روستایی و توسعهٔ کشاورزی اهمیت زیادی دارد.

پ) دشت‌ها

به شکل ۲ــ۱ نگاه کنید. بیشتر مساحت استان قم را دشت‌ها تشکیل می‌دهند؛ مانند دشت‌های قم، جعفرآباد، خلجستان، کهک، قمرود، قنوات، سلفچگان و مسیله که اغلب این دشت‌ها محلی مناسب برای فعالیت‌های کشاورزی در استان است.

مهم‌ترین دشت استان قم، دشت قم است که محل استقرار شهر قم بوده و از قطب‌های مهم صنعتی و کشاورزی استان محسوب می‌شود.

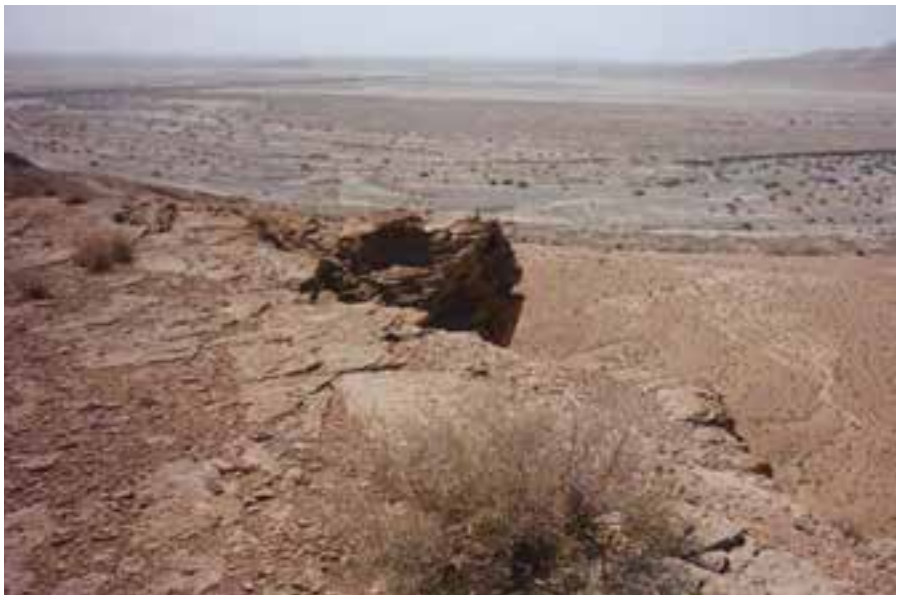

دشت مسیله در شرق استان قرار دارد. این دشت با شیب کم به سمت دریاچهٔ نمک و حوض سلطان کشیده شده است. وجود دریاچهٔ نمک و حوض سلطان از پدیده‌های طبیعی خاص منطقه است. جنس خاک در این نواحی از رسوبات آبرفتی ریزدانه و عمدتاً گچ، آهک و نمک است. وجود تشکیلات گچی و نمکی باعث شورشدن آب‌های ناحیه شده است. هرچه از نواحی کوهستانی جنوب و غرب به طرف دریاچهٔ نمک و دشت مسیله (سمت شرق) حرکت می‌کنیم، از کیفیت خاک و آب کاسته می‌شود.

شکل ۶ــ۱ــ دشت مسیله در شرق استان ـ نزدیک روستای کاج

فعالیت

فعالیت گروهی ۳ــ۱

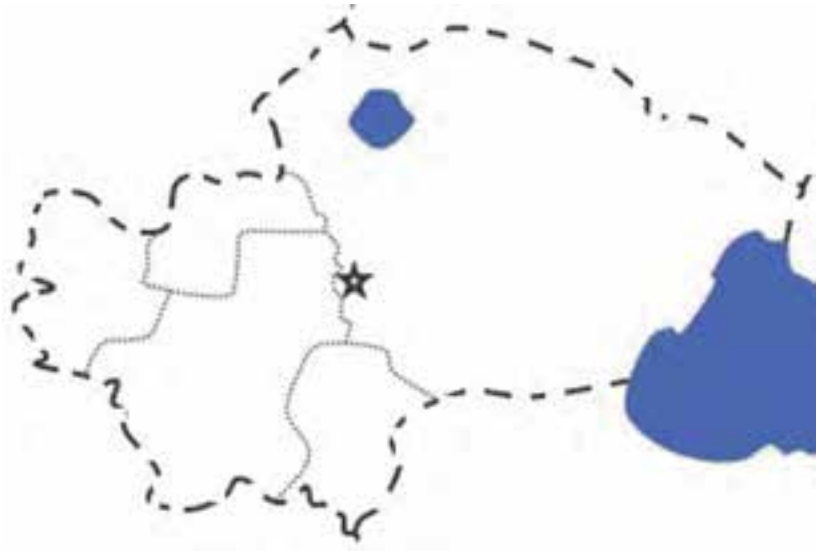

۱ــ پدیده‌های زیر را در نقشه مشخص کنید :

الف) ارتفاعات اردهال، ب) ارتفاعات تفرش، پ) کوه غلیق، ت) دشت سلفچگان و نیزار، ث) دشت کهک ج) دشت جعفر آباد.

۲ــ ویژگی‌های نواحی پایکوهی استان را بنویسید.

۳ــ با توجه به شکل ۲ــ۱ و راهنمای آن، جدول زیر را کامل کنید.

نام دشت	موقعیت جغرافیایی	ارتفاعات اطراف	میزان ارتفاع از سطح دریا به متر
دشت مسیله			۱ــ ۷۸
دشت قم		کوه دو برادران و کمر کوه	
دشت خلجستان	غرب استان		

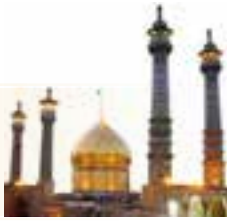

۴ــ به نظر شما، کوهستان‌های استان چه تأثیری بر سکونتگاه‌های روستایی دارند؟ توضیح دهید.

درس سوم : آب وهوای استان

استان قم با وجود وسعت کم، آب و هوای متنوعی دارد. در این درس با آب و هوای استان آشنا می‌شوید.

به تصاویر روبه‌رو نگاه کنید. این تصاویر هر یک مربوط به نقاط مختلف استان قم است. آیا می‌توانید نوع آب و هوای هر تصویر را بگویید؟

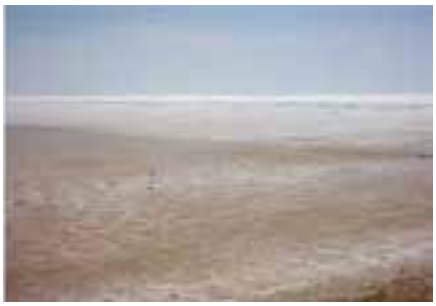

(الف)

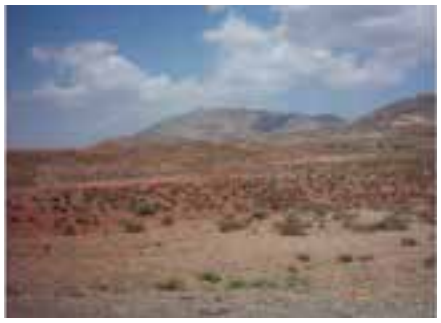

(ب)

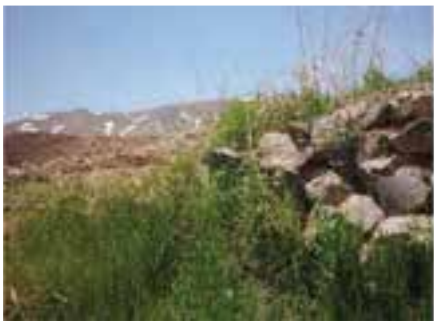

(پ)

شکل ۷ــ۱ــ نمایش انواع آب و هواهای استان

انواع آب و هوای استان

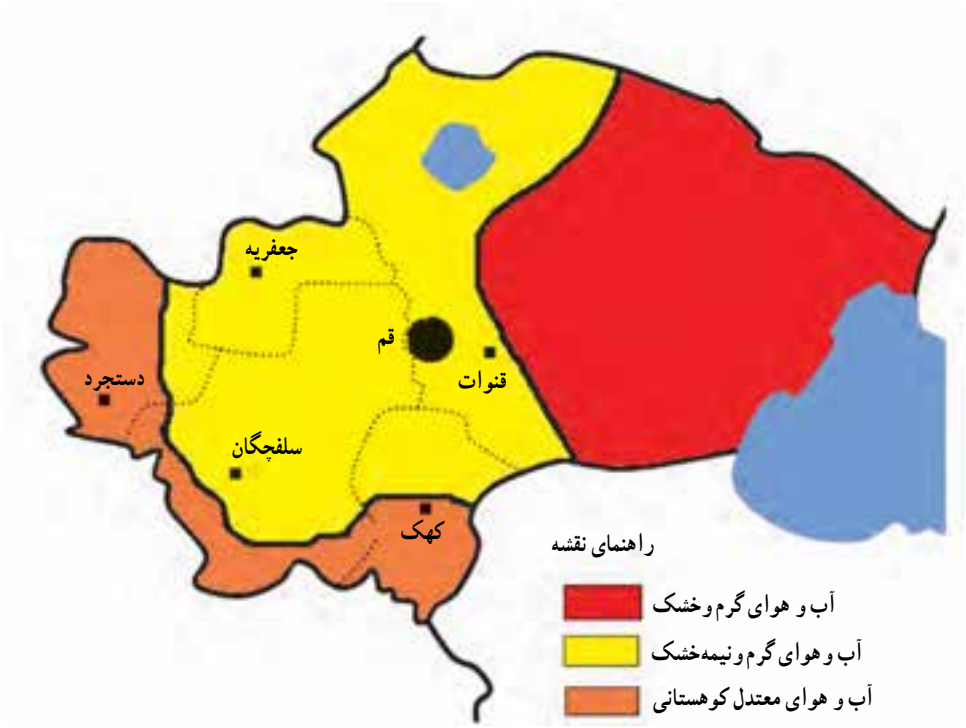

به شکل ۸ــ۱ توجه کنید. استان قم به دلیل تنوع ناهمواری دارای انواع آب و هواست که در این بخش به مطالعهٔ آنها می‌پردازیم :

۱ــ آب و هوای گرم و خشک : نواحی بیابانی شرق استان قم آب و هوای خشک دارد. در این نواحی، میانگین بارش سالانه کمتر از ۱۲۵ میلی‌متر و میانگین دمای سالانه بیش از ۱۹ درجهٔ سانتی‌گراد است.

۲ــ آب و هوای گرم و نیمه‌خشک : این نوع آب و هوا در بخش مرکزی و شمالی استان قرار دارد. در این ناحیهٔ آب و هوایی، میانگین بارش سالانه بین ۱۲۵ تا ۲۱۵ میلی‌متر و میانگین دمای سالانه ۱۴ تا ۱۹ درجهٔ سانتی‌گراد است.

۳ــ آب و هوای معتدل کوهستانی : این نوع آب و هوا در نواحی پایکوهی و کوهستانی خلجستان و کهک قرار دارد. میانگین بارش سالانه بیش از ۲۰۰ میلی‌متر و میانگین دمای سالانه، کمتر از ۱۴ درجهٔ سانتی‌گراد است.

محلّ زندگی شما در قلمرو کدام‌یک از آب و هواهای فوق قرار دارد؟

شکل ۸ــ۱ــ نقشهٔ پراکندگی انواع آب و هواها در استان قم

اهمیت و تأثیر آب و هوا بر فعالیت‌های انسانی

امروزه آب و هوای مناسب علاوه بر این که شرایط مناسبی برای زندگی فراهم می‌آورد، به رشد و توسعهٔ کشاورزی، شکوفایی اقتصاد روستایی و توسعهٔ اقتصادی شهرها نیز منجر می‌شود؛ از این رو، توجه به وضعیت آب و هوایی استان اهمیت می‌یابد. هم‌چنین، نوع آب و هوا بر تنوع فعالیت‌های مردم اثر دارد؛ برای مثال، به دلیل وجود آب و هوای معتدل کوهستانی در جنوب و غرب استان، فعالیت‌های باغداری و تولید میوه‌هایی مانند گیلاس و گردو تولید می‌شود ولی در بخش شرقی به دلیل آب و هوای گرم و خشک، امکان فعالیت کشاورزی وجود ندارد.

آیا می‌توانید مثال های دیگری در مورد تأثیر آب و هوا بر فعالیت‌های انسانی در استان قم بیان کنید؟

پراکندگی جغرافیایی بارش و دما در استان

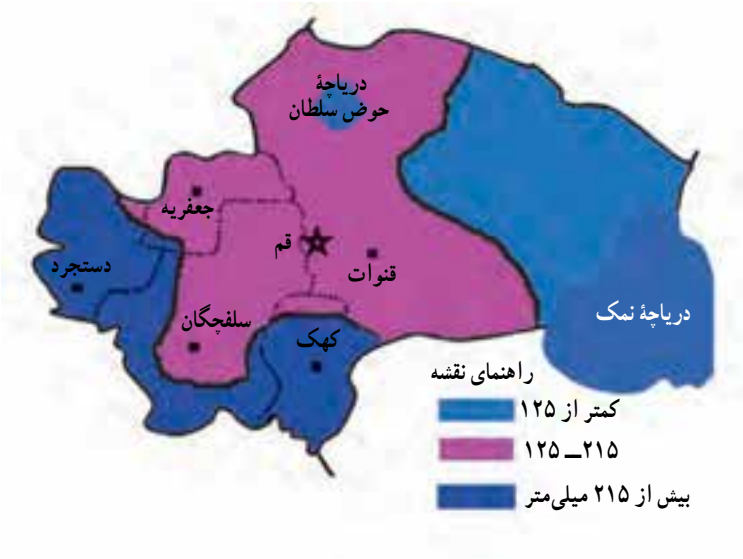

به شکل ۹ــ۱ نگاه کنید. این نقشه مربوط به توزیع بارش در استان قم است. همان‌طور که در نقشه می‌بینید، میانگین بارش سالیانه از جنوب و غرب استان به طرف شرق کاهش می‌یابد. آیا می‌دانید چرا؟ میانگین حداقل و حداکثر بارش در استان قم چند میلی‌متر است و در کجا مشاهده می‌شود؟

شکل ۹ــ۱ــ نقشهٔ پراکندگی بارش سالانه در استان

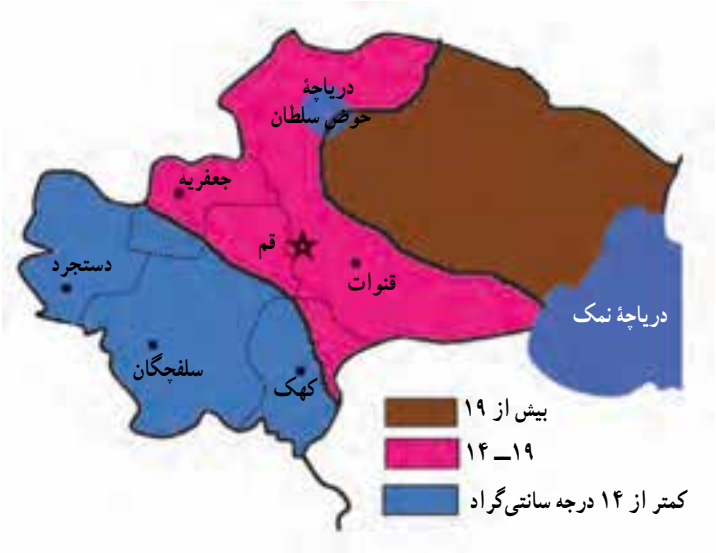

حالا به شکل ۱۰ــ۱ نگاه کنید. این نقشه مربوط به پراکندگی جغرافیایی میانگین دمای سالانه در استان قم است. همان‌طور که در نقشه می‌بینید، میانگین دمای سالانهٔ استان قم از نواحی جنوبی و غربی به طرف شرق استان افزایش می‌یابد. چرا؟

شکل ۱۰ــ۱ــ نقشهٔ پراکندگی دمای سالانه در استان

برای مطالعه

علل کمبود بارش در استان

تا حالا فکر کرده‌اید که چرا در استان قم بارش کم است؟ عوامل گوناگونی در کم بارش بودن استان قم نقش دارد که در ادامه به چند مورد اشاره می‌کنیم :

۱ــ حاکمیت توده هوای پرفشار جنب حاره به استان قم و دیگر استان‌های کشور در فصل تابستان و جلوگیری از ورود بادهای مرطوب غربی به استان

۲ــ دوری از دریاها و اقیانوس‌ها و در نتیجه، نرسیدن رطوبت به استان

۳ــ وجود رشته‌کوه زاگرس به عنوان مانعی بر سر راه رسیدن بادهای مرطوب غربی به استان

۴ــ پایین بودن میانگین ارتفاع استان.

در سال‌های اخیر، به دلیل کاهش بارش در استان قم و دیگر نواحی کشور، خشک‌سالی‌های مکرر و متناوب مشکلاتی در زندگی مردم استان پدید آورده‌اند.

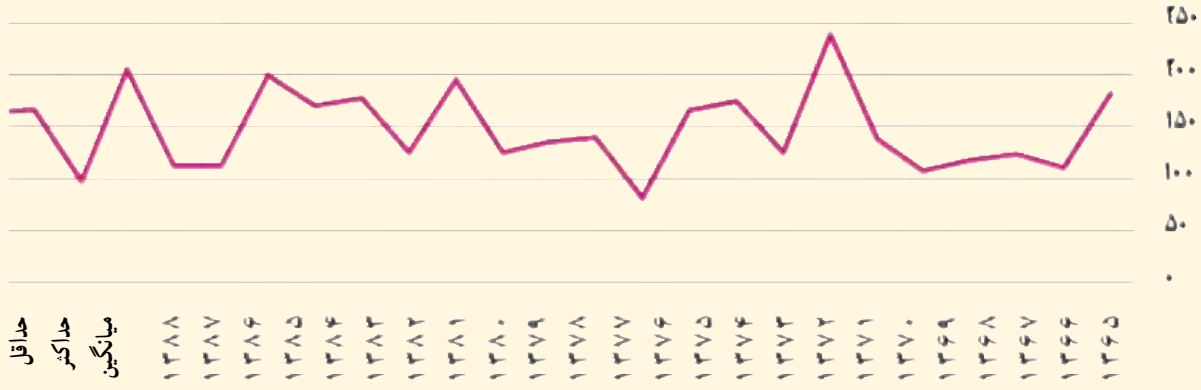

شکل ۱۱ــ۱ــ نمودار میانگین بارندگی سالانه در ایستگاه شکوهیه قم (۸۸ــ۱۳۶۵) به میلی‌متر

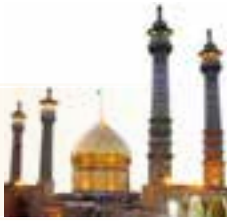

فعالیت

فعالیت گروهی ۴ــ۱

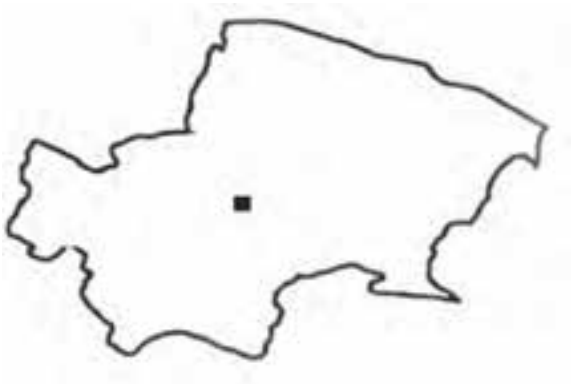

با توجه به شکل‌های ۹ــ۱، ۱۰ــ۱ و ۱۱ــ۱، جدول زیر را کامل کنید.

منطقهٔ آب و هوایی	موقعیت جغرافیایی	میانگین ارتفاع به متر	میانگین دمای سالانه به سانتی‌گراد	میانگین بارش سالانه به میلی‌متر
آب و هوای معتدل کوهستانی				
آب و هوای گرم و نیمه‌خشک				
آب و هوای گرم و خشک				

موارد خواسته شدهٔ زیر را در نقشهٔ روبه‌رو رسم کنید :

الف) خطّ هم بارش بیش از ۲۰۰ میلی‌متر

ب) خطّ هم‌دمای بیش از ۱۹ درجهٔ سانتی‌گراد

پ) منطقهٔ آب و هوایی نیمه خشک.