بسم الله الرحمن الرحیم

برخورد و گسترش

شاخهٔ :کاردانش

زمینهٔ :صنعت

گروه‌تحصیلی :مکانیک

زیرگروه :ساخت و تولید

رشتهٔ‌مهارتی : نقشه‌کشی صنعتی به کمک رایانه

شمارهٔ رشتهٔ مهارتی : ۳۱۸-۲-۱۰۲-۱۲-۱

کد رایانه‌ای رشتهٔ مهارتی :۶۱۰۱

نام استاندارد مهارتی مبنا :نقشه‌کشی‌صنعتی‌درجهٔ ۲

کد استاندارد متولی : ۳۲/۱۲/۲/۳-۰

شمارهٔ‌درس : نظری : ۰۲۳۰/۳ و عملی : ۰۲۳۱/۳

عنوان و نام پدیدآور	:	برخورد و گسترش [کتاب‌های درسی] : رشتهٔ مهارتی نقشه‌کشی صنعتی به کمک رایانه : شمارهٔ رشتهٔ مهارتی : ۳۱۸-۲ ۱-۱۲-۱ برنامه‌ریزی محتوا و نظارت بر تألیف : دفتر تألیف کتاب‌های درسی فنی و حرفه‌ای و کاردانش؛ مؤلف : محمد خواجه‌حسینی؛ [برای] وزارت آموزش و پرورش، سازمان پژوهش و برنامه‌ریزی آموزشی
مشخصات نشر		تهران : شرکت چاپ و نشر کتاب‌های درسی ایران، ۱۳۹۲
مشخصات ظاهری		۲۷۹ ص
فروست	:	شاخهٔ کار دانش؛ شمارهٔ درس نظری : ۳/ ۲۳ و عملی : ۲۳۱/۳
شابک	:	۹۷۸-۹۶۴- ۵-۲۱۷۴-۸
وضعیت فهرست‌نویسی	:	فیپا
یادداشت	:	زمینهٔ صنعت : گروه تحصیلی مکانیک : زیرگروه ساخت و تولید
یادداشت	:	کد رایانه‌ای رشتهٔ مهارتی ۱ ۶۱ : نام استاندارد مهارتی مبنا : نقشه‌کشی صنعتی درجهٔ ۲ : کد استاندارد متولی : ۳۲/۱۲/۲/۳-
موضوع	:	۱ـ رسم فنی، ۲ـ نقشه‌کشی
شناسه افزوده	:	خواجه‌حسینی، محمد، ۱۳۲۸ الف ـ سازمان پژوهش و برنامه‌ریزی آموزشی. ب ـ دفتر تألیف کتاب‌های درسی فنی و
	:	حرفه‌ای و کاردانش. ج ـ ادارهٔ کل نظارت بر نشر و توزیع مواد آموزشی.
رده‌بندی کنگره		T۳۵۳/ب ۴۳ ۱۳۹۲
رده‌بندی دیویی	:	۳۷۳
شماره کتاب‌شناسی ملی	:	۲۷۴۳۲ ۱

۱۳۹۲

همکاران محترم و دانش‌آموزان عزیز :

پیشنهادات و نظرات خود را دربارهٔ محتوای این کتاب به نشانی تهران ـ صندوق پستی شمارهٔ ۴۸۷۴/۱۵ دفتر تألیف کتاب‌های درسی فنی و حرفه‌ای و کاردانش، ارسال فرمایند.

پیام‌نگار(ایمیل) **tvoccd@roshd.ir**

وب‌گاه (وب‌سایت) **www.tvoccd.medu ir**

وزارت آموزش و پرورش

سازمان پژوهش و برنامه‌ریزی آموزشی

برنامه‌ریزی محتوا و نظارت بر تألیف : **دفتر تألیف کتاب‌های درسی فنی و حرفه‌ای و کاردانش**

نام کتاب : **برخورد و گسترش ـ ۶۰۹/۲۴**

مؤلف : **محمد خواجه‌حسینی**

اعضای کمیسیون تخصصی : **غلامحسن پایگانه، عزیز خوشینی، ابوالحسین موسوی، محمد خواجه‌حسینی، حسن عبداللهزاده، حسن امینی و احمدرضا دوراندیش**

ویراستار فنی : **عبدالمجید خاکی صدیق**

ویراستار ادبی : **محمدباقر خسروی**

نظارت بر چاپ و توزیع : **ادارهٔ کلّ نظارت بر نشر و توزیع مواد آموزشی**

تهران : خیابان ایرانشهر شمالی ـ ساختمان شمارهٔ ۴ آموزش و پرورش(شهید موسوی)

تلفن : ۹ـ۸۸۸۳۱۱۶۱ ، دورنگار : ۸۸۳۰۹۲۶۶ ، کد پستی : ۱۵۸۴۷۴۷۳۵۹،

وب‌سایت : www.chap.sch ir

مدیر هنری : **پگاه مقیمی اسکویی**

عکاس : **مدیا کاراپتیان**

رسام فنی : **سید مرتضی میرمجیدی، میلاد شاه‌حسینی**

حروفچین : **مدیا کاراپتیان**

صفحه‌آرا : **مدیا کاراپتیان**

نسخه‌پردازان : **ابوالفضل بیرامی، مسعود رژدام**

طراح جلد : **پگاه مقیمی اسکویی**

ناشر : **شرکت چاپ و نشر کتاب‌های درسی ایران : تهران ـ کیلومتر ۱۷ جادّهٔ مخصوص کرج ـ خیابان ۶۱ (داروپخش)**

تلفن : ۵ ـ ۴۴۹۸۵۱۶۱، دورنگار : ۴۴۹۸۵۱۶۰، صندوق پستی : ۱۳۹ـ ۳۷۵۱۵

چاپخانه : **نادر**

نوبت و سال چاپ : **چاپ اوّل برای سازمان ۱۳۹۲**

حقّ چاپ محفوظ است.

شابک ۸-۲۱۷۴-۰۵-۹۶۴-۹۷۸ **ISBN 978-964-05-2174-8**

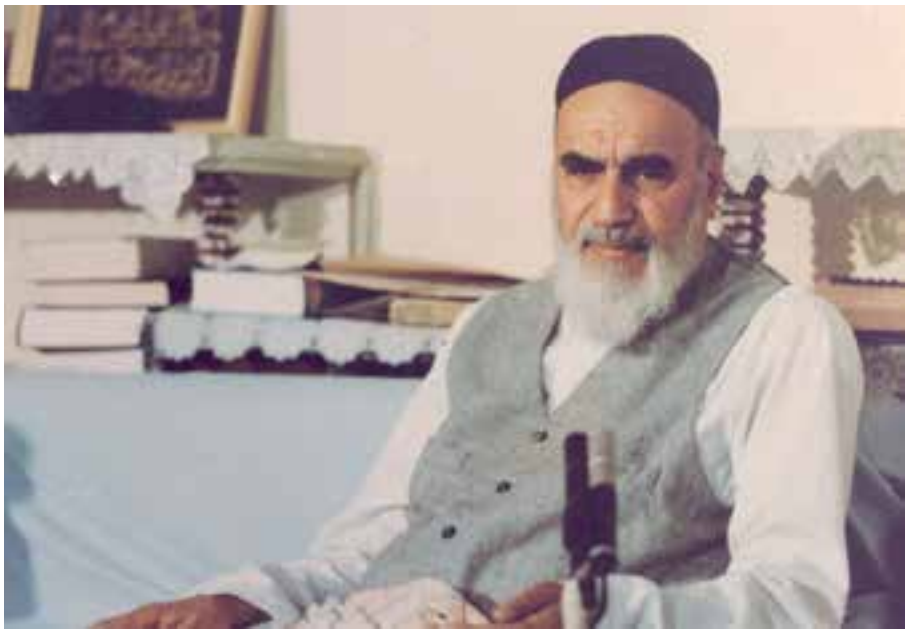

شما عزیزان کوشش کنید که از این وابستگی بیرون آیید و احتیاجات کشور خودتان را برآورده سازید، از نیروی انسانی ایمانی خودتان غافل نباشید و از اتکّای به اجانب بپرهیزید.

امام خمینی (قدّس سرّه الشّریف)

مقدمه‌ای بر چگونگی برنامه‌ریزی کتاب‌های پودمانی

برنامه‌ریزی تألیف «پودمان‌های مهارت» یا «کتاب‌های تخصصی شاخه کاردانش» بر مبنای استانداردهای «مجموعه برنامه‌های درسی رشته‌های مهارتی شاخه کاردانش، مجموعه هشتم» صورت گرفته است. بر این اساس ابتدا توانایی‌های هم‌خانواده (Harmonic Power) مورد مطالعه و بررسی قرار گرفته است. سپس مجموعه مهارت‌های هم‌خانواده به‌صورت واحدهای کار تحت عنوان (Unit) دسته‌بندی می‌شوند. در نهایت واحدهای کار هم‌خانواده با هم مجدداً دسته‌بندی شده و پودمان مهارتی (Module) را شکل می‌دهند.

دسته‌بندی «توانایی‌ها» و «واحدهای کار» توسط کمیسیون‌های تخصصی با یک نگرش علمی انجام شده است به گونه‌ای که یک سیستم پویا بر برنامه‌ریزی و تألیف پودمان‌های مهارت نظارت دائمی دارد.

با روش مذکور یک «پودمان» به عنوان کتاب درسی مورد تأیید وزارت آموزش و پرورش در «شاخه‌ی کاردانش» چاپ‌سپاری می‌شود.

به‌طور کلی هر استاندارد مهارت به تعدادی پودمان مهارت (M۱ و M۲ و ...) و هر پودمان نیز به تعدادی واحد کار (U۱ و U۲ و ...) و هر واحد کار نیز به تعدادی توانایی (P۱ و P۲ و ...) تقسیم می‌شوند. به‌طوری که هنرجویان در پایان آموزش واحدهای کار (مجموع توانایی‌های استاندارد مربوطه) تسلط و مهارت کافی در بخش نظری و عملی را به گونه‌ای کسب خواهند نمود که آمادگی کامل را برای شرکت در آزمون جامع نهایی جهت دریافت گواهینامه مهارت به دست آورند.

بدیهی است هنرآموزان و هنرجویان ارجمند شاخه کاردانش و کلیه عزیزانی که در امر توسعه‌آموزش‌های مهارتی فعالیت دارند، می‌توانند ما را در غنای کیفی پودمان‌ها که برای توسعه آموزش‌های مهارتی تدوین شده است رهنمون و یاور باشند.

سازمان پژوهش و برنامه‌ریزی آموزشی
دفتر تألیف کتاب‌های درسی
فنی‌وحرفه‌ای و کاردانش

توصیه‌هایی به هنرجویان

الف) توصیه‌های کلی

۱. پیش از ورود به کارگاه دست‌هایتان را با آب و صابون بشویید.

۲. روپوش مخصوص کارگاه را بپوشید. روپوش بهتر است به رنگ روشن و البته تمیز باشد.

۳. کفش‌هایتان را تمیز کنید. اگر از کفش مخصوص کارگاه استفاده می‌کنید آن را نیز تمیز نگه‌دارید.

۴. در شروع کار میز نقشه‌کشی را کاملاً تمیز کنید.

۵. وسایلی از قبیل گونیا، خط‌کش تی، و مانند آن باید کاملاً تمیز باشند هر زمان‌که لازم شد آن‌ها را به روش مناسب تمیز کنید.

۶. برس مویی برای پاک کردن نقشه پس از پاک کردن با پاک‌کن در اختیار داشته باشید هرازچندگاهی برس را بشویید تا تمیز باشد.

۷. کاغذ را با نوارچسب روی میز بچسبانید و قیچی کوچکی برای بریدن نوارچسب در اختیار داشته باشید.

۸. هنگام کار باید دستتان خشک باشد، هرگاه دستتان عرق کرد آن را با دستمال خشک کنید و یک برگ سفید اضافی زیر دستتان بگذارید تا نقشه کثیف نشود.

۹. هر خطی را فقط با یک حرکت در جهت توصیه‌شده بکشید.

۱۰. پس از کشیدن هر خط نقشه را با برس تمیز کنید.

۱۱. پس از اتمام کار میز را به حالت اولیه برگردانید، چسب‌ها را جدا کنید و در سطل زباله بریزید، و میز را تمیز کنید.

۱۲. همه ابزارها و وسایل نقشه‌کشی را سر جای خود و به‌صورت مرتب قرار دهید.

۱۳. نقشه‌ها و ابزارها را در برابر عوامل فیزیکی مانند گرما و نور بیش از حد، حفاظت کنید.

۱۴. اگر ناگزیر به استفاده از عینک طبی هستید، حتماً با عینک کار کنید.

۱۵. برای حمل‌ونقل ابزار از کیف مخصوص استفاده کنید.

۱۶. برای خرید ابزار و وسایل و برای اطمینان از کارایی آن‌ها با افراد متخصص به‌ویژه هنرآموز محترم مشورت کنید.

ب) توصیه‌های آموزشی

۱. ورود و خروج به کلاس یا کارگاه آموزشی با اجازه‌ی هنرآموز محترم باشد.

۲. پس از به‌انجام رساندن هر دستورکار آن را برای تأیید و ارزشیابی در اختیار هنرآموز محترم قرار دهید.

۳. در حل تمرین‌ها با هنرآموز محترم در تعامل باشید. مشارکت با هم‌کلاسی‌ها نیز مؤثر است.

۴. در صورت غیبت در یک جلسه مطالب و تمرین‌های آن جلسه را مطالعه و انجام دهید.

۵. همه‌ی نقشه‌هایی که در طول دوره ترسیم می‌کنید در محل مناسبی بایگانی کنید تا بتوانید بعدها آسان به آن‌ها مراجعه کنید.

۶. تمرین‌ها را، بی‌آنکه خود را تحت فشاری روانی قرار دهید، بکوشید تا آن‌جا که می‌توانید حل کنید ولی حتماً نواقص و اشکالات آن را بعداً به کمک هنرآموز محترم برطرف کنید.

سخنی با همکاران ارجمند

مطالب این پودمان به گونه‌ای مطرح شـــده اســـت که بتوان از آموخته‌ها در ترسیمات اساسی نقشه‌کشی استفاده کرد. به این ترتیب:

ـ در توانایی اول، که در حقیقت مباحث مربوط به هندسه‌ی ترسیمی است، به انواع خط، صفحه و تغییر صفحه پرداخته شده است.

ـ در توانایی دوم، از برخورد خط با صفحه و جسم و چگونگی دید و ندید کردن صحبت می‌شود.

ـ توانایی سوم به چگونگی تعیین برخورد صفحه با صفحه به روش‌های مختلف اختصاص دارد.

ـ توانایی چهارم به برخورد صفحه با احجام و چگونگی تعیین اندازه‌ی واقعی توجه دارد.

ـ توانایی پنجم به برخورد احجام دارای سطوح تخت با هم و نیز با احجام با سطوح خمیده می‌پردازد.

ـ در توانایی ششم برخورد احجام با سطوح انحنادار بررسی شده است.

ـ و سرانجام توانایی‌های هفتم و هشتم در ارتباط با گسترش هستند.

نکته‌ی دیگر آن‌که در مطالب مطرح شده، کوشش می‌شود که گفتار در حد امکان کوتاه و مفید باشد. در هیچ یک از موارد، مطالب و نکات پیشرفته نیست و فقط مباحث مورد نیاز ارائه شده است.

ـ دستور کارها به گونه‌ای طراحی شده‌اند که هنرجویان بهتر و دقیق‌تر مطالب را درک کنند.

ـ هنرآموزان گرامی دقت کنند پس از ارائه مباحث هر توانایی، دســـتور کارهای پیش‌بینی شـــده توسط هنرجویان انجام گیرد.

ـ به طور کلی باید نقشه‌ها روی کاغذ استاندارد رسم شوند، روی هر برگه فقط یک نقشه، تکمیل جدول و رعایت کلیه‌ی اصول و قواعد اســـتاندارد نقشه‌کشی الزامی اســـت. استاندارد مورد استفاده ISO [1] است.

---

۱. ISO نشانه‌ی کوتاه شده‌ی سازمان جهانی استاندارد (International Standardization Organization) است.

فهرست

عنوان	صفحه
واحد کار اول: ترسیم برخورد	۲
توانایی تعیین انواع خط و صفحه	۳
توانایی انجام تغییر صفحه	۱٦
توانایی ترسیم برخورد خط با صفحه و جسم	٤٦
توانایی ترسیم برخورد صفحه با صفحه	۸۰
توانایی ترسیم برخورد صفحه و جسم	۹۹
توانایی ترسیم برخورد حجم با حجم	۱۳٤
توانایی ترسیم برخورد احجام	۱٦۰
واحد کار دوم: گسترش احجام	۲۰۲
توانایی گسترش احجام ساده	۲۰۳
توانایی گسترش احجام ترکیبی	۲٤۹
منابع	۲۷۹

ابزار و تجهیزات مورد نیاز برای انجام ترسیمات

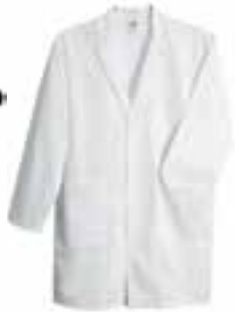

۱. روپوش سفید

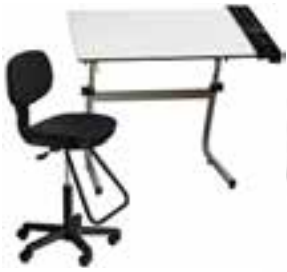

۲. میز و صندلی نقشه‌کشی

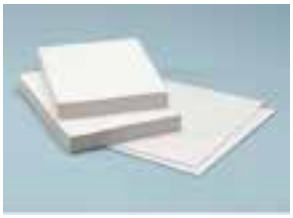

۳. کاغذ A۳ و A۴

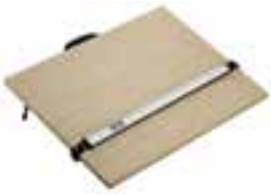

۴. تخته‌رسم

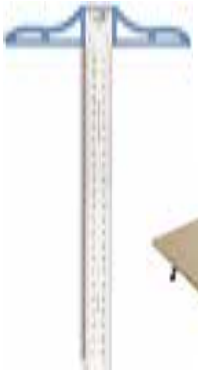

۵. خط‌کش تی

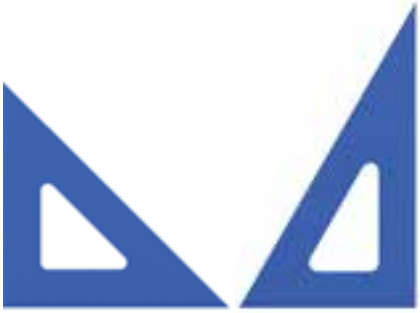

۶. گونیا $۶۰^{\circ} \times ۳۰^{\circ}$ و ۴۵°

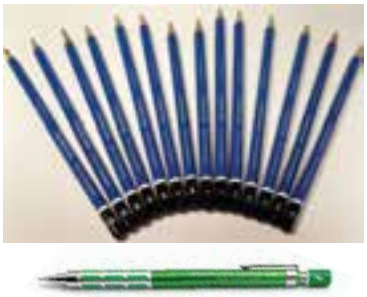

۷. مداد HB و نوکی HB (۰/۳۵ ، ۰/۵)

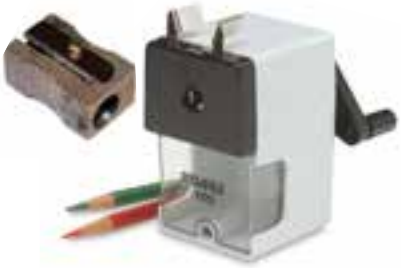

۸. تراش

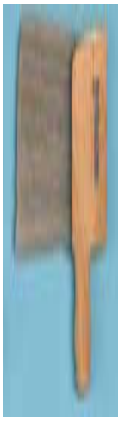

۹. برس

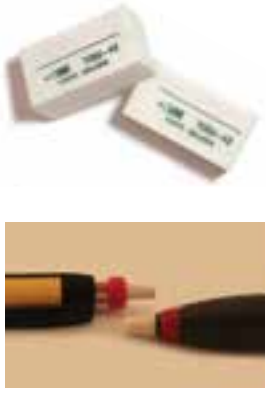

۱۰. پاک‌کن

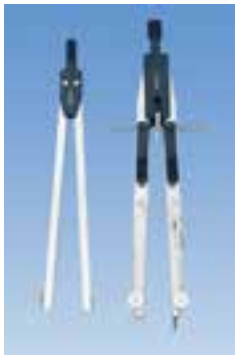

۱۱. پرگار معمولی
و پرگار تقسیم

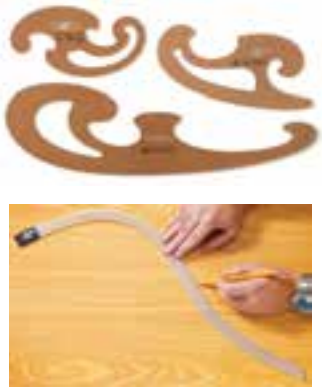

۱۲. منحنی‌کش

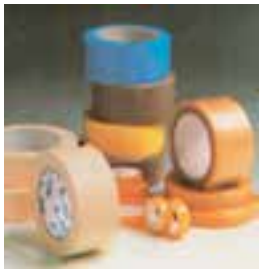

۱۳. نوارچسب

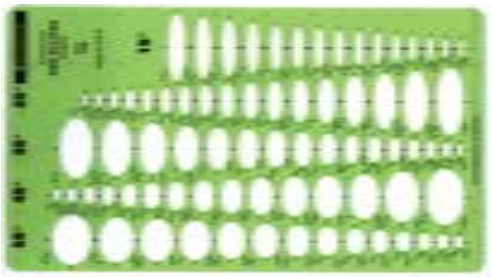

۱۴. شابلون

واحدکار اول: ترسیم برخورد

◄ **هدف کلی: ترسیم فصل مشترک برخورد احجام**

عنوان توانایی	زمان		
	نظری	عملی	جمع
تعیین انواع خط و صفحه	۲	۱	۳
انجام تغییر صفحه	۴	۸	۱۲
ترسیم برخورد خط با صفحه و جسم	۶	۹	۱۵
ترسیم برخورد صفحه با صفحه	۳/۵	۱۴	۱۷/۵
ترسیم برخورد صفحه و جسم	۴/۵	۱۶	۲۰/۵
ترسیم برخورد حجم با حجم	۴	۱۶	۲۰
ترسیم برخورد احجام خمیده	۳	۲۱	۲۴

توانایی تعیین انواع خط و صفحه

◄ **پس از آموزش این توانایی، از فراگیر انتظار می‌رود:**

- مفاهیم هندسه‌ی ترسیمی را بیان کند.
- مختصات یک نقطه را در نقشه نشان دهد.
- انواع خط را تعریف کند.
- انواع صفحه را تعریف کند.

ساعات آموزش		
نظری	عملی	جمع
۶	۹	۱۵

پیش‌آزمون

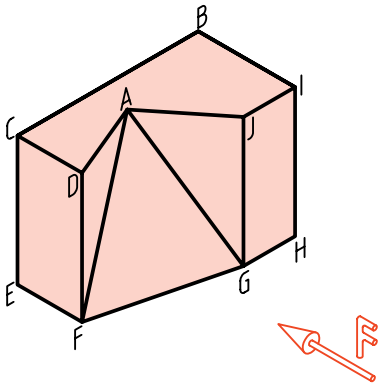

۱. آیا می‌توانید در مورد نقطه، خط و پاره‌خط توضیح دهید؟

۲. آیا خط می‌تواند از نظر نقشه‌کش، حالت‌های مختلف داشته باشد؟

۳. آیا در نقشه‌های ما، خط می‌تواند نامحدود باشد؟

۴. با توجه به جسم روبه‌رو، به پرسش‌های زیر پاسخ دهید:

ـ در این جسم چند پاره خط وجود دارد؟

ـ در نمای روبه‌رو چند پاره‌خط حالت یکسانی دارند (از نظر کشیدن تصویر)؟

ـ آیا حالت $\overline{AG}$ در نمای روبه‌رو با حالت $\overline{JG}$ فرقی دارد؟ چگونه؟

ـ کدام پاره‌خط در نمای روبه‌رو کوچک‌تر از اندازه‌ی حقیقی خود دیده می‌شود؟

ـ به نظر شما خط‌های موجود در این جسم را در چند نوع می‌توان دسته‌بندی کرد؟

ـ فهرستی بنویسید که شامل نام پاره‌خط‌های مشابه در کنار هم باشند.

۵. آیا نام‌گذاری هر خط با ویژگی‌های معین، می‌توان مفید باشد؟

۶. آیا خط می‌تواند، در نمای روبه‌رو، حالتی غیر از آن‌چه که در جسم بالا موجود است، داشته باشد؟

۷. با استفاده از یک مفتول بلند (مثلاً به طول ۵۰cm)، کوشش کنید که در نمای روبه‌رو، حالت‌های مختلف خط را بررسی کنید.

۸. با انجام کارهای خواسته شده در پرسش شماره‌ی ۷ چند گونه از خط را شناسایی کردید؟ آیا می‌توانید برای هر نوع از آن‌ها نامی بگذارید؟

۹ . آیا چنین تقسیم‌بندی‌هایی برای صفحه‌های موجود در جسم هم ممکن است؟ دراین‌باره توضیح دهید.

یادآوری

بخش محدودی از یک خط را **پاره‌خط** گویند. در هندسه خط نامحدود است. ما در نقشه‌کشی برای آن‌که ساده‌تر گفت‌وگو کنیم، معمولاً به جای پاره‌خط می‌گوییم، خط (در حالی که منظورمان همان پاره‌خط است).

هندسه‌ی ترسیمی

هندســه‌ی ترسیمی بخشــی از نقشه‌کشــی یا در حقیقت هندسه است که در آن توجه بیشتری به اجزای نقشه یعنی نقطه، خط و صفحه می‌شود. به عبارت دیگر، ویژگی‌های آن‌ها بیشــتر بررسی می‌شــود. این امر ما را در درک بهتر مفاهیم نقشه‌کشی یاری خواهد کرد.

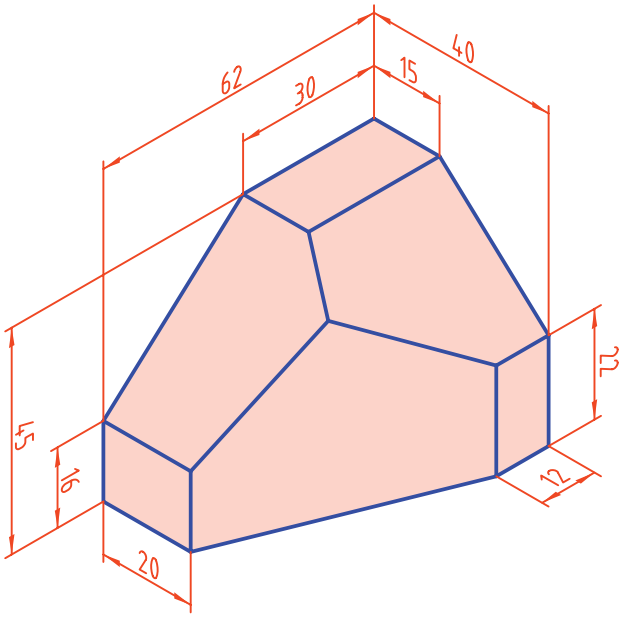

چرا شما با آن‌که آگاهی‌های زیادی در مورد رسم سه نما از یک جســم دارید، نمی‌توانید سه نما از جسم زیر را بکشید؟ دلیل آن کمبود اطلاعات شما درباره‌ی نقطه، خط و صفحه است.

تعریف

هندســه‌ی ترســیمی مجموعه‌ی روش‌هایی اســت که به کمک آن‌ها می‌توان اجســام ســه بعدی را روی دو صفحه‌ی دو بعدی و با اندازه‌ی واقعی نمایش داد.

صفحه‌های تصویر

صفحه‌های تصویر همان‌هایی هســتند که می‌شناسید. به محدوده‌ی میان این سه صفحه، «ناحیه‌ی اول» یا «فرجه‌ی اول» می‌گویند.

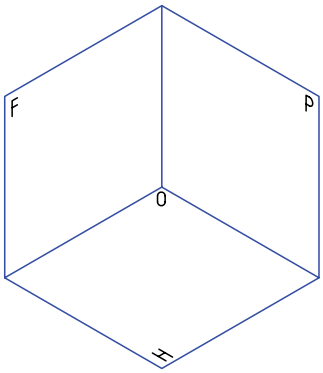

در این ناحیه یک نقطه به نام A را در نظر می‌گیریم.

از این نقطه ســه نمای روبه‌رو، افقی و نیمرخ به‌دست آمده است. قراردادهای زیر را می‌پذیریم:

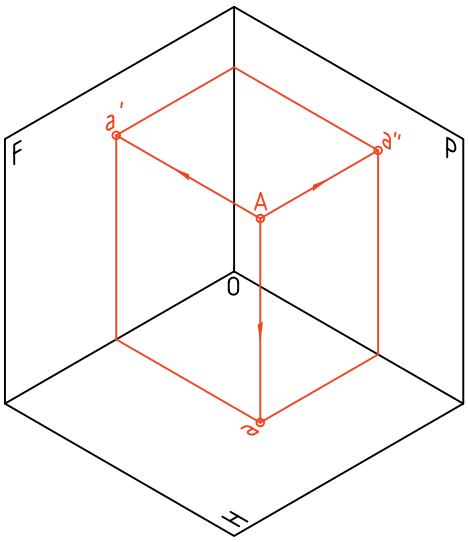

ـ نماهای نقطه را با حروف کوچک نمایش می‌دهیم.

ـ نمای افقی با حرف ساده، نمای روبه‌رو با نشانه‌ی پریم (′) و نمای جانبی با نشانه‌ی زگندر (″) نمایش داده می‌شود. پس نماها به ترتیب a (افقی)، a′ (روبه‌رو) و a″ (نیمرخ) خواهند بود.

ـ به این ترتیب نمایش نقطه در فضا با حرف A و در صفحه‌های تصویر به صورت aa′a″ خواهد بود.

ـ خط حاصل از برخورد F و H را FH می‌نامیم و به آن خط زمین می‌گوییم.

ـ فاصله‌ی A را از F،P و H به ترتیب طول، بُعد و ارتفاع می‌نامیم. پس می‌توان موقعیت یک نقطه را در فضا با این سه عامل مشخص کرد. به این ترتیب و برای نمونه، A (۲۰ , ۲۶ , ۳۵) نماینده‌ی یک نقطه است در فضا به فاصله‌ی ۲۰ از P (طول) و ۲۶ از F (بُعد) و ۳۵ از H (ارتفاع).

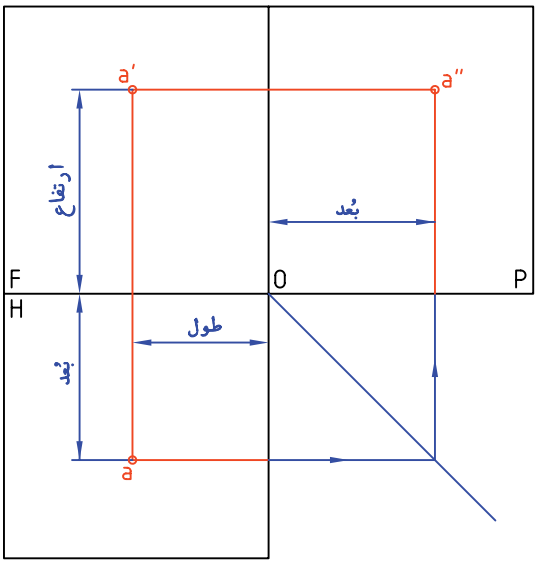

برای آن‌که بتوان فضای سه بعدی بین سه صفحه را به صورت دو بعدی نمایش داد، سه صفحه را باز می‌کنیم و روی صفحه‌ی کاغذ و به صورت دو بعدی رسم می‌کنیم. به چگونگی نماهای نقطه هم دقت کنید.

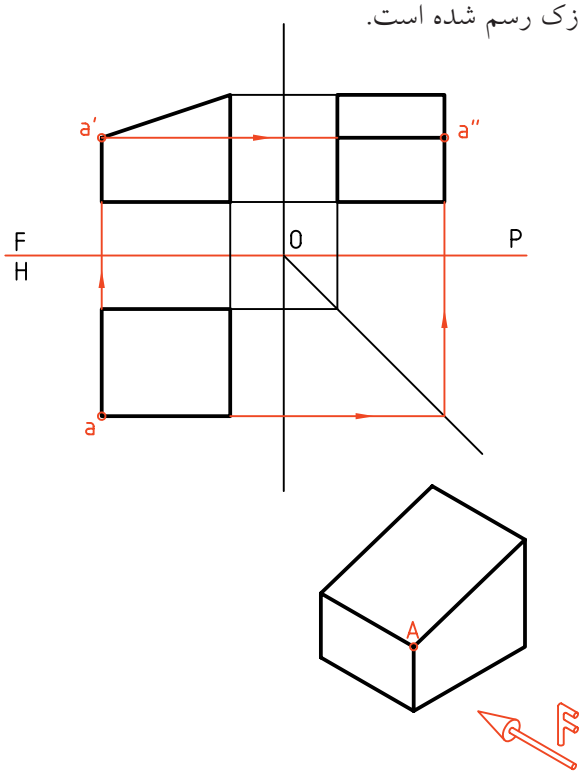

نقطه‌ی A می‌تواند یک گوشه از یک جسم باشد. در شکل تغییراتی انجام شده است برای نمونه، خطوط دوره‌ی صفحه‌های H، F و P حذف شده و خط زمین، نازک رسم شده است.

پرسش ۱

نقطه‌ی A (۲۰ , ۲۶ , ۳۵) را نمایش دهید.

حل: خط زمین را رسم می‌کنیم.

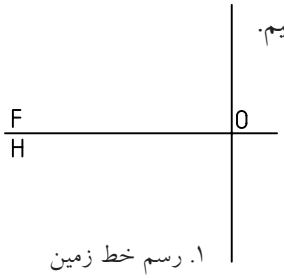

ـ نقطه‌ی O را معین می‌کنیم.

۱. رسم خط زمین

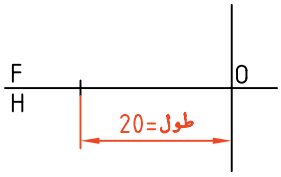

ـ ۲۰ میلی‌متر از O به سمت چپ می‌رویم.

۲. تعیین طول

ـ در ایــن نقطه، خط رابط، بر خط زمین به صورت عمود و نازک رسم می‌شود.

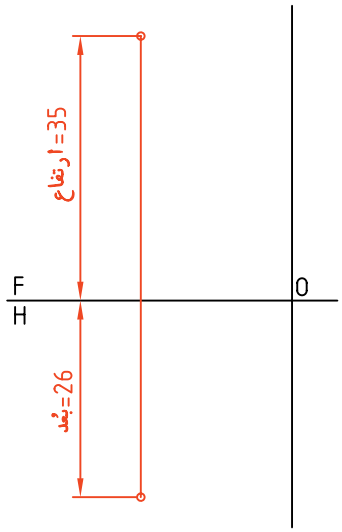

ـ روی این رابط ۲۶ به ســمت پایین و ۳۵ به ســمت بالا می‌رویم.

۳. رسم رابط و معین کردن تصویرهای نقاط

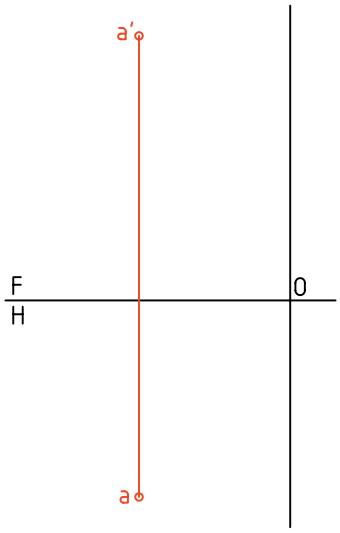

ـ نقطه را با حروف a،a′ مشخص می‌کنیم.

۴. نام‌گذاری نقطه

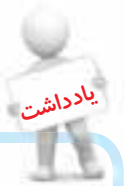

ـ اگر بخواهیم a″ را مشخص کنیم می‌توانیم از خط کمکی ۴۵° و رابط استفاده کنیم (که ترتیب آن را می‌دانید).

اگر نقطه‌ای روی H باشــد، ارتفــاع آن صفر است و اگر نقطه‌ای روی F باشد، بُعد آن صفر خواهد بود.

خط

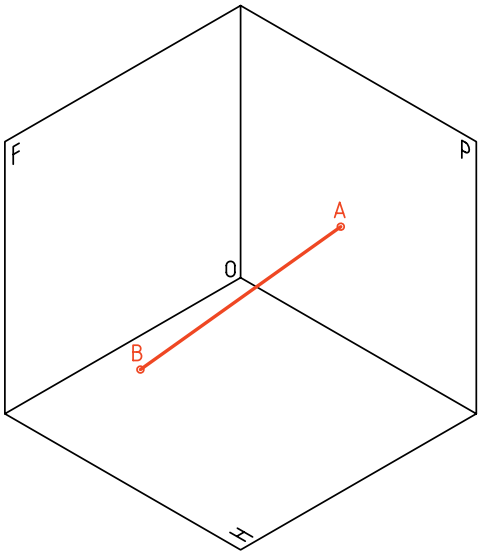

از اتصال دو نقطه در فضا، خط به‌دست می‌آید.

در شکل، دو نما از یک خط دلخواه $\overline{AB}$ را می‌بینید.

خــط در فضــا با $\overline{AB}$ و در نقشــه aa′bb′ یا aba′b′ نامیده می‌شود.

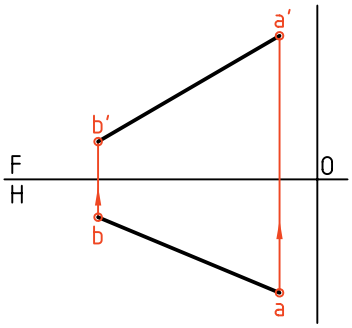

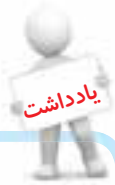

برای رسیدن به نمای نیمرخ، می‌توان از خط کمکی ۴۵° استفاده کرد.

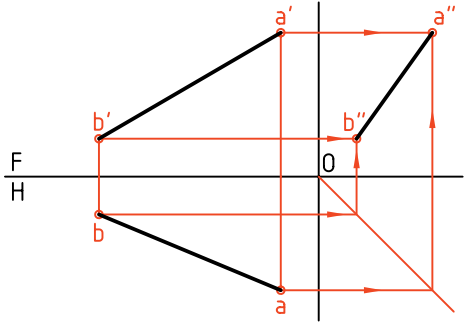

گروه‌های خط

خط‌ها را بنا به شرایطی که نسبت به صفحه‌های تصویر دارند، می‌توان به سه گروه تقسیم کرد:

گروه یکم (خط‌های خاص)

این گروه دارای سه خط است که هر کدام بر یکی از صفحه‌های P ، H یا F عمودند. آن‌ها بهترین و ساده‌ترین خط‌ها هستند.

۱.

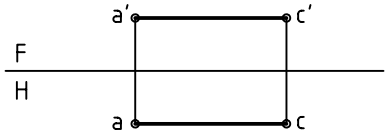

خط مُواجه

خطی است عمود بر صفحه‌ی تصویر P .

۲.

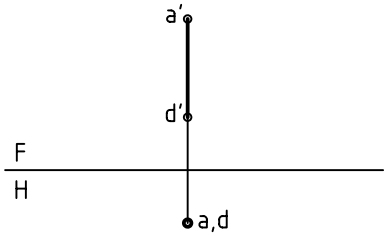

خط قائم

خطی است عمود بر صفحه‌ی تصویر H .

۳.

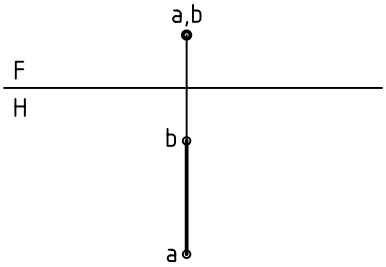

خط مُنتصب

خطی است عمود بر صفحه‌ی تصویر F .

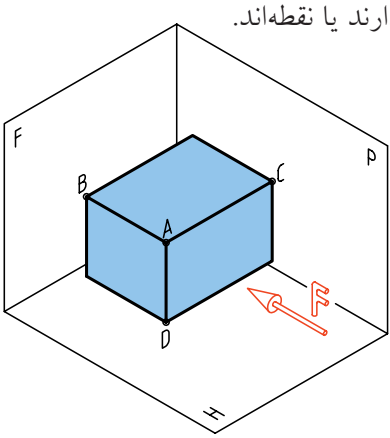

ـ در یک مکعب مستطیل، سه خط $\overline{AC}$ ، $\overline{AD}$ و $\overline{AB}$ به ترتیب نمونه‌هایی از سه خط مواجه، قائم و منتصب، یعنی سه خط گروه یکم، هستند. نماهای آن‌ها، یا اندازه‌های حقیقی دارند یا نقطه‌اند.

گروه دوم (خط‌های نیمه خاص)

این خط‌ها هر کدام با یک صفحه‌ی تصویر موازی هستند.

۱.

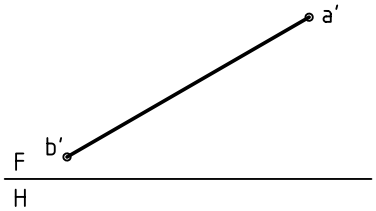

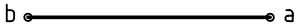

خط جبهی

با صفحه‌ی روبه‌روی تصویر (F) موازی است.

۲.

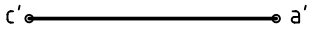

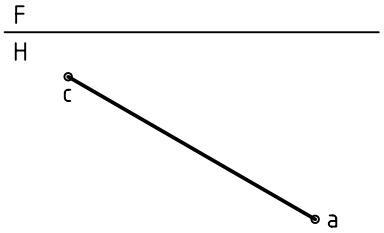

خط افقی

با صفحه‌ی افقی تصویر (H) موازی است.

۳.

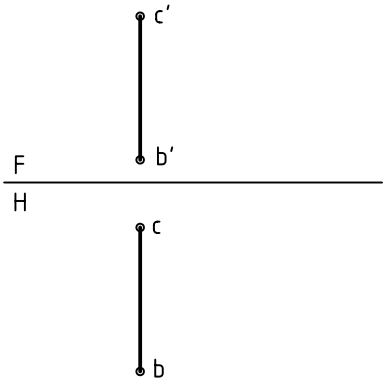

خط نیمرخ

با صفحه‌ی تصویر P موازی است.

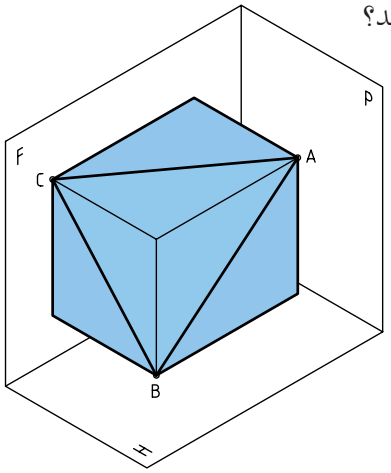

در مکعب‌مستطیل برش خورده‌ی زیر می‌توان نمونه‌ای از خط‌های نیمه خاص را دید. $\overline{AB}$ (جبهی)، $\overline{AC}$ (افقی) و $\overline{BC}$ (نیمرخ). چگونه می‌توانید نمای سوم هر خط را تعیین کنید؟

گروه سوم (خط‌های غیرخاص)

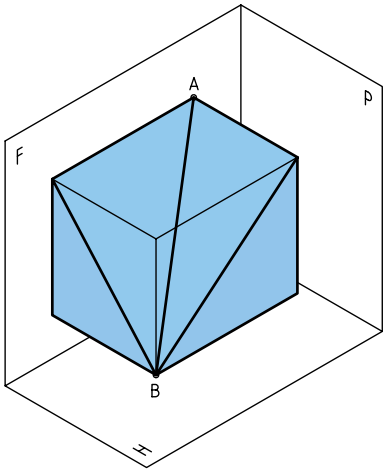

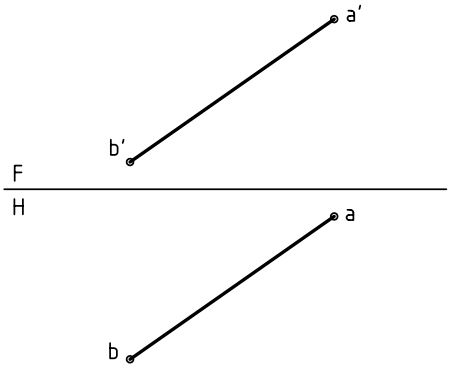

این خط‌ها نه بر صفحه‌ای از صفحه‌های تصویر عمودند و نه موازی. پس خط‌های ناشناس را در این گروه قرار می‌دهیم به نمونه‌ی زیر توجه کنید.

خط غیرخاص

آیا می‌توانیم بگوییم که در این جسم یک خط غیرخاص، یک خط جبهی، یک خط نیمرخ، سه خط منتصب، سه خط قائم و سه خط مواجه وجود دارد؟ کدام خط در این جسم وجود ندارد؟

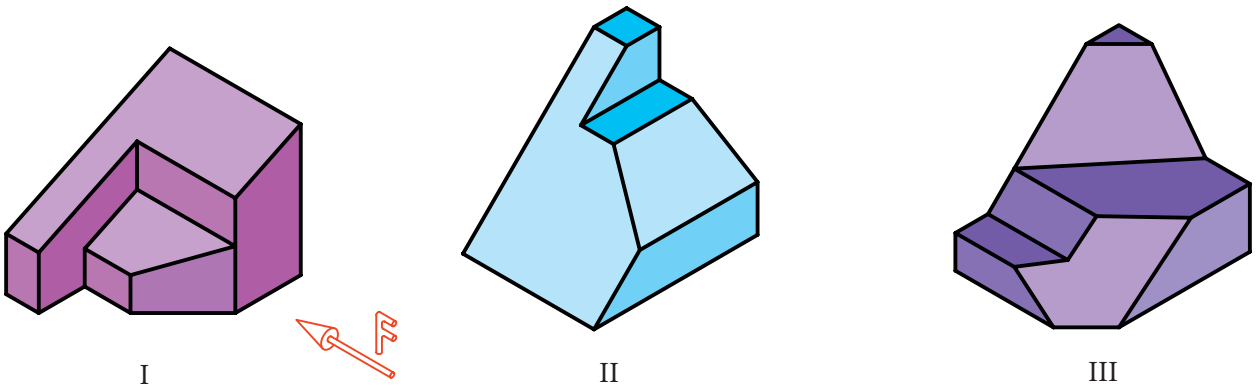

در اجسام زیر تعداد هر خط را شناسایی و جدول را تکمیل کنید (دید از جلو F است).

نوع خط / شماره‌ی جسم	مواجه	قائم	منتصب	جبهی	افقی	نیمرخ	غیرخاص
I							
II							
III							

صفحه

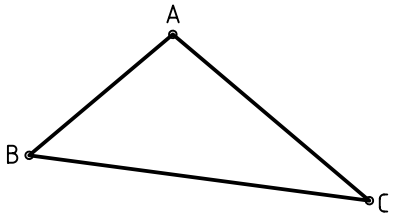

در هندسه از وصل کردن سه نقطه، صفحه به وجود می‌آید. در نقشه‌کشی صفحه‌ها محدود هستند. پس می‌توان آن را با یک مثلث ABC، یک مستطیل ABCD و ... نشان داد.

دسته‌بندی صفحه‌ها هم، با توجه به شرایطی که نسبت به صفحات تصویر (F، H و P) دارند، انجام می‌شود. معمولاً صفحه‌ها هم در سه گروه خاص، نیمه خاص و غیرخاص دسته‌بندی می‌شود.

گروه یکم (صفحه‌های خاص)

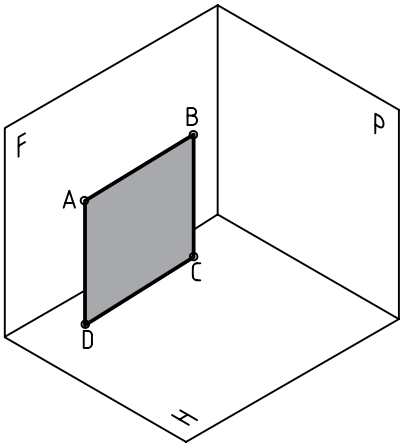

صفحه‌هایی هستند که هر کدام با یکی از صفحه‌های تصویر موازی‌اند، مانند ABCD که با F موازی است.

۱. **صفحه‌ی جبهی:** با صفحه‌ی F موازی است.

۲. **صفحه‌ی افقی:** با صفحه‌ی H موازی است.

۳. **صفحه‌ی نیمرخ:** با صفحه‌ی P موازی است.

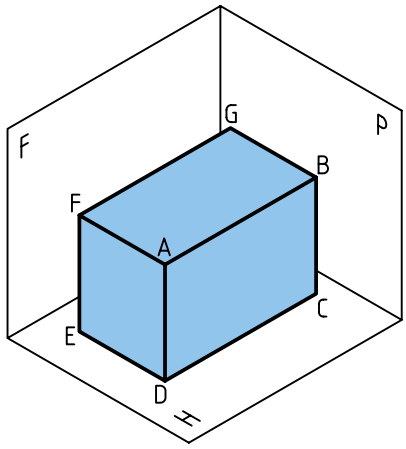

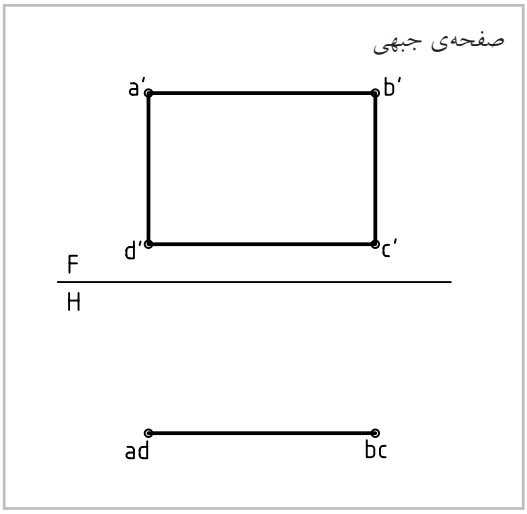

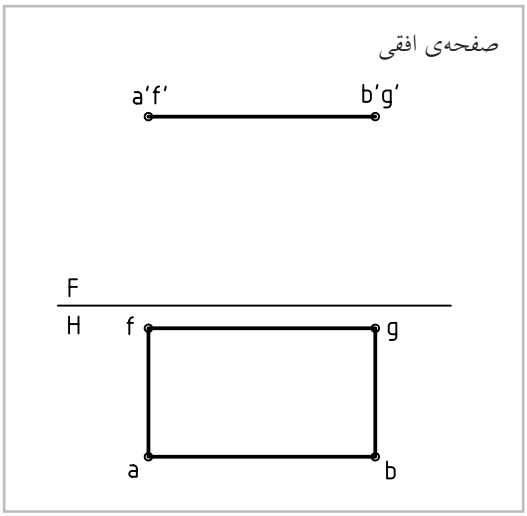

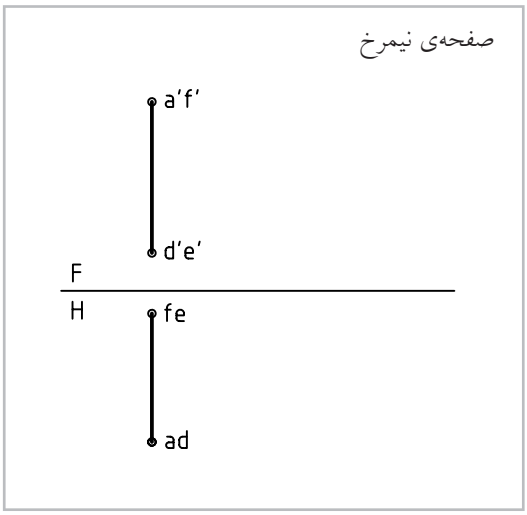

با توجه به مکعب مستطیل زیر، می‌توان نمونه‌ای از هر صفحه را دید و نماهای آن را رسم کرد.

آیا می‌توانید بگویید از هر صفحه چند مورد در مکعب مستطیل بالا وجود دارد؟

گروه دوم (صفحه‌های نیمه خاص)

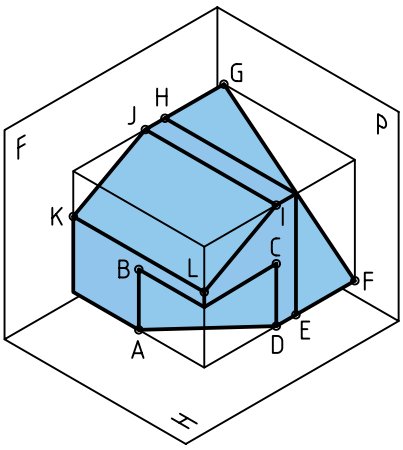

صفحه‌هایی هستند که هر کدام بر یکی از صفحه‌های تصویر عمودند.

۱. **صفحه‌ی قائم:** که بر صفحه‌ی H عمود است.

۲. **صفحه‌ی منتصب:** بر صفحه‌ی F عمود است.

۳. **صفحه‌ی مواجه:** بر صفحه‌ی P عمود است.

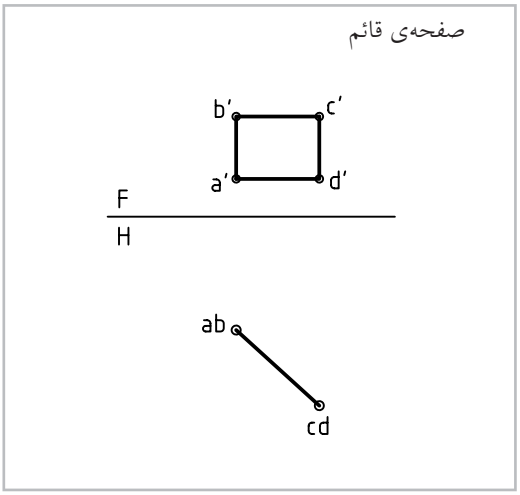

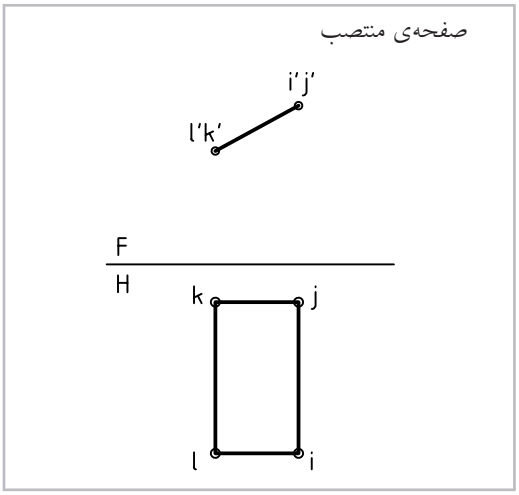

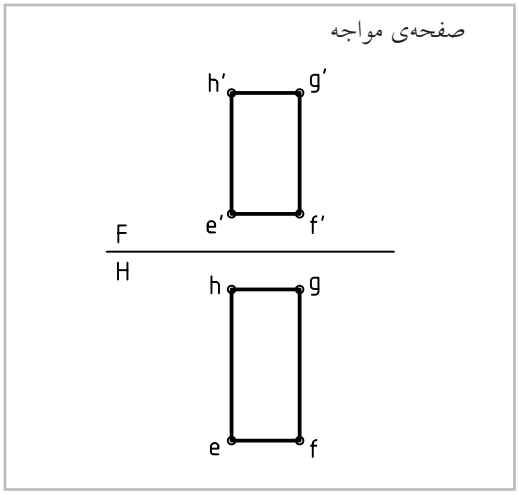

اکنون با توجه به جسم داده شده، به نماهای سه صفحه‌ی ABCD (قائم)، LIJK (منتصب) و EFGH (مواجه) توجه کنید.

گروه سوم (صفحه‌های غیرخاص)

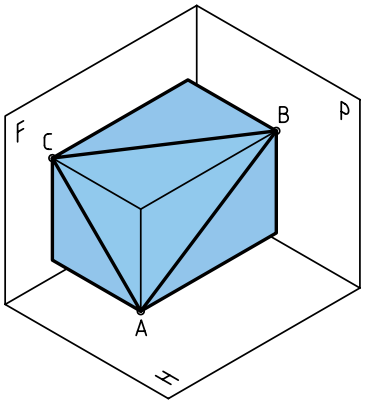

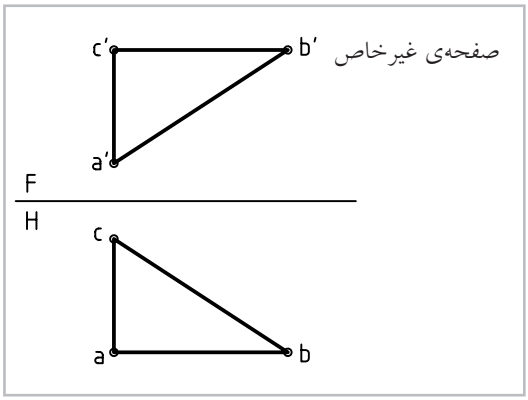

این صفحه‌ها، نه با یکی از صفحه‌های تصویر موازی‌اند و نه بر هیچ یک عمود. پس حالت آن‌ها دلخواه است (مطابق نیاز).

چند مسئله‌ی نمونه

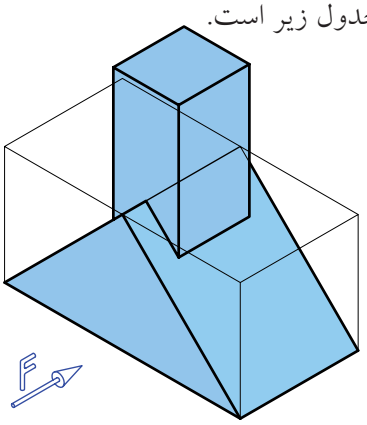

در جسم زیر، با توجه به جهت دید از جلو، تعداد خطوط و صفحه‌ها به شرح جدول زیر است.

	افقی	جبهی	نیمرخ	قائم	مواجه	منتصب	غیرخاص
خط	۰	۸	۰	۴	۴	۸	۰
صفحه	۲	۴	۲	۰	۰	۲	۰

در جسم زیر، با توجه به جهت دید از جلو، تعداد خط‌ها و صفحه‌ها به شرح جدول است.

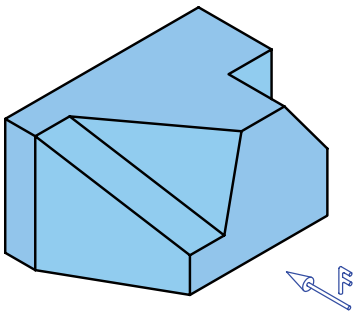

	قائم	افقی	جبهی	مواجه	نیمرخ	منتصب	غیرخاص
خط	۶	۲	۳	۷	۰	۶	۲
صفحه	۱	۲	۳	۱	۲	۱	۱

در جسم زیر، ابتدا بدون دقت در جدول، تعداد خط‌ها و صفحه‌ها را تعیین کنید. آن‌گاه به جدول نگاه کنید. آیا اشتباهی داشته‌اید؟

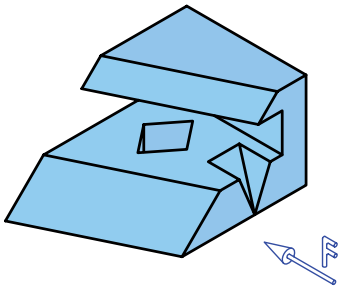

	جبهی	نیمرخ	افقی	قائم	مواجه	منتصب	غیرخاص
خط	۶	۰	۱۲	۸	۱۰	۶	۲
صفحه	۳	۲	۴	۴	۱	۲	۲

ارزشیابی عملی

۱.

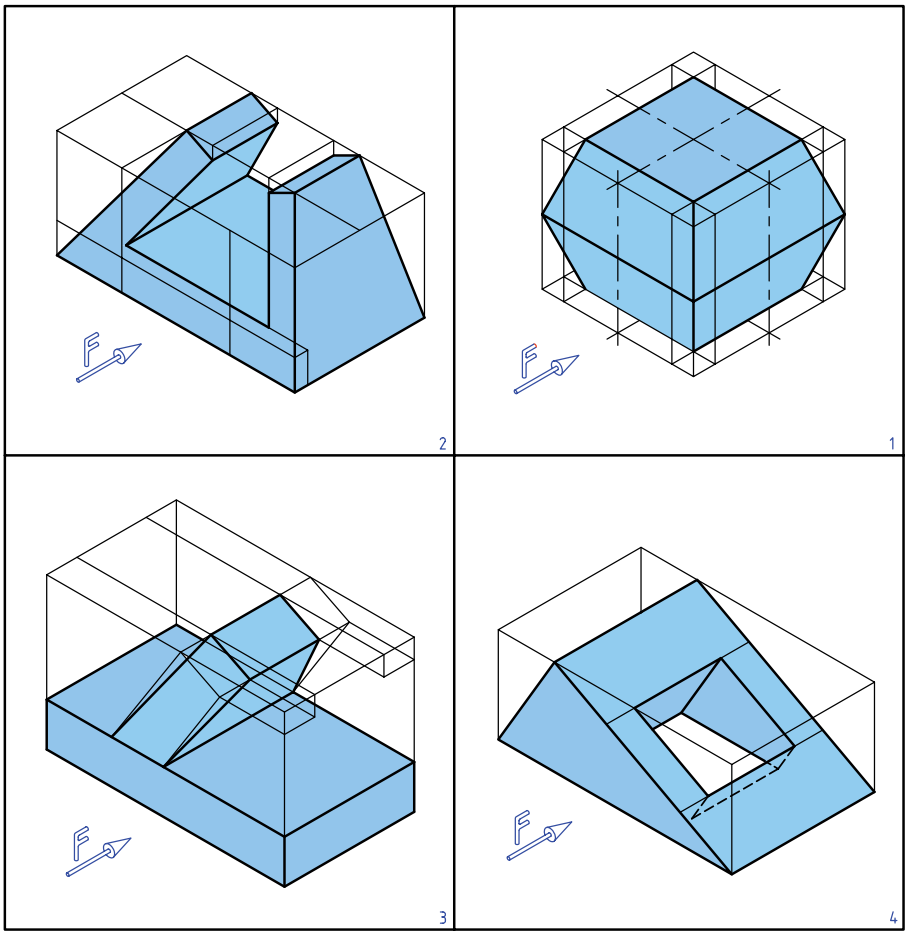

با توجه به دید از جلوی داده شده، تعداد هر خط موجود در جسم را در جدول زیر بنویسید.

خط	۱	۲	۳	۴
قائم				
مواجه				
افقی				
جبهی				
نیمرخ				
منتصب				
غیرخاص				

۲.

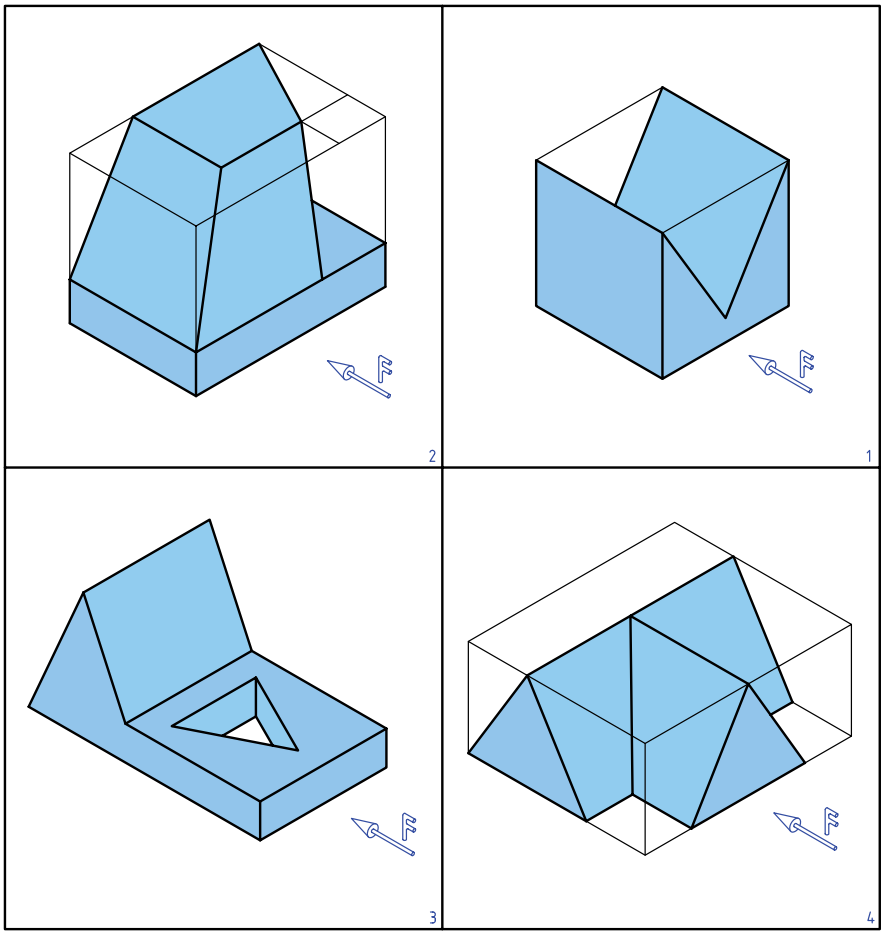

با توجه به دید از جلوی داده شده، تعداد هر صفحه‌ی موجود در هر جسم را در جدول زیر بنویسید.

خط	۱	۲	۳	۴
قائم				
مواجه				
افقی				
جبهی				
نیمرخ				
منتصب				
غیرخاص				

۳. با توجه به شکل‌ها، که برگه‌ای مستطیلی با سوراخی دایره‌ای در وسط آن را نشان می‌دهد، خواسته‌ها را بنویسید.

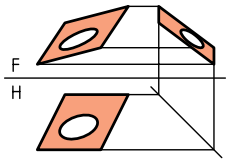	۱. نام صفحه چیست؟ ۲. آیا در این نماها، اندازه‌ی واقعی صفحه دیده می‌شود؟
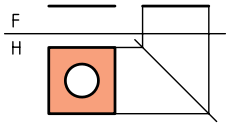	۱. نام صفحه چیست؟ ۲. آیا در این نماها، اندازه‌ی واقعی صفحه دیده می‌شود؟
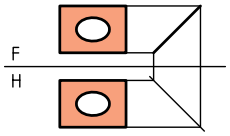	۱. نام صفحه چیست؟ ۲. آیا در این نماها، اندازه‌ی واقعی صفحه دیده می‌شود؟

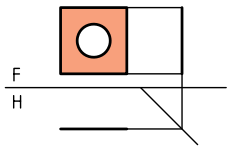 4	۱. نام صفحه چیست؟ ۲. آیا در این نماها، اندازه‌ی واقعی صفحه دیده می‌شود؟
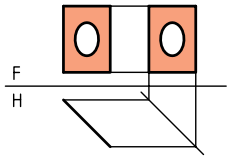 5	۱. نام صفحه چیست؟ ۲. آیا در این نماها، اندازه‌ی واقعی صفحه دیده می‌شود؟
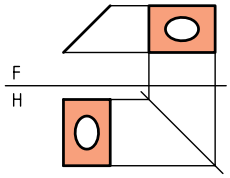 6	۱. نام صفحه چیست؟ ۲. آیا در این نماها، اندازه‌ی واقعی صفحه دیده می‌شود؟
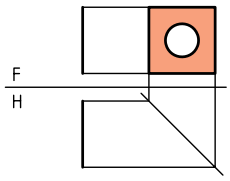 7	۱. نام صفحه چیست؟ ۲. آیا در این نماها، اندازه‌ی واقعی صفحه دیده می‌شود؟

۴.

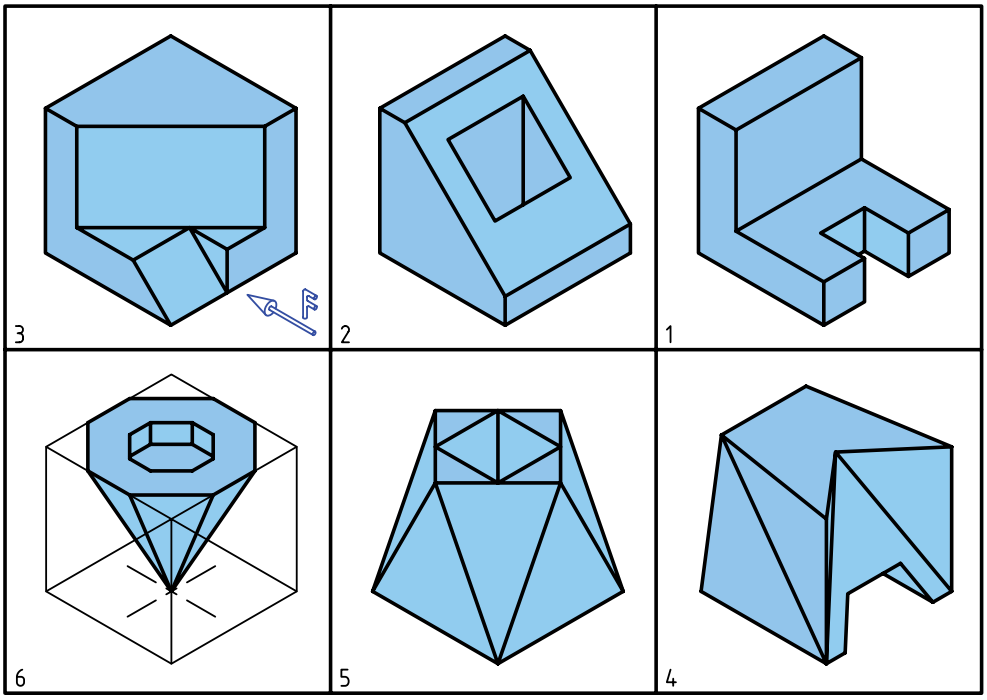

با توجه به شماره‌های داده شده برای هر جسم و دید از جلو، دو جدول زیر را از نظر تعداد خط و صفحـــه‌ی موجود در هر جسم، کامل کنید.

نوع صفحه / شماره	افقی	جبهی	نیمرخ	قائم	منتصب	مواجه	غیرخاص
۱							
۲							
۳							
۴							
۵							
۶							

نوع خط / شماره	قائم	منتصب	مواجه	افقی	جبهی	نیمرخ	غیرخاص
۱							
۲							
۳							
۴							
۵							
۶							

توانایی انجام تغییر صفحه

◄ **پس از آموزش این توانایی، از فراگیر انتظار می‌رود:**

- مفهوم تغییر صفحه را بیان کند.
- به کمک تغییر صفحه اندازه‌ی حقیقی خط را تعیین کند.
- به کمک تغییر صفحه اندازه‌ی حقیقی صفحه را به‌دست آورد.

ساعات آموزش		
نظری	عملی	جمع
۴	۸	۱۲

پیش‌آزمون

۱. انواع خط را نام ببرید و ویژگی هر کدام را بگویید.

۲. صفحه‌های خاص کدام‌اند؟ ویژگی هر کدام چیست؟

۳. صفحه‌های نیمه خاص را نام ببرید و ویژگی هر کدام را بگویید.

۴. صفحه‌ی غیرخاص چگونه صفحه‌ای است؟ آیا ویژگی معینی دارد؟

۵. چرا به دانستن اندازه‌ی حقیقی خط و رویه (صفحه) نیاز هست؟

۶. خط غیرخاص چگونه خطی است؟ آیا ویژگی معینی دارد؟

۷. هندسه‌ی ترسیمی را چگونه تعریف می‌کنید؟ هدف از آن چیست؟

۸ . چگونگی صفحه‌ی نیمه خاص از نظر تصویری را شرح دهید.

۹. اگر یک مستطیل در حالی که بر صفحه‌ی روبه‌رو (F) عمود است با صفحه‌ی افقی (H) زاویه‌ی ۶۰ درجه داشته باشد، چگونه رویه‌ای خواهد بود؟

۱۰. منظور از فاصله‌ی یک نقطه تا یک صفحه چیست؟

۱۱. نماهای یک نقطه‌ی M و یک پاره‌خط AB با مشخصات A(۲۰ , ۱۰ , ۵۰) و B(۶۰ , ۳۲ , ۵) و M(۴۲ , ۳۷ , ۵۶) چگونه رسم می‌شود؟

۱۲. کدام خط‌ها، دست‌کم در یکی از نماهای خود، اندازه‌ی حقیقی دارند؟

۱۳.

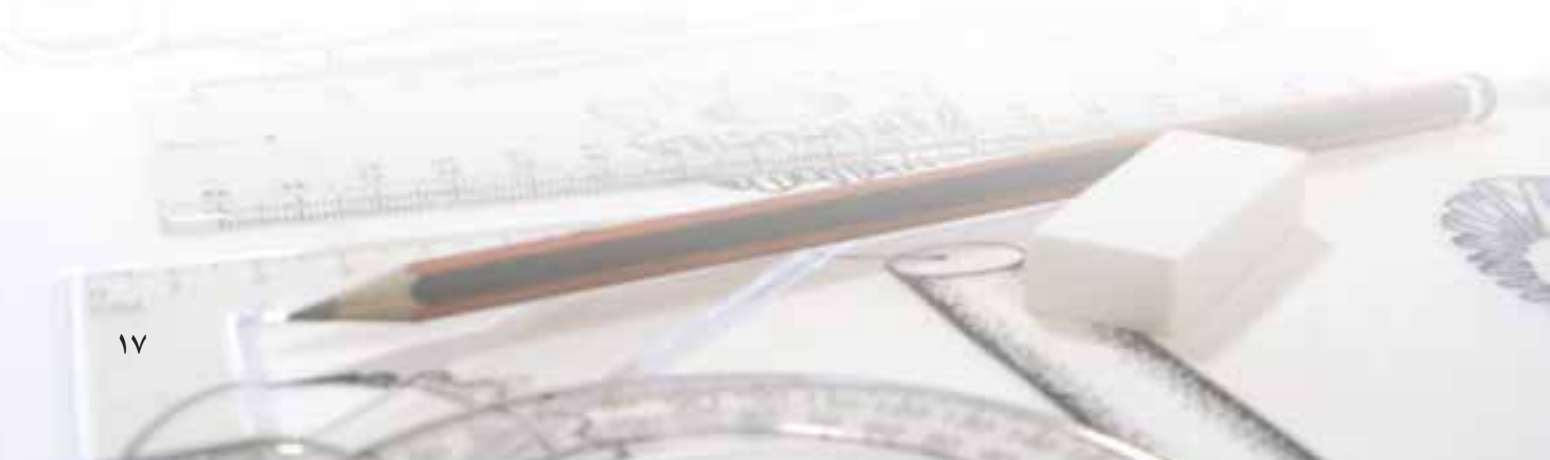

ویژگی‌های یک خط جبهی را دقیقاً تشریح کنید.

مفهوم تغییر صفحه

۱.

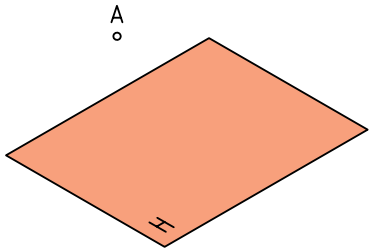

صفحه‌ی افقی H را در نظر بگیرید. نقطه‌ی A را به فاصله‌ی ۱۵ از آن فرض کنید. روشن است که تصویر آن بر H یک نقطه است.

۲.

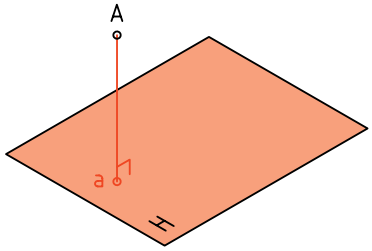

نمای سر آن را به‌دست می‌آوریم. می‌دانیم که برای این کار، کافی است عمودی از آن بر H وارد کنیم، پای عمود، نمای (تصویر) A است. آن را a می‌نامیم.

۳.

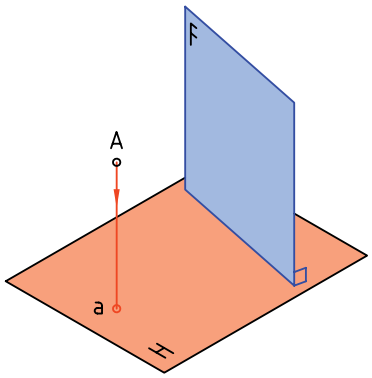

اکنون یک رویه، عمود بر H به نام F در نظر می‌گیریم. هدف تعیین تصویر A بر آن است.

نکته

همواره عمود بودن F را بر H، به یاد داشته باشیم.

۴.

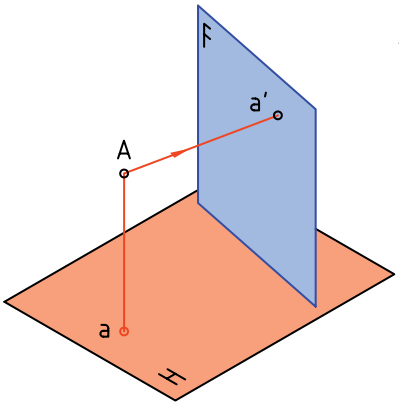

برای این کار باید از A عمودی بر F وارد کنیم. نتیجه‌ی کار به‌دست آمدن a' است. می‌توان گفت که a' نمای A بر F است.

۵.

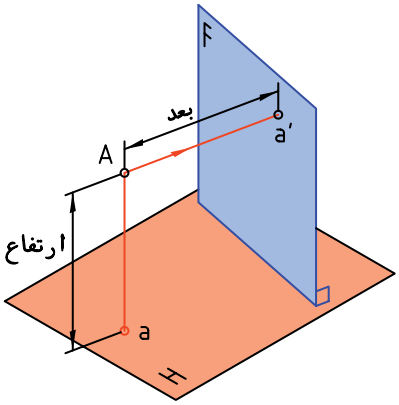

فاصله‌ی A را تا H، ارتفاع و فاصله‌ی آن تا F را بُعد می‌نامند. آیا می‌توان F و H را به منزله‌ی همان صفحات تصویر معمولی فرض کرد؟

۶.

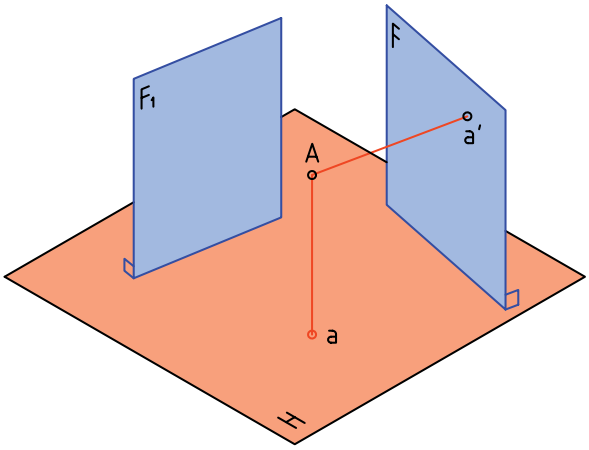

اکنون صفحه‌ی عمود دیگری بر H در نظر بگیرید که با F_1 نام‌گذاری شده است. آیا برای این کار باید F_1 موازی با F باشد؟

۷. می‌دانیم که جواب منفی است، پس F_1 می‌تواند با F موازی یا ناموازی باشد.

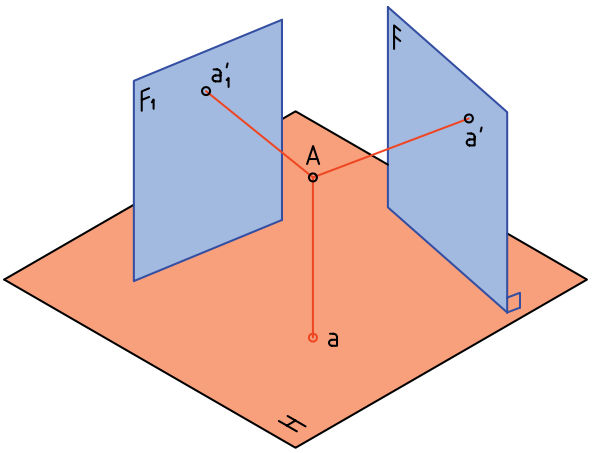

به هر حال، نمای A را براین صفحه هم در نظر می‌گیریم و آن را a'_1 می‌نامیم. آیا می‌توان ارتفاع a'_1 را با ارتفاع a' برابر دانست؟

نتیجه‌ی ۱. پاسخ مثبت است، این ارتفاع روی همه‌ی صفحه‌های عمود بر H، یکسان است.

نتیجه‌ی ۲. اگر F را همان صفحه‌ی روبه‌روی تصویر فرض کنیم، F_1 می‌تواند صفحه‌ی روبه‌روی تصویر دیگری باشد.

نتیجه‌ی ۳. اگر به جای صفحه‌ی F، F_1 را در نظر بگیریم، می‌توانیم بگوییم که تغییر صفحه داده‌ایم.

تعریف: تغییر صفحه، به معنی تغییر دادن یک یا دو صفحه‌ی تصویر است.

پس، اگر در یک نقشه، صفحه‌ی روبه‌روی تصویر را تغییر دهیم، نمای روبه‌روی جدیدی به‌دست خواهد آمد!

آیا در تغییر صفحه‌ی روبه‌رو، تصویر افقی تغییر می‌کند؟

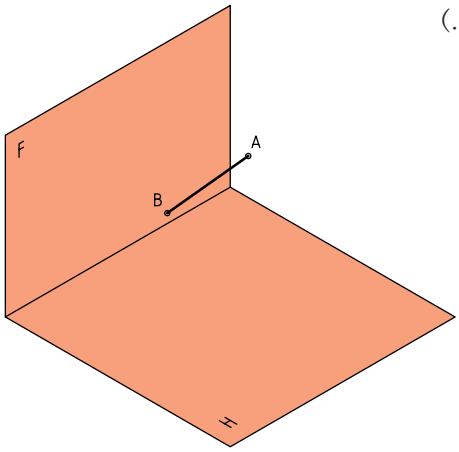

پرسش نمونه‌ی ۱:

می‌خواهیم ابتدا نماهای خط معلوم AB را روی H و F به‌دست آوریم و سپس برای آن تغییر صفحه بدهیم (یعنی نمای آن را روی صفحه‌ی دلخواه و جدید F_1 به‌دست آوریم.)

ابتدا از A و سپس از B بر صفحه‌های F و H عمودهایی رسم می‌کنیم. ab و $a'b'$ نماهای خط بر این دو رویه است.

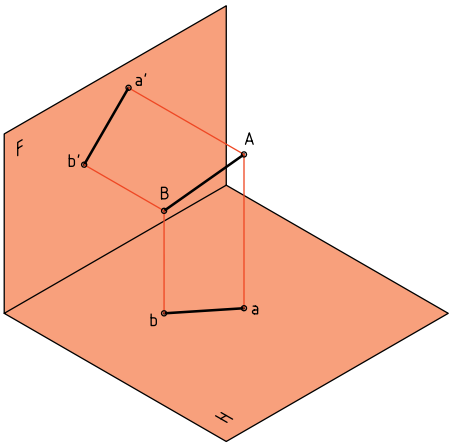

با کمی دقت متوجه می‌شویم که خط‌های رابط نیز مانند شکل، ارتباط درست نماها را تأیید می‌کنند.

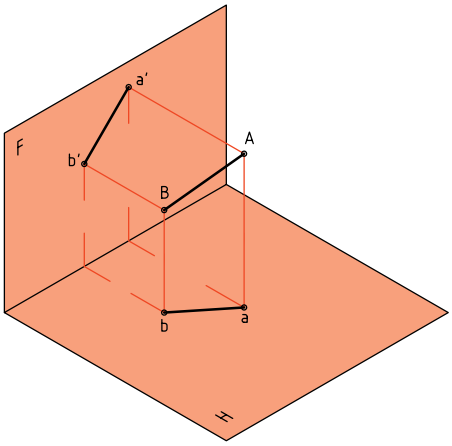

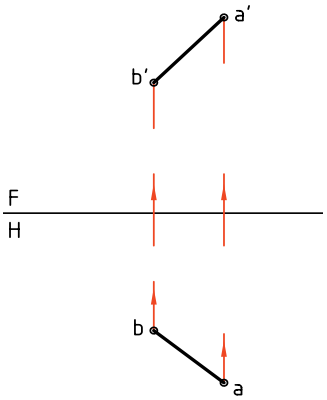

می‌دانید که نقشــه‌ی درست این نماها را که به صورت سه‌بعدی اســت می‌توان رســم کرد که در حقیقت همان نقشه‌ای است که می‌شناسید.

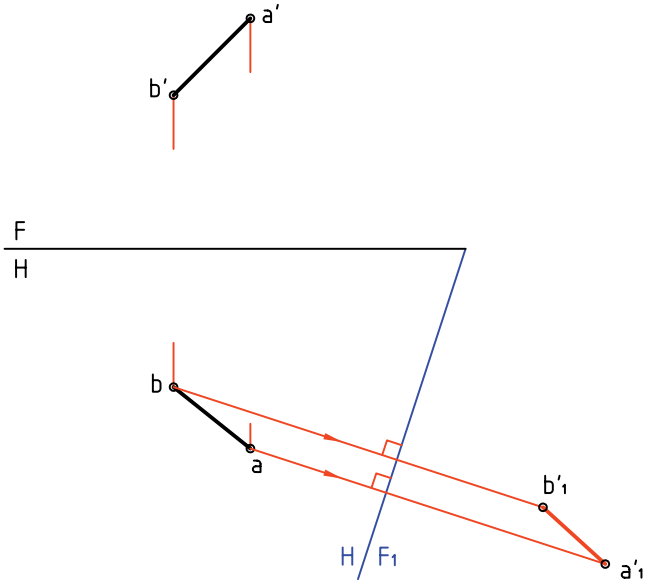

اکنون نقشه‌ی دقیق یعنی دو بعدی را رسم می‌کنیم. می‌بینیم که در این نقشــه دو خط زمیــن FH و F_1H وجود دارد. همچنین یک نمای افقی و دو نمای عمودی یا روبه‌رو.

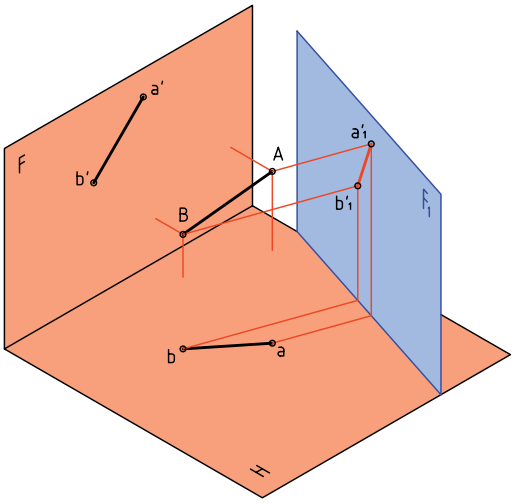

اکنون صفحه‌ی عمودی جدید یعنی F_1 را اضافه می‌کنیم و نمای خط را بر آن هم به‌دست می‌آوریم.

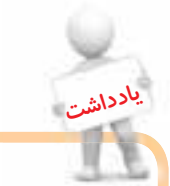

آنچه‌دراین‌نقشه‌برای F و F_1مشترک‌است،عبارت‌است‌از: ارتفاع‌های مساوی برای a' و a'_1 و همچنین b' و b'_1.

یادآوری می‌شــود که FH خط زمین است و از محدوده‌ی صفحه‌ها نیز صرف‌نظر کرده‌ایم.

دستورکار شماره‌ی ۱

با کمک تغییر صفحه، نمای جدید خط را به‌دست آورید.

فیلم آموزشی

مراحل این دستور را در CD مشاهده کنید.

(۱۵ دقیقه)

مراحل ترسیم

۱. کاغذ A۴ را بچسبانید (به حالت افقی).

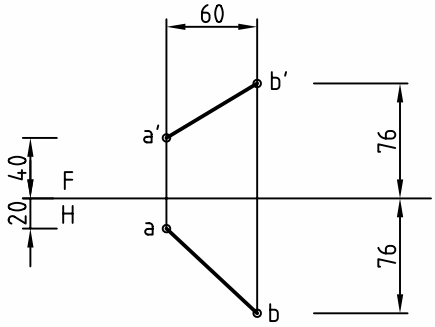

ـ به فاصله‌ی ۲۵ از بالا و ۳۰ از سمت چپ نقشه‌ی موجود را رسم کنید (بدون اندازه‌گذاری).

۲.

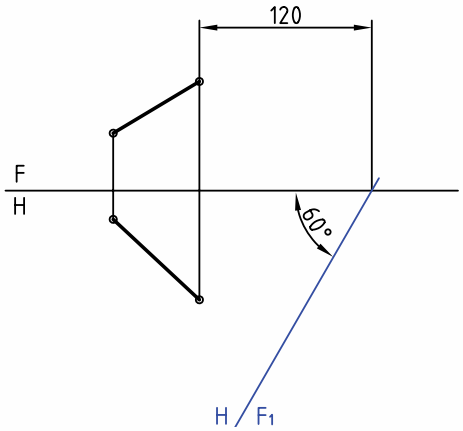

خط زمین F_1H را در سمت راست با زاویه‌ی 60° نسبت به خط FH رسم کنید. اندازه‌ی ۱۲۰ را برای برخورد دو خط زمین رعایت کنید. (که البته اندازه‌ی دلخواه است)

۳. اکنون از نقطه‌های a و b، دو عمود بر F_1H رسم کنیم و امتداد دهید.

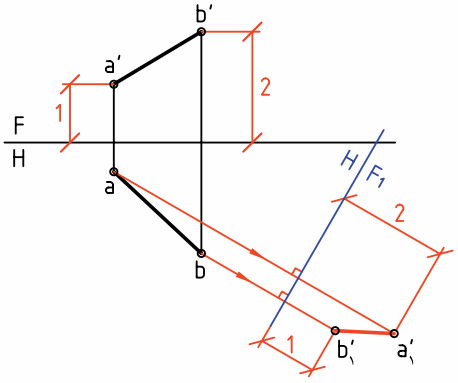

ـ روی این دو عمود و شروع از F_1H برابر ارتفاع‌های دو نقطه‌ی a' و b' جدا کنید، نقطه‌های a'_1 و b'_1 و در نتیجه نمای جدید AB، بعد از تغییر صفحه حاصل می‌شود (پس $b''a''$ نمای جدید است).

نکته

در همه‌ی کارها کاغذ A۴ را افقی بچسبانید و مغزی مداد نوکی را HB به کار برید. در صورت نیاز به عمودی بودن کاغذ، تذکر داده خواهد شد.

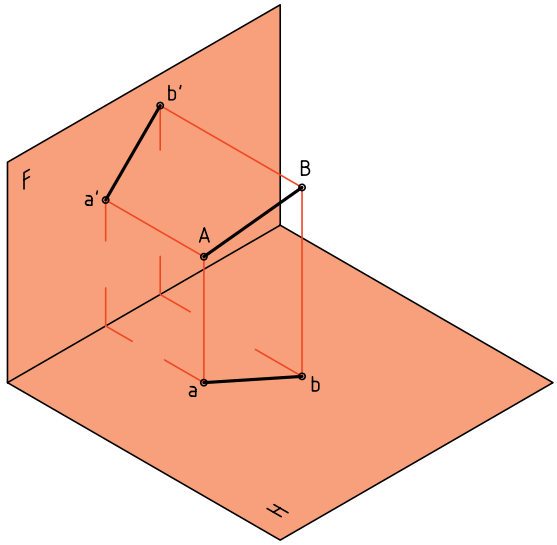

پرسش نمونه: می‌خواهیم اندازه‌ی حقیقی پاره‌خط غیرخاص AB را به‌دست آوریم.

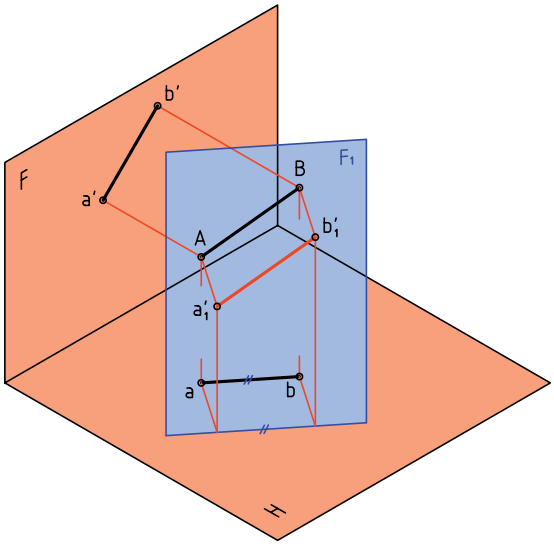

برای این کار کافی است که صفحه‌ی عمودی تازه‌ای مانند F_1 را به گونه‌ای برگزینیم که برخورد آن با زمین (یا همان H) یعنی F_1H با ab موازی باشد. در این حال، خط AB نسبت به صفحه‌های H و F_1، یک خط جبهی خواهد بود.

به این ترتیب، چون AB نسبت به H و F_1 جبهی است، $a'_1b'_1$ اندازه‌ی واقعی دارد.

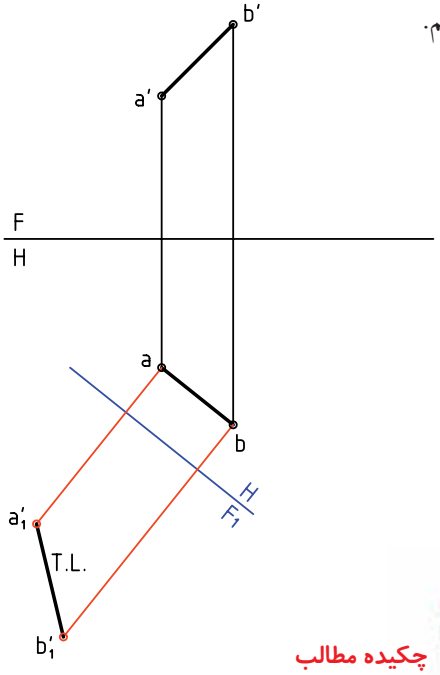

اگر نقشه را رسم کنیم، مجموعه‌ی سه‌بعدی را، در شرایط دوبعدی، به صورت روبه‌رو خواهیم داشت. نشانه‌ی .T.L را به مفهوم اندازه‌ی حقیقی خط به کار می‌بریم.

چکیده مطالب

اصول ترسیم تغییر صفحه

این اصول را به صورت زیر خلاصه می‌کنیم:

۱. صفحه‌های تصویر بر هم عمودند، پس در هر تغییر صفحه‌ای باید این مطلب را در نظر داشت.

۲. اگر صفحه‌ی عمودی تصویر را تغییر دهیم می‌گوییم، تغییر صفحه‌ی روبه‌رو داده‌ایم.

۳. اگر صفحه‌ی افقی تصویر را تغییر دهیم، می‌گوییم تغییر صفحه‌ی افقی داده‌ایم.

۴. صفحه‌ی جدید افقی را با H_1 و صفحه‌ی عمودی جدید را با F_1 نام‌گذاری می‌کنیم.

۵. در تغییر صفحه‌ی عمودی ارتفاع نقطه‌ها ثابت خواهد ماند و تصویر افقی تغییر نخواهد کرد. اما بُعدها و تصویر روبه‌روی جدید تغییر خواهد کرد.

دستورکار شماره‌ی ۲

برای نقطه‌ای معلوم یک تغییر صفحه‌ی عمودی دهید و نمای جدید نقطه را تعیین کنید.

(۱۰ دقیقه)

فیلم آموزشی

مراحل این دستور را در CD مشاهده کنید.

مراحل ترسیم

۱. کاغذ A۴ را بچسبانید.

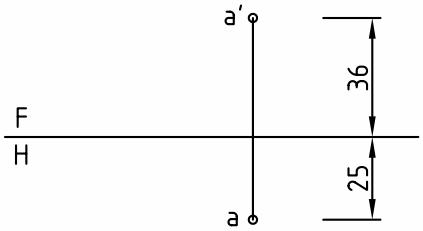

شکل زیر را به فاصله‌های ۲۵ از سمت چپ و بالای کاغذ رسم کنید. نقشه نیاز به اندازه‌گذاری ندارد.

۲. خط زمین جدید را در جای مناسبی رسم کنید و آن را F_1H می‌نامیم.

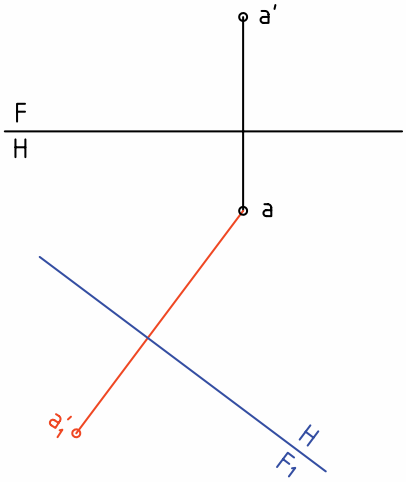

ـ از a عمودی بر F_1H رسم و ادامه دهید.

ـ دقیقاً ارتفاع a' را از نمای روبه‌رو بردارید و در نمای جدید، جدا کنید تا a'_1 به‌دست آید. (دقت کنید که فاصله‌ی a تا F_1H دلخواه است و اثری در انجام کار ندارد.)

دستورکار شماره‌ی ۳

اندازه‌ی حقیقی خط را با تغییر صفحه‌ی افقی به‌دست آورید.

فیلم آموزشی

مراحل این دستور را در CD مشاهده کنید.

(۱۲ دقیقه)

مراحل ترسیم

۱. کاغذ A۴ را به صورت افقی بچسبانید.

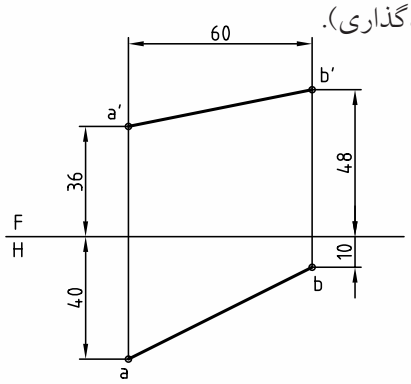

شکل زیر را با فاصله‌های ۲۵ از سمت چپ و از بالا رسم کنید (بدون اندازه‌گذاری).

۲.

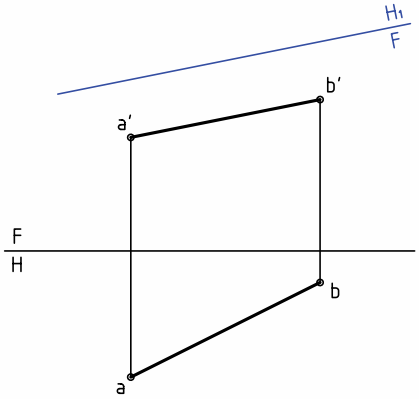

خط زمین FH_1 را در جای مناسبی رسم کنید.

ـ این خط زمین تازه را با FH_1 نام‌گذاری کنید.

ـ فاصله FH_1 تا $a'b'$ دلخواه است.

در این حالت تغییر صفحه‌ی افقی داده‌اید (چرا؟).

۳.

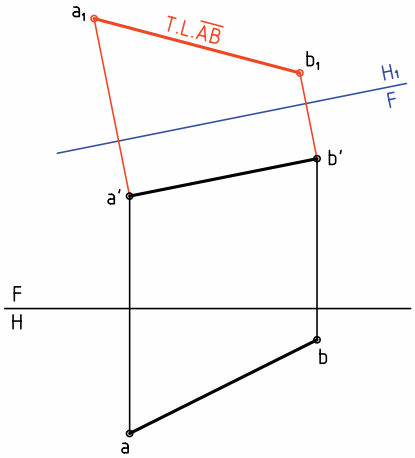

از نقطه‌های a' و b' بر FH_1 عمودهایی رسم کنید.

ـ در ادامه‌ی این خط‌هـای رابط، بُعد نقطه‌های B و A را جدا کنید.

اکنون نقطه‌های a_1 و b_1 را نام‌گذاری کنید. $\overline{a_1b_1}$ نمای افقی جدید است که دارای اندازه‌ی واقعی است (چند mm ؟)

دستورکار شماره‌ی ۴

اندازه‌ی واقعی خط را با تغییر صفحه‌ی عمودی به‌دست آورید.

فیلم آموزشی

مراحل این دستور را در CD مشاهده کنید.

(۱۲ دقیقه)

مراحل ترسیم

۱. کاغذ A۴ را افقی بچسبانید.

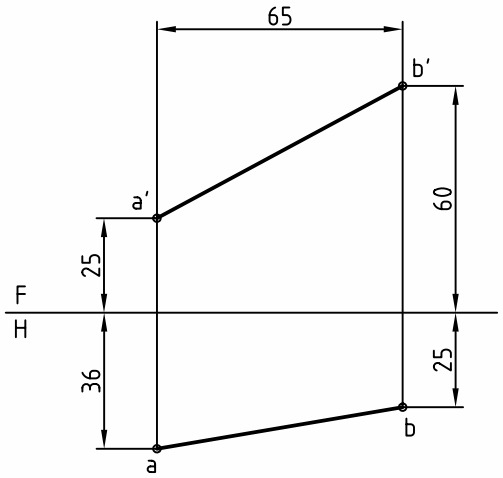

ـ شکل زیر، مربوط به یک خط دلخواه AB است.

ـ این شکل را با فاصله‌های ۲۵ از بالا و از چپ رسم کنید.

(بدون اندازه‌گذاری)

۲. خط زمین جدید یعنی F_1H را موازی با $\overline{ab}$ رسم کنید. فاصله‌ی F_1H با ab دلخواه است.

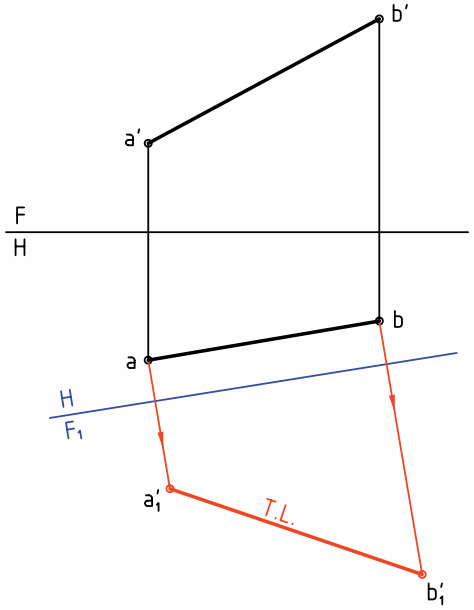

ـ از نقاط a و b عمودهایی بر F_1H رسم کنید.

ـ روی امتداد رابط‌ها، ارتفاع نقاط a' و b' را جدا کنید. $\overline{a'_1b'_1}$، اندازه‌ی حقیقی AB است. طول آن را بر حسب میلی‌متر بنویسید.

یادداشت

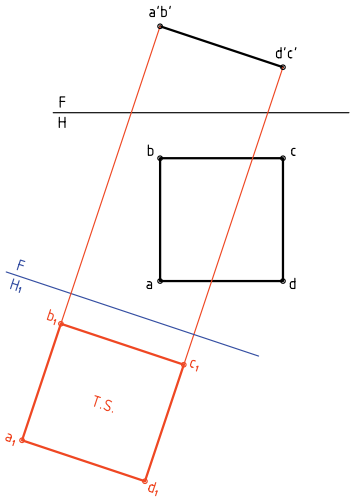

چـون فاصله‌ی FH_1 تا $a'b'c'd'$ دلخواه اسـت، می‌تـوان آن را بیشـتر در نظر گرفت که نماهای افقی قدیم و جدید روی هم نیفتند.

یادداشت

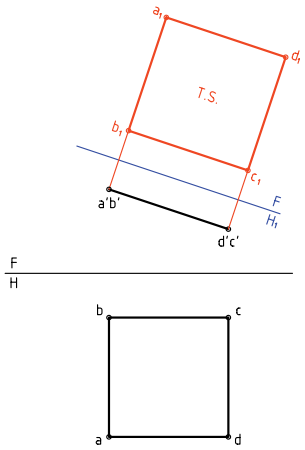

ممکن اسـت که خـط زمین FH_1 را در سـمت بالای $a'b'c'd'$ هم رسم کرد. خواهیم دید که این کار تفاوتی با روش پیشـین نـدارد. پس به دلیل مناسب‌تر بودن جا ممکن است، بیشتر مواقع این کار انجام شود.

به نظر شما کدام حالت بهتر است؟

ارزشیابی عملی

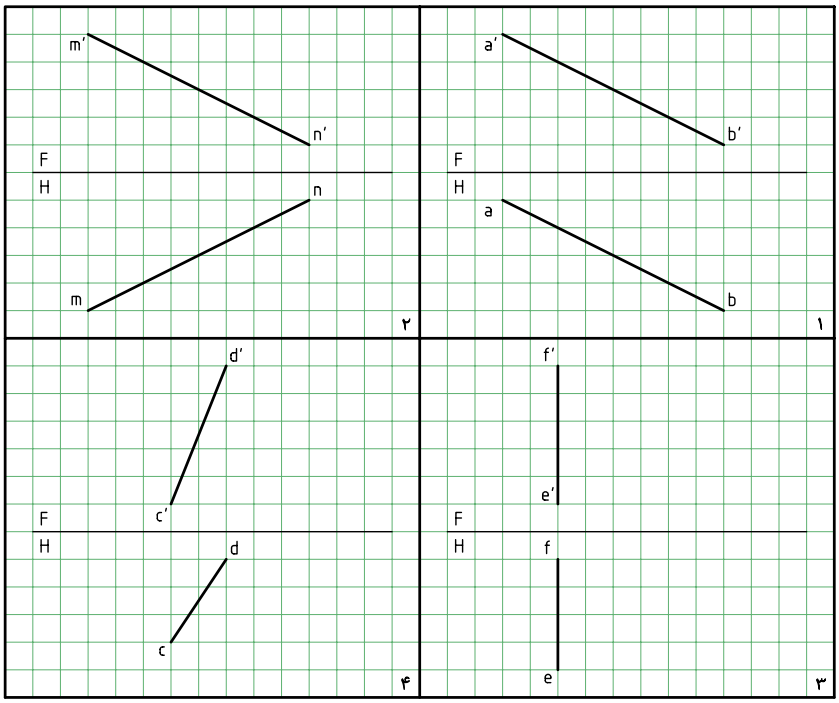

با در نظر گرفتن هر مربع برابر ۱۰ mm، اندازه‌ی حقیقی هر خط را تعیین کنید.

اندازه‌ی حقیقی صفحه

غیر از سه صفحه‌ی افقی، جبهی و نیمرخ، بقیه‌ی صفحات در نماهای معمولی خود، اندازه‌ی واقعی ندارند.

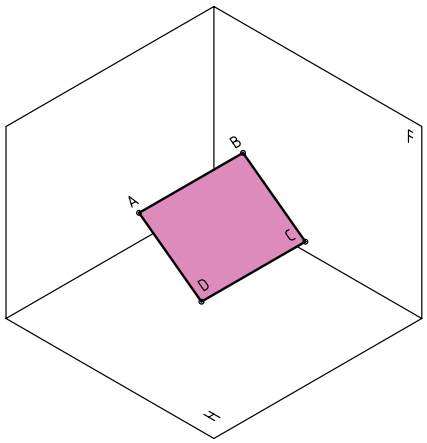

انـــدازه‌ی واقعی صفحه‌ی منتصـــب ـ رویه‌ی منتصب ABCD را در نظر بگیرید. هدف به‌دســـت آوردن اندازه‌ی حقیقی آن است.

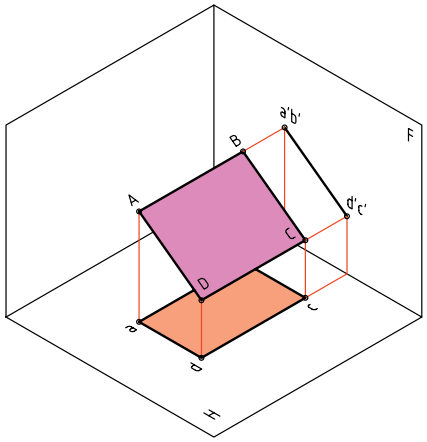

نماهای آن را به‌دست می‌آوریم که عبارت‌اند از abcd و a′b′c′d′. نمای روبه‌رو یک خط و نمای افقی یک مستطیل ولی کوچک‌تر از اندازه‌ی حقیقی است.

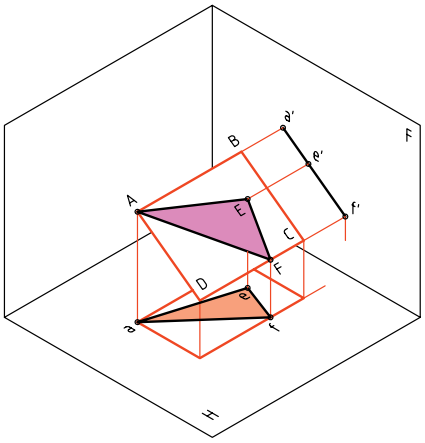

اگر بخشی از این رویه را به شکل مثلث، مانند AEF در نظر بگیریم، باز هم به همین نتیجه خواهیم رسید (یعنی شکل صفحه هرچه باشـــد، نمای روبه‌رو یک خط خواهد شد).

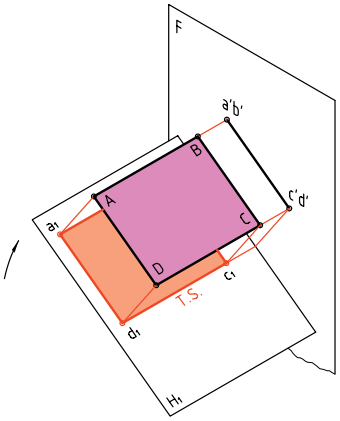

اکنون اگر صفحه‌ی افقی تصویر یعنی H را چنان بچرخانیم که با رویه‌ی ABCD موازی شـــود، تصویر ABCD روی آن، اندازه‌ی حقیقی خواهد داشت. پس، $a_1b_1c_1d_1$ اندازه‌ی حقیقی رویه‌ی ABCD خواهد بود.

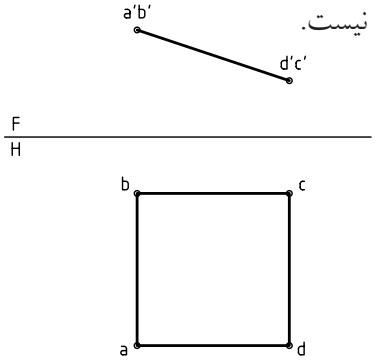

همین کار را می‌تـــوان در تصویرهای دو بعدی انجام داد. در شـــکل دو تصویر از صفحه‌ی ABCD رســـم شده است که البته abcd، نشان‌دهنده‌ی اندازه‌ی واقعی رویه‌ی منتصب موجود نیست.

اکنون FH_1 را موازی با abcd رسم می‌کنیم و با استفاده از بُعدها که ثابت خواهند بود، تصویر افقی جدید را به‌دست می‌آوریم.

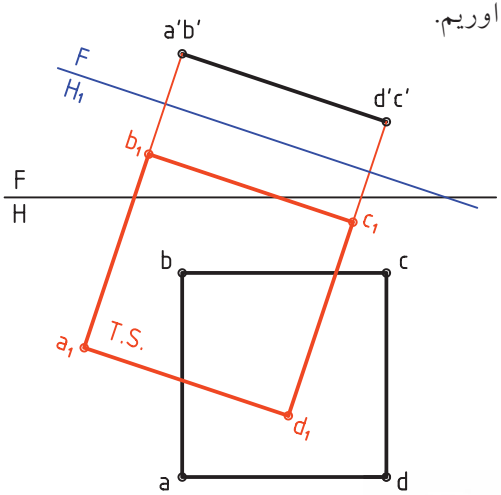

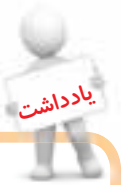

حل این مسئله با در نظر گرفتن صفحه به صورت مثلث هم در شکل دیده می‌شود.

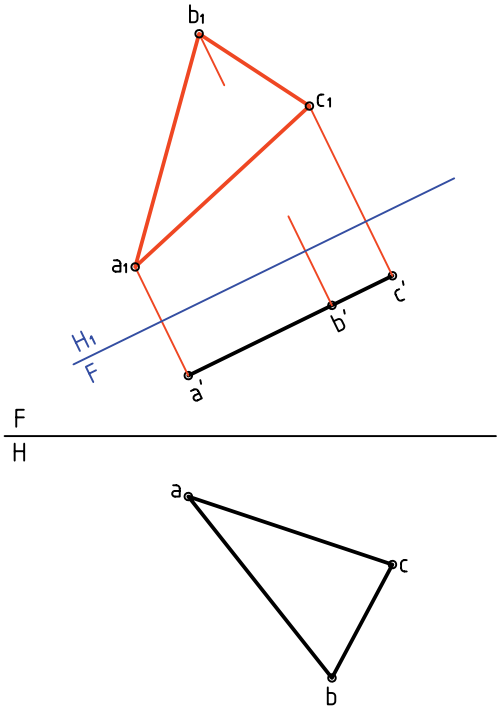

مجموعه‌ی گنجعلی‌خان کرمان

مجموعه‌ی گنجعلی‌خان در مرکز قدیمی شهر کرمان و در کنار بازار بزرگ کرمان قرار دارد.

مساحت مجموعه‌ی گنجعلی‌خان، ۱۱۰۰۰ مترمربع و عناصر مجموعه عبارت‌اند از میدان، بازار، حمام، ضرابخانه، مدرسه، کاروانسرا و آب‌انبار.

در سه سمت میدان، بازارهای گنجعلی‌خان قرار دارد که بازار مسگرها و بخشی از راسته‌ی اصلی را تشکیل می‌دهد. چهار مسجد در چهار سمت میدان قرار دارد که سه باب آن باقی مانده و زیباترین آن‌ها مسجد ضلع شرقی در کنار کاروانسرا است که موزه‌ای از هنرهای تزئینی به‌شمار می‌آید.

معمار مجموعه "استاد سلطان محمد معمار یزدی" و بانی آن گنجعلی‌خان، حاکم کرمان در سال‌های ۱۰۰۵ تا ۱۰۲۹ هـ.ق. بوده است. سبک معماری این بنا به شیوه‌ی اصفهانی است.

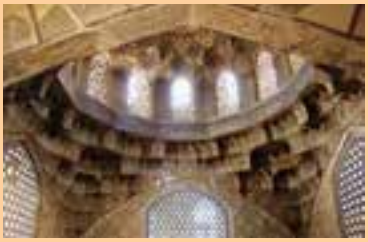

مسجد گنجعلی‌خان

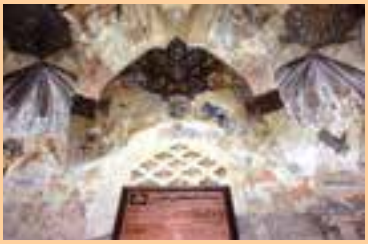

حمام گنجعلی‌خان

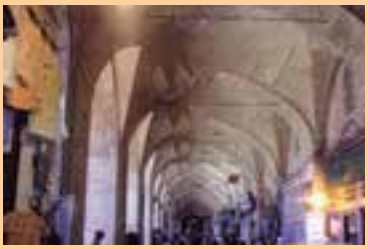

بازار گنجعلی‌خان

دستورکار شماره‌ی ۵

اندازه‌ی واقعی صفحه‌ی منتصب و قائم را به‌دست آورید.

فیلم آموزشی

مراحل این دستور را در CD مشاهده کنید.

(۱۵ دقیقه)

الف) اندازه‌ی واقعی صفحه‌ی منتصب

مراحل ترسیم

۱. کاغذ A۴ را به صورت افقی بچسبانید.

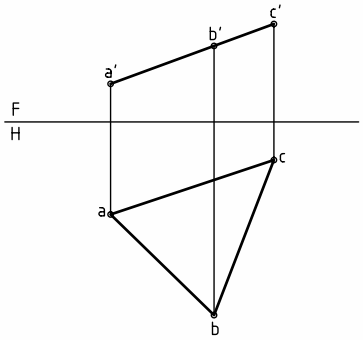

نقشه‌ی زیر را به فاصله‌های ۶۰ از بالا و ۳۰ از سمت چپ رسم کنید (نقطه‌های A، B و C را به کمک مختصات آن‌ها تعیین کنید).

A(۶۰ , ۲۸ , ۳۰)

B(۲۲ , ۶۵ , ؟)

C(۰ , ۸ , ۵۲)

۲. خط زمین FH_1 را در جایی مناسب رسم کنید (موازی با $a'b'c'$ و به فاصله‌ی دلخواه از آن).

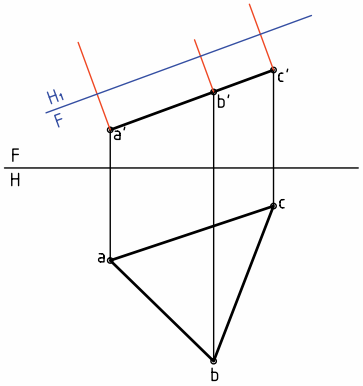

از نقطه‌های a، b و c بر آن عمود کنید (بر FH_1)

۳.

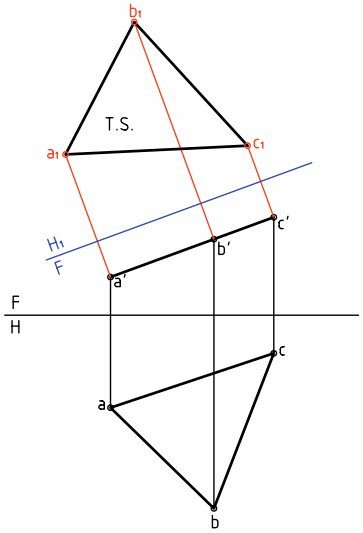

با امتداد عمودها، نقطه‌های a_1، b_1 و c_1 را به‌دست آورید.

ـ بدیهی است که فاصله‌ی مثلاً b_1 تا خط زمین جدید برابر بُعد b خواهد بود و به همین ترتیب برای دیگر نقطه‌ها.

به خاطر دارید که در تغییر صفحه‌ی افقی، بُعدها ثابت می‌مانند.

آیا می‌توانید بگویید که اندازه‌ی واقعی مثلث چند mm^2 است؟

ب) اندازه‌ی واقعی صفحه‌ی قائم

مراحل ترسیم

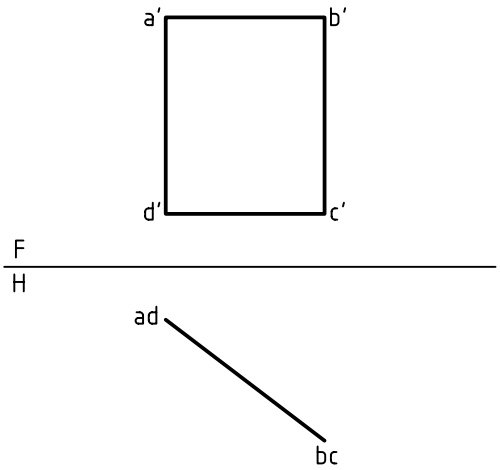

رویــه‌ی قائم ABCD را در نظــر می‌گیریم. اگر صفحه‌ی روبــه‌روی تصویــر را به گونه‌ای تغییر دهیم که با ســطح ABCD موازی شود، اندازه‌ی واقعی معین می‌شود.

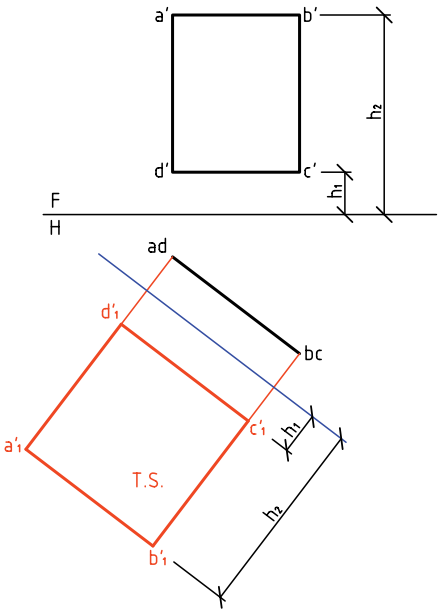

برای این کار کافی اســت که خــط زمین جدید یعنی F_1H را موازی با abcd رسم کنیم. آن‌گاه با در نظر گرفتن ارتفاعات ثابت، تصویر روبه‌روی جدید به‌دست می‌آید.

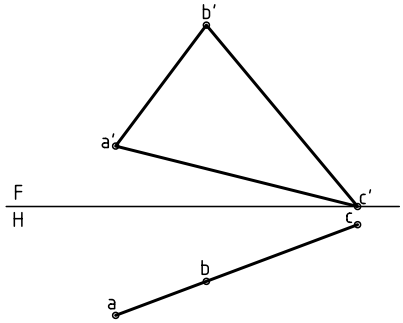

با حل همین مسئله با رویه‌ای به شکل مثلث مطلب مربوط به صفحه‌هــای نیمه خاص به پایان می‌بریم. مثلث ABC، صفحه‌ای قائم اســت. می‌خواهیم انــدازه‌ی حقیقی آن را تعیین کنیم.

برای این کار:

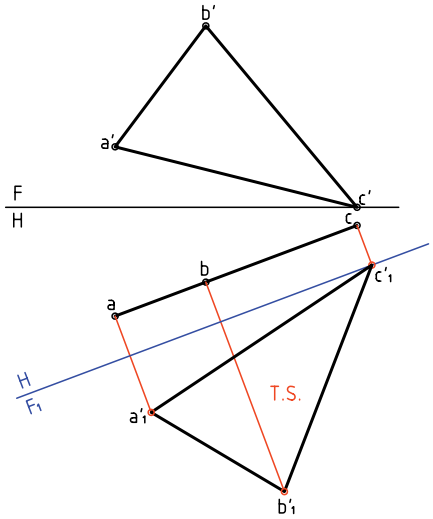

ـ خط زمین جدید را موازی با abc رسم می‌کنیم.

دستورکار شماره‌ی ۶

اندازه‌ی حقیقی مستطیلی قائم با سوراخی مربعی (O مرکز مستطیل است) را تعیین کنید.

(۲۰ دقیقه)

فیلم آموزشی

مراحل این دستور را در CD مشاهده کنید.

مراحل ترسیم

۱. کاغذ A۴ را بچسبانید.

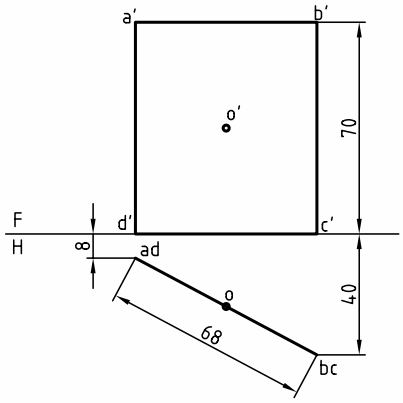

ـ شکل زیر را به فاصله‌ی ۲۰ از بالا و ۷۰ از چپ رسم کنید.

ـ oo' مرکز مربعی به ضلع ۴۰ است (ضلع مربع افقی است)

۲. خط زمین F_1H را با فاصله‌ی دلخواه از abcd ترسیم کنید.

ـ خط‌های رابط را از a ، b ، c و d بر آن عمود کنید و امتداد دهید.

ـ نقطه‌های a'_1، b'_1 و c'_1 و d'_1 را با توجه به ارتفاع آن‌ها که ثابت است به‌دست آورید.

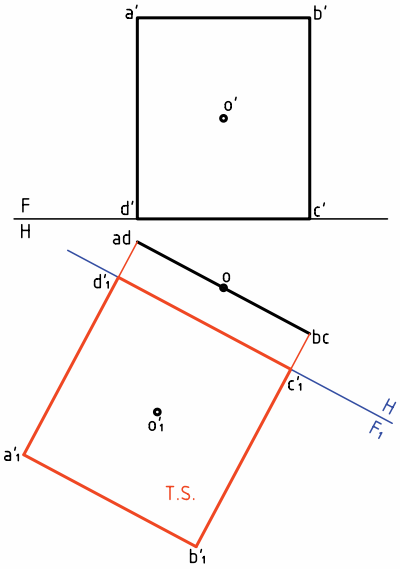

ـ مستطیل $a'_1b'_1c'_1d'_1$ و مرکز o'_1 را مشخص کنید.

۳. روی $a'_1b'_1c'_1d'_1$ مربعی به ضلع ۴۰ و با مرکز o'_1 را بسازید. برای این کار دو عمود در o'_1 و موازی با اضلاع مستطیل رسم کنید و به طور قرینه در هر طرف ۲۰ جدا و مربع 1234 را کامل کنید.

۴.

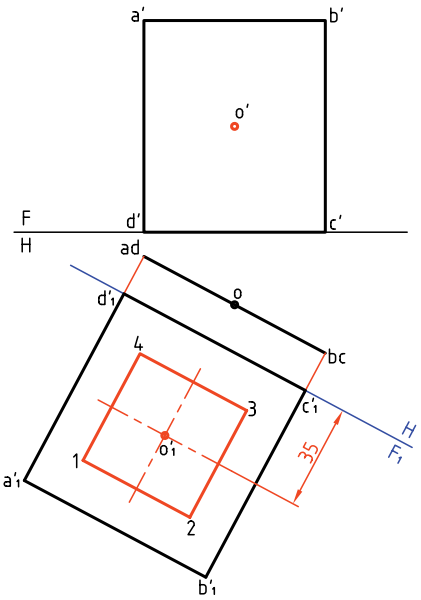

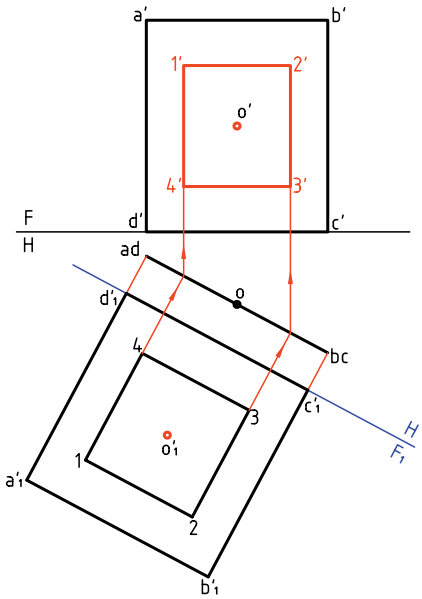

به کمک خط‌های رابط مانند شکل، نمای روبه‌روی مربع یعنی $1'2'3'4'$ را هم رسم کنید.

ـ دقت کنید که بلندی $\overline{2'3'}$ باید با اندازه‌ی $\overline{23}$ در F_1 برابر باشد (چرا؟)

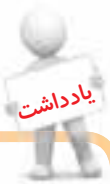

نکته‌ی مهم در این مسئله چگونگی تکمیل نمای روبه‌رو در مورد صفحه‌ی قائم است. یعنی ابتدا تکمیل اندازه‌ی واقعی و آن‌گاه استفاده از آن در تکمیل نمای دیگر. برای نمونه شما می‌توانید به جای مربع، دایره‌ای در نظر بگیرید و مسئله را حل کنید.

اندازه‌ی واقعی صفحه‌ی غیرخاص

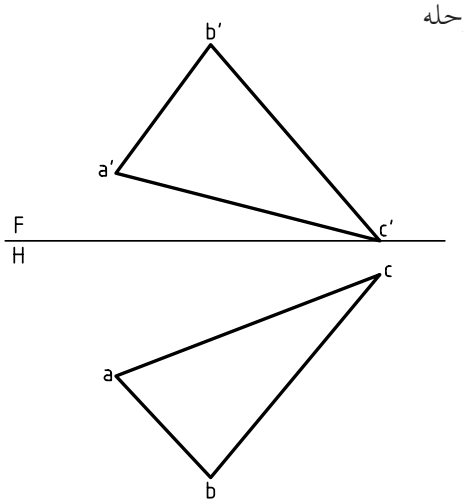

اندازه‌ی واقعی رویه‌ی غیرخاص را می‌توان در دو مرحله به‌دست آورد.

با حل دو پرسش مقدماتی به آن خواهیم پرداخت.

مسئله‌ی ۱. خطی افقی از صفحه‌ی ABC را رسم کنید.

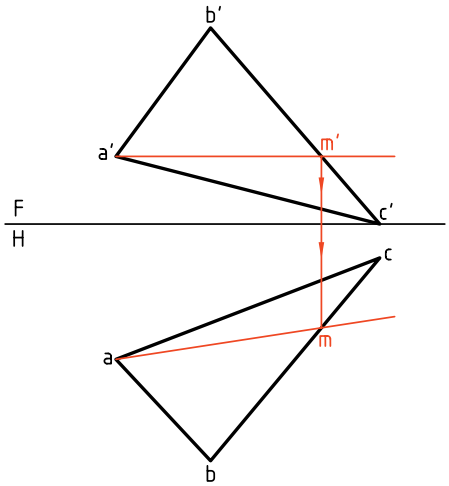

حل: می‌دانید که نمای روبه‌روی خط افقی با خط زمین موازی است، پس می‌توان در نمای روبه‌رو خطی رسم کرد که با خط زمین موازی باشد، آن‌گاه نمای افقی خط را معلوم کرد. برای این کار، a را به عنوان یک نقطه از خط افقی مورد نظر انتخاب می‌کنیم و نقطه‌ی دیگر m' خواهد بود. به کمک رابط، am هم مشخص می‌شود. بنابراین $ama'm'$ جواب است (یکی از بی‌شمار جواب ممکن).

مسئله‌ی ۲. یک خط جبهی از صفحه‌ی ABC را تعیین کنید.

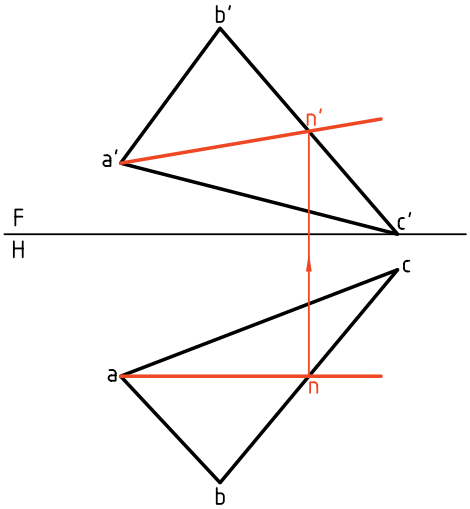

حل: کافی است یک نقطه از نمای افقی رویه‌ی ABC را انتخاب کنیم. پس نقطه‌ی a را انتخاب و از آن خطی در صفحه، موازی با خط زمین رسم می‌کنیم (زیرا نمای افقی یک خط جبهی، با خط زمین موازی است). n به‌دست می‌آید و از آن رابط می‌کنیم تا n' هم مشخص شود. پاره‌خط $ana'n'$ پاسخ است که یک خط جبهی است.

دستورکار شماره‌ی ۷

یک خط افقی، یک خط جبهی که از یک نقطه‌ی معین صفحه بگذرند رسم کنید.

(۲۰ دقیقه)

فیلم آموزشی

مراحل این دستور را در CD مشاهده کنید.

مراحل ترسیم

۱.

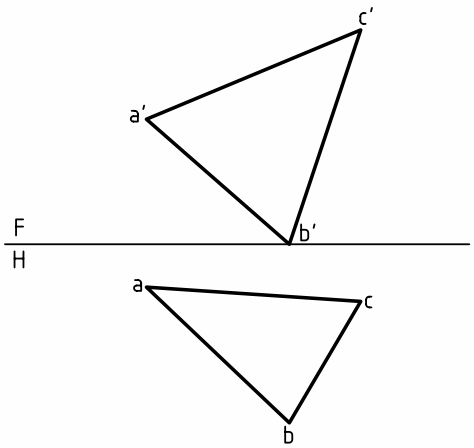

کاغذ A۴ را نصب کنید. شکل زیر را با مشخصات A(۶۰ , ۱۲ , ۳۵) و B(۰ , ۵۰ , ۶۰) و C(۲۰ , ۱۶۰ , ۰) رسم و گوشه‌ها را نام‌گذاری کنید.

۲.

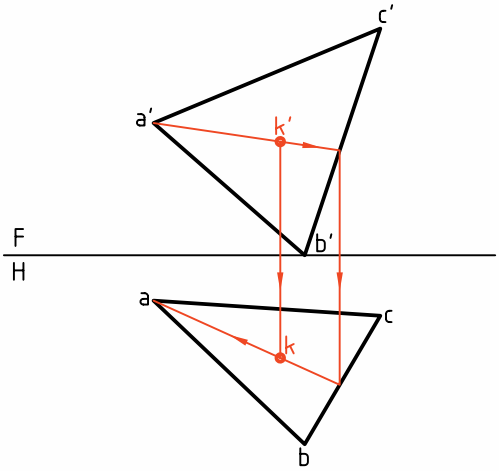

نقطه‌ی دلخواه k′ را در a′b′c′ در نظر بگیرید. خطی کمکی از a′ بگذرانید که از k′ بگذرد.

ـ آن‌گاه از برخورد آن با b′c′ رابط کنید تا bc را قطع کند.

ـ از محل تقاطع به a وصل کنید.

ـ از k′ رابط کنید تا k مشخص شود.

۳.

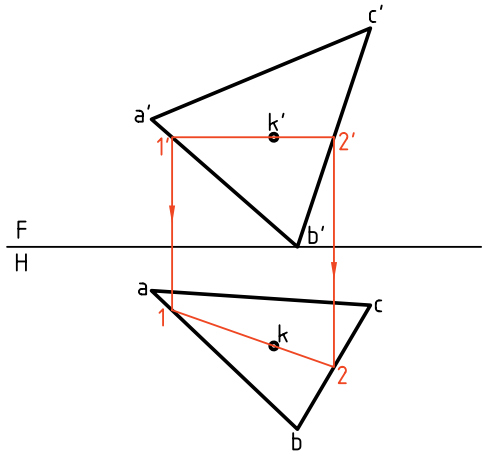

از k' خطی موازی با FH رسم کنید و دو سر آن را روی $a'b'$ و $b'c'$ به ترتیب شماره‌ی $1'$ و $2'$ بگذارید.

ـ از $1'$ و $2'$ رابط کنید تا 1 و 2 یعنی دو سر پاره‌خط به‌دست آید.

پاره‌خط $\overline{12}$ اولاً روی ABC و ثانیاً افقی است.

۴.

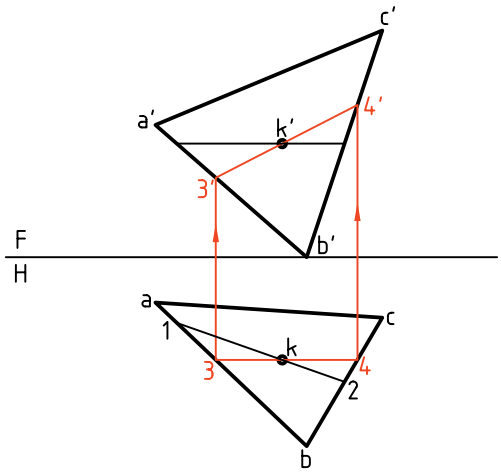

برای داشتن یک خطی جبهی، ابتدا در نمای افقی خطی از k موازی با FH بگذرانید و آن‌ها را با 3 و 4 مشخص کنید.

ـ از 3 و 4 رابط کنید تا به $3'$ و $4'$، مطابق شکل، برسید. پاره‌خط $\overline{3'4'}$، خطی جبهی است، دو خط افقی $\overline{12}$ و جبهی $\overline{34}$ در k متقاطع هستند و بر روی ABC قرار دارند.

به‌دست آوردن اندازه‌ی واقعی صفحه‌ی غیرخاص

اکنون با روش ساده‌ای می‌توان اندازه‌ی واقعی صفحه‌ی غیرخاص را به‌دست آورد.

روش یکم: به کارگیری تغییر صفحه‌ی عمودی

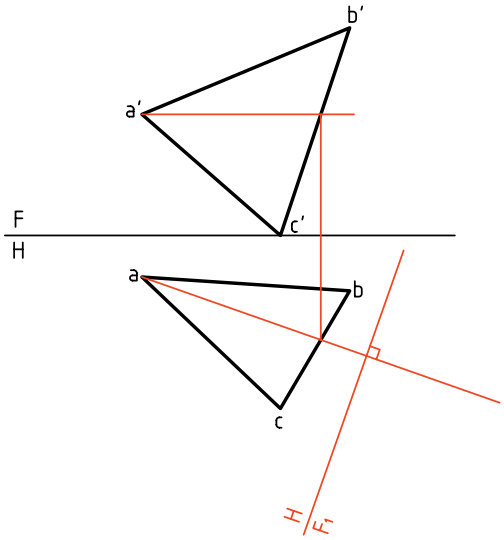

رویه‌ای مثلثی به نام ABC را در نظر می‌گیریم.

این صفحه‌ی غیرخاص است.

ـ یک خط افقی از آن را انتخاب می‌کنیم.

ـ خط زمین جدید یعنی F_1H را بر آن عمود می‌کنیم.

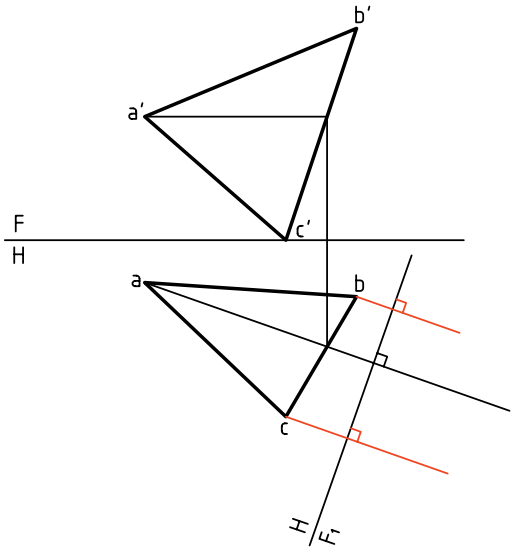

در مرحله‌ی بعدی، از نقاط a، b و c بر F_1H عمود می‌کنیم و امتداد می‌دهیم.

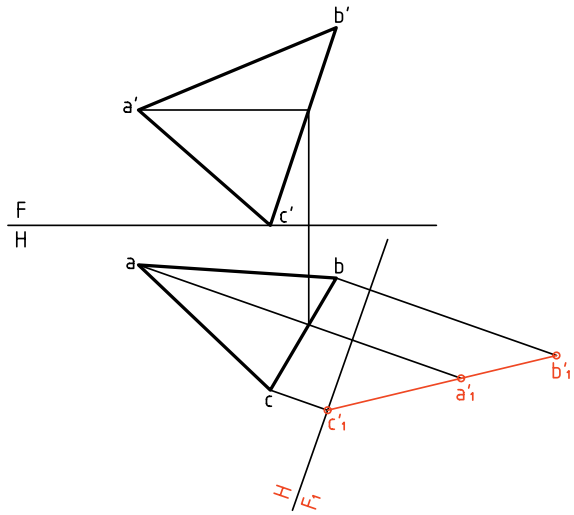

ـ اکنـون ارتفاع هر نقطـه را روی خط‌های مربوط به آن، جدا می‌کنیم نقاط به‌دسـت آمده را به هم وصل می‌کنیم. دیده می‌شود که اگر کار را با دقت لازم انجام داده باشیم، $b'_1a'_1c'_1$ یک خط مستقیم می‌شود (چرا؟)

ـ به این ترتیب صفحه‌ی غیرخاص ABC به صورت یک صفحه‌ی منتصب در آمده است.

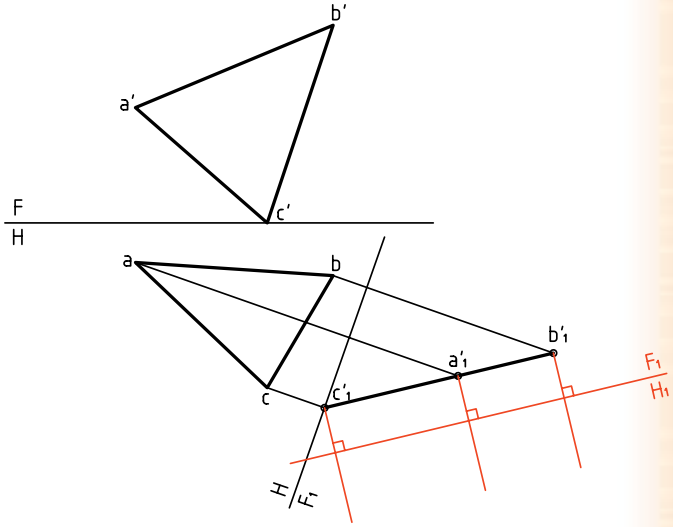

ـ می‌تـوان با تغییر صفحه‌ای جدید یعنی با تغییر صفحه‌ی افقی، w_1 را موازی با $a'_1b'_1c'_1$ رسم کرد که در این شرایط $a'_1b'_1c'_1$ نسبت به F_1H_1، صفحه‌ای افقی خواهد شد. پس از نقاط a'_1، b'_1 و c'_1، عمودهایی بر F_1H_1 رسم می‌کنیم.

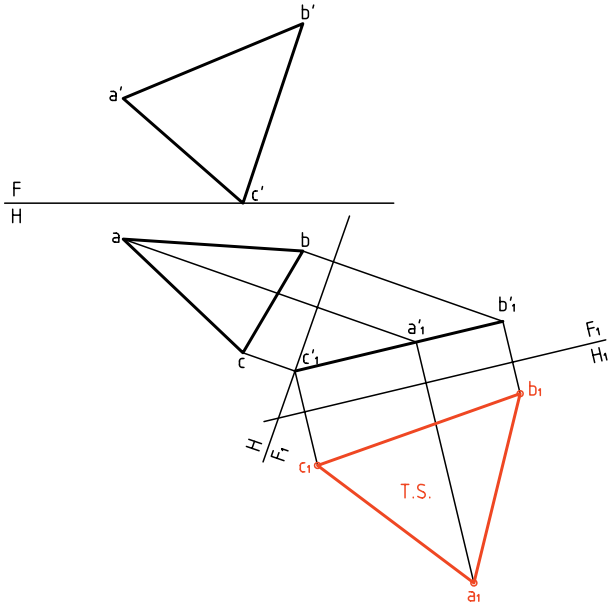

ـ حال می‌توان با اسـتفاده از بعدهـای ثابت، نمای جدید یعنی $a_1b_1c_1$ را به‌دسـت آورد. (زیـرا در تغییر صفحه‌ی افقی، بعدها ثابت خواهند ماند.)

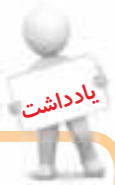

$a_1b_1c_1$ نمایش‌دهنده‌ی اندازه‌ی واقعی مثلث ABC خواهد بود.

اگر بخواهید می‌توانید مساحت یا محیط مثلث را با دقت به‌دست آورید (چگونه؟)

دستورکار شماره‌ی ۸

اندازه‌ی حقیقی صفحه‌ی غیرخاص را به‌دست آورید.
(مساحت مثلث)

(۳۵ دقیقه)

فیلم آموزشی

مراحل این دستور را در CD مشاهده کنید.

مراحل ترسیم

۱.

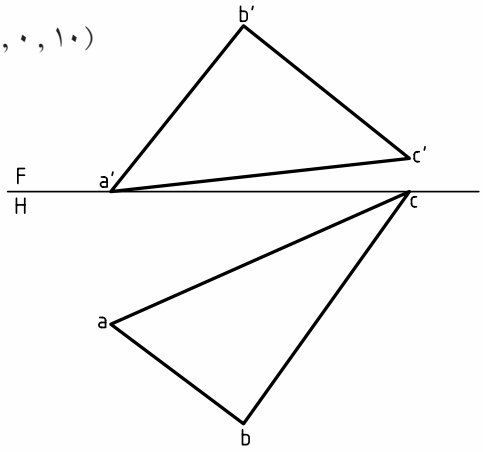

مثلث ABC را با اندازه‌های داده شده رسم کنید. فاصله از کادر بالا ۱۰ و از سمت راست ۳۰، کاغذ افقی.

A(۹۰ , ۴۰ , ۰)

B(۵۰ , ۷۰ , ۵۰)

C(۰ , ۰ , ۱۰)

۲.

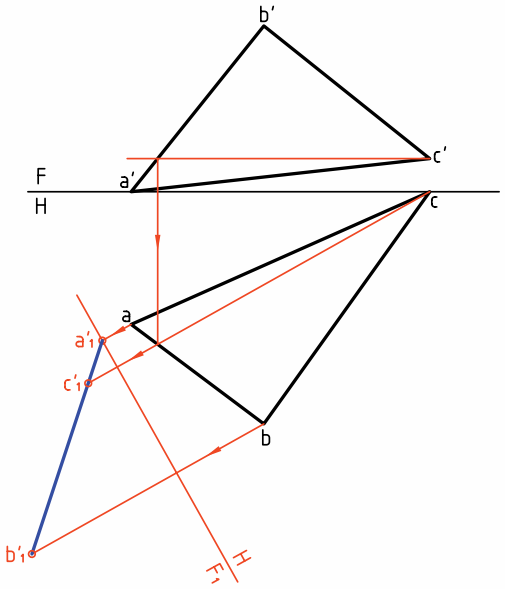

خطی افقی در صفحه رسم کنید.

ـ پیشنهاد می‌شود که این خط افقی از c' رسم شود.

ـ از جای برخورد این خط افقی $a'b'$ به سمت پایین رابط کنید تا به ab برسید و از c به این نقطه وصل کنید و ادامه دهید.

ـ خط زمین جدید یعنی F_1H را در فاصله‌ی دلخواهی بر این خط عمود کنید.

ـ از نقاط b و c نیز همین کار را انجام دهید و با استفاده از ارتفاع نقاط، $a'_1 b'_1 c'_1$ را به‌دست آورید.

۳.

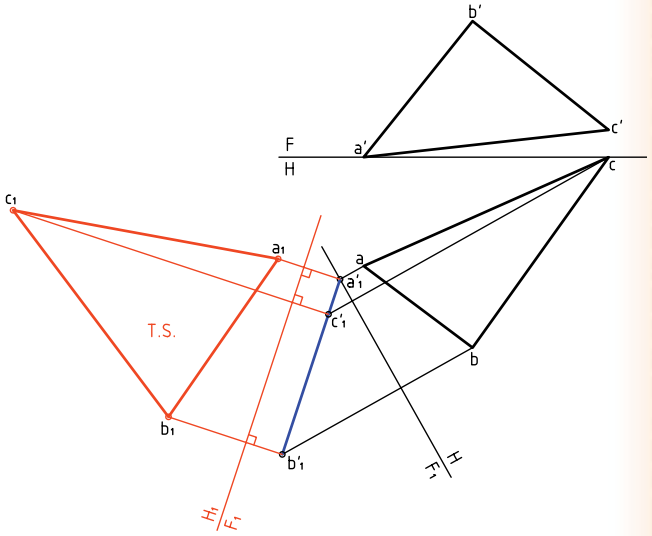

اکنون باید تغییر صفحه‌ی دوم را بدهید پس:

ـ خط جدید زمین را موازی با $a'_1 b'_1 c'_1$ و به فاصله‌ی دلخواه رسم کنید (F_1H_1).

ـ این یک تغییر صفحه‌ی افقی است که در آن اندازه‌ی حقیقی ABC را به‌دست می‌آورید.

ـ از a'_1، b'_1 و c'_1 بر آن عمود کنید و بُعدهای نقاط را جدا کنید.

ـ a_1، b_1، c_1 را به هم وصل کنید. $a_1b_1c_1$ برابر اندازه‌ی واقعی است.

۴.

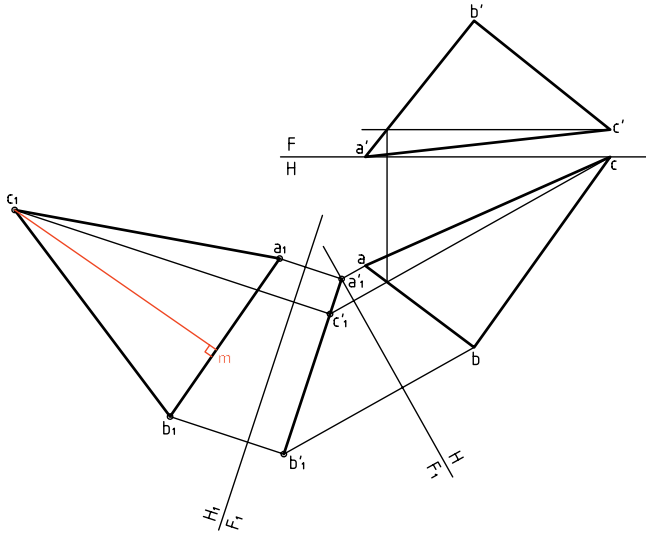

برای تعیین مساحت مثلث، یک ارتفاع از آن را با دقت رسم کنید. در شکل برای نمونه، c_1m، ارتفاع وارد بر b_1c_1 است.

ـ اندازه‌ی ارتفاع را دقیقاً بگیرید.

ـ آن را در طول قاعده b_1c_1 ضرب کنید.

ـ از تقسیم حاصل بر ۲ مساحت به‌دست می‌آید.

ـ اگر مساحت را برابر ۳۱۵۰ با mm^2 ۱۰ کمتر یا بیشتر به‌دست آورده‌اید. خیلی خوب است.

روش دوم: به کارگیری تغییر صفحه‌ی افقی

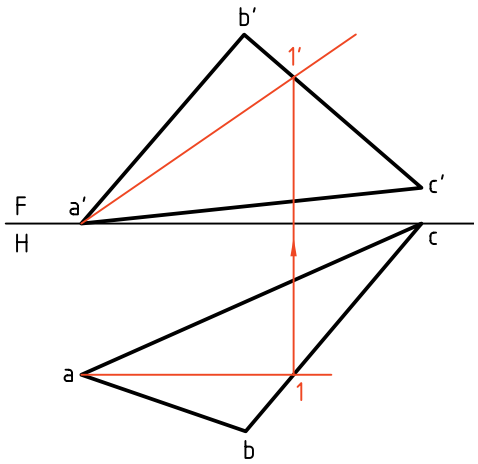

این روش در حقیقت برعکس روش یکم است. پس در این‌جا کار را با تغییر صفحه‌ی افقی شروع می‌کنیم.

در این صورت لازم اســت که ابتدا خطی جبهی از صفحه انتخاب شــود و سپس خط زمین جدید یعنی FH_1، عمود بر آن رسم شود.

ابتدا $\overline{a1}$ موازی با FH رســم می‌کنیم. این یک خط جبهی است و $\overline{a'1'}$ را معین می‌کنیم. در مرحله‌ی بعدی FH_1 یعنی خط زمین جدید را در جایی دلخواه بر امتداد $\overline{a'1'}$ عمود کردیم. اکنون با رســم خط‌های رابط و برداشــتن بُعدها از نمای افقی، $b_1a_1c_1$ مشــخص می‌شود (برای نمونه بُعد a نسبت به FH برابر بُعد a_1 نسبت به FH_1 است).

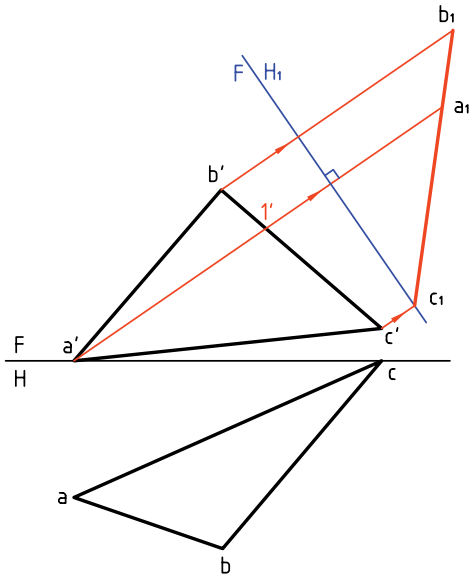

اکنون صفحه‌ی غیرخاص ABC به صورت یک صفحه‌ی قائم نسبت به خط زمین FH_1 شده است.

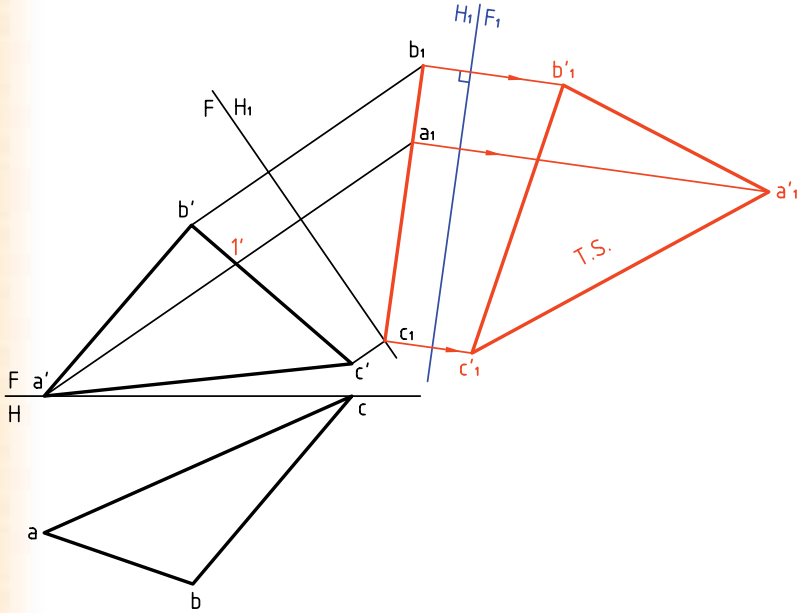

اکنون باید تغییــر صفحه‌ی دوم F_1H_1 را بدهیم. برای این کار، خط زمین تــازه یعنی F_1H_1 را موازی با $a_1b_1c_1$ و در جایی دلخواه رســم می‌کنیم. خط‌های رابط را بر آن عمود می‌کنیم. با در نظر گرفتن ارتفاعات ثابت، نقطه‌های a'_1، b'_1 و c'_1 مشــخص خواهد شــد. بــرای نمونه ارتفاع a' نسبت به FH_1 برابر ارتفاع a'_1 نسبت به F_1H_1 است. سطح $a'_1b'_1c'_1$ حقیقی است.

نکته

– برای رسیدن به توانایی در استفاده از تغییر صفحه، می‌توانید روش‌های یکم و دوم را خودتان چند بار ترسیم کنید. روش کار را دوباره برای خود بنویسید.

– روش‌های یکم و دوم در حقیقت تفاوتی ندارند، هر کس با توجه به نظر خود یکی از آن‌ها را انتخاب می‌کند و به کار می‌برد.

دستورکار شماره‌ی ۹

اندازه‌ی حقیقی صفحه‌ی غیرخاص ABCD را به‌دست آورید.

فیلم آموزشی

مراحل این دستور را در CD مشاهده کنید.

(۳۵ دقیقه)

مراحل ترسیم

۱.

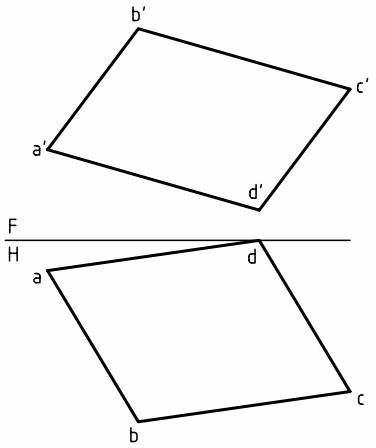

کاغذ A۴ را افقی بچسبانید.

با توجه به مشخصات هر نقطه، شکل را رسم کنید.

A(۱۰۰ , ۱۰ , ۳۰) ، B(۷۰ , ۶۰ , ۷۰)

C(۰ , ۵۰ , ۵۰) ، D(۳۰ , ۰ , ۱۰)

ـ شکل نیاز به اندازه‌گیری ندارد.

۲.

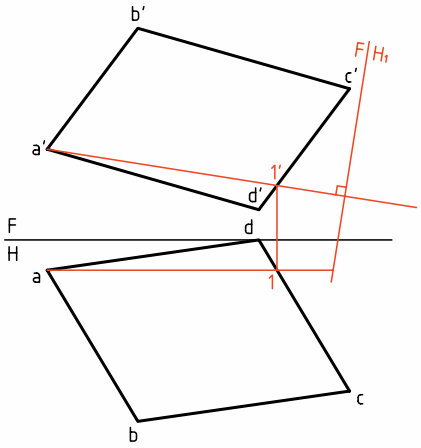

یک خط جبهی انتخاب کنید.

ـ در شکل، خط جبهی از a رسم شده است (موازی با FH). شما هم همین خط را رسم کنید.

ـ $1'$ را در نمای روبه‌رو تعیین و از a' به آن وصل کنید و امتداد دهید.

ـ FH_1 را در جایی مناسب بر آن عمود کنید.

۳.

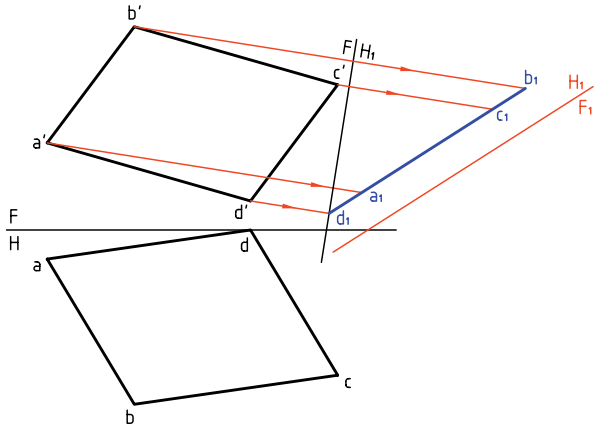

از نقاط a'، b'، c' و d' رابط‌ها را رسم کنید و امتداد دهید.

ـ چون در تغییر صفحه‌ی افقی (H_1)، بُعدها ثابت هستند، بُعد نقاط a_1، b_1، c_1 و d_1 را از نمای افقی بردارید و به نمای جدید منتقل کنید. خواهید دید که $d_1a_1c_1b_1$ یک خط مستقیم است.

ـ بـرای تغییر صفحـه‌ی جدید، خط زمیـن را موازی با $a_1b_1c_1d_1$ ، با فاصله‌ی دلخواه رسم کنید.

۴.

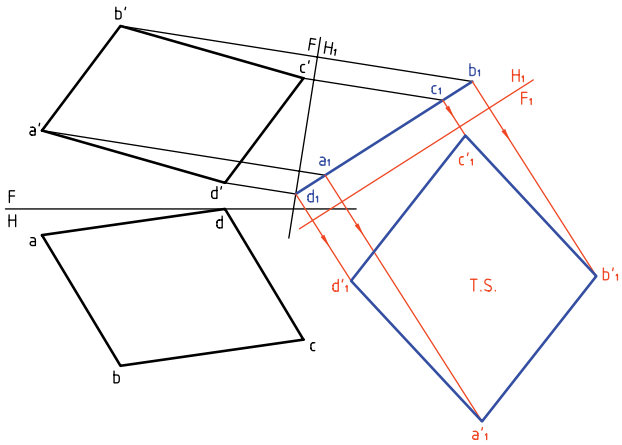

از نقـاط b_1، c_1، d_1 و a_1 بـر F_1H_1 عمود کنید و امتداد دهید.

ـ ارتفـاع هـر نقطه را از FH_1 بردارید و در این نما جدا کنید. برای نمونـه، ارتفاع b' در FH_1 برابـر ارتفاع b'_1 در F_1H_1 خواهد بود.

چهارضلعی $a'_1b'_1c'_1d'_1$ را کامل کنید. این شکل به اندازه‌ی حقیقی است. آیا می‌توانید مساحت آن را برحسب mm^2 تعیین کنید؟

چکیده مطالب

اصول تغییر صفحه

از تغییر صفحه برای به‌دست آوردن اندازه‌ی حقیقی خط یا صفحه استفاده می‌شود.

◀ الـف) بـرای تعییـن انـدازه‌ی حقیقی خط غیرخـاص و صفحه‌ی نیمه خاص، فقط یک تغییر صفحه کافی است.

در مـورد خط، با یک تغییـر صفحه‌ی افقی آن را به صورت خط افقـی یا با یک تغییر صفحه‌ی عمودی آن را به صورت خط جبهی در می‌آوریم.

در مورد صفحـه‌ی نیمه خاص (منتصب، قائم و مواجه) تغییر صفحه به گونه‌ای اسـت که صفحه‌ی افقی یا روبه‌روی تصویر با آن موازی شود، مثلاً برای رسـیدن به اندازه‌ی واقعی یک صفحه‌ی منتصب، H را با آن موازی می‌کنیم.

◀ ب) بـرای تعیین انـدازه‌ی حقیقی صفحه‌ی غیرخاص باید:

ـ ابتـدا با یک تغییر صفحـه، آن را به یک صفحه‌ی نیمه خاص تبدیل کنید.

ـ سـپس با تغییـر صفحه‌ی دوم، آن را بـه اندازه‌ی حقیقی می‌رسانیم. برای نمونه، با یک تغییر صفحه‌ی عمودی (روش یکـم)، آن را به صورت منتصب در می‌آوریم. آن‌گاه با تغییر صفحه‌ی دوم (افقی)، آن را به اندازه‌ی حقیقی می‌رسانیم.

ارزشیابی پایانی

◄ ارزشیابی نظری

۱. دو نما از یک خط غیرخاص رسم کنید و چگونگی تعیین اندازه‌ی حقیقی آن را با دقت بنویسید.

۲. با رسم دو نما از یک صفحه‌ی منتصب، چگونگی رسیدن به اندازه‌ی حقیقی آن را بنویسید.

۳. با رسم دو نما از یک صفحه‌ی مثلثی غیرخاص، چگونگی تعیین اندازه حقیقی آن را با دقت بنویسید.

◄ ارزشیابی عملی

۱. اندازه‌ی حقیقی خط‌های زیر را به‌دست آورید (برحسب میلی‌متر):

G(۸۰ , ۲۰ , ۳۰) و E(۰ , ۵۰ , ۱۰) و B(۷۰ , ۲۰ , ۱۰) و A(۰ , ۵۰ , ۵۰)

K(۶۰ , ۱۱ , ۰) و J(۰ , ۴۰ , ۵۴) و D(۷۰ , ۲۰ , ۴۰) و C(۰ , ۵۰ , ۰)

۲. اندازه‌ی واقعی صفحه‌های داده شـــده در جدول شـــماره‌ی ۱ را برحسب میلی‌مترمربع به‌دست آورید. هر مربع را ۱۰ در نظر بگیرید.

۳. باید قطعات داده شده در جدول شماره‌ی ۲ رنگ شوند. اگر هر مترمربع رنگ a ریال ارزش داشته باشد، هزینه‌ی رنگ کردن هر ۲۰۰۰ قطعه چقدر خواهد بود؟ توجه: هر مربع را ۱۰ در نظر بگیرید.

۴. برای نگهداری تیر AD به بلندی ۱۹ متر، از ۶ کابل استفاده شده است.

مجموع طول کابل‌ها چقدر است؟ توجه: مقیاس نقشه ۱:۲۰۰ است. (جدول شماره‌ی ۳)

جدول شماره‌ی ۱

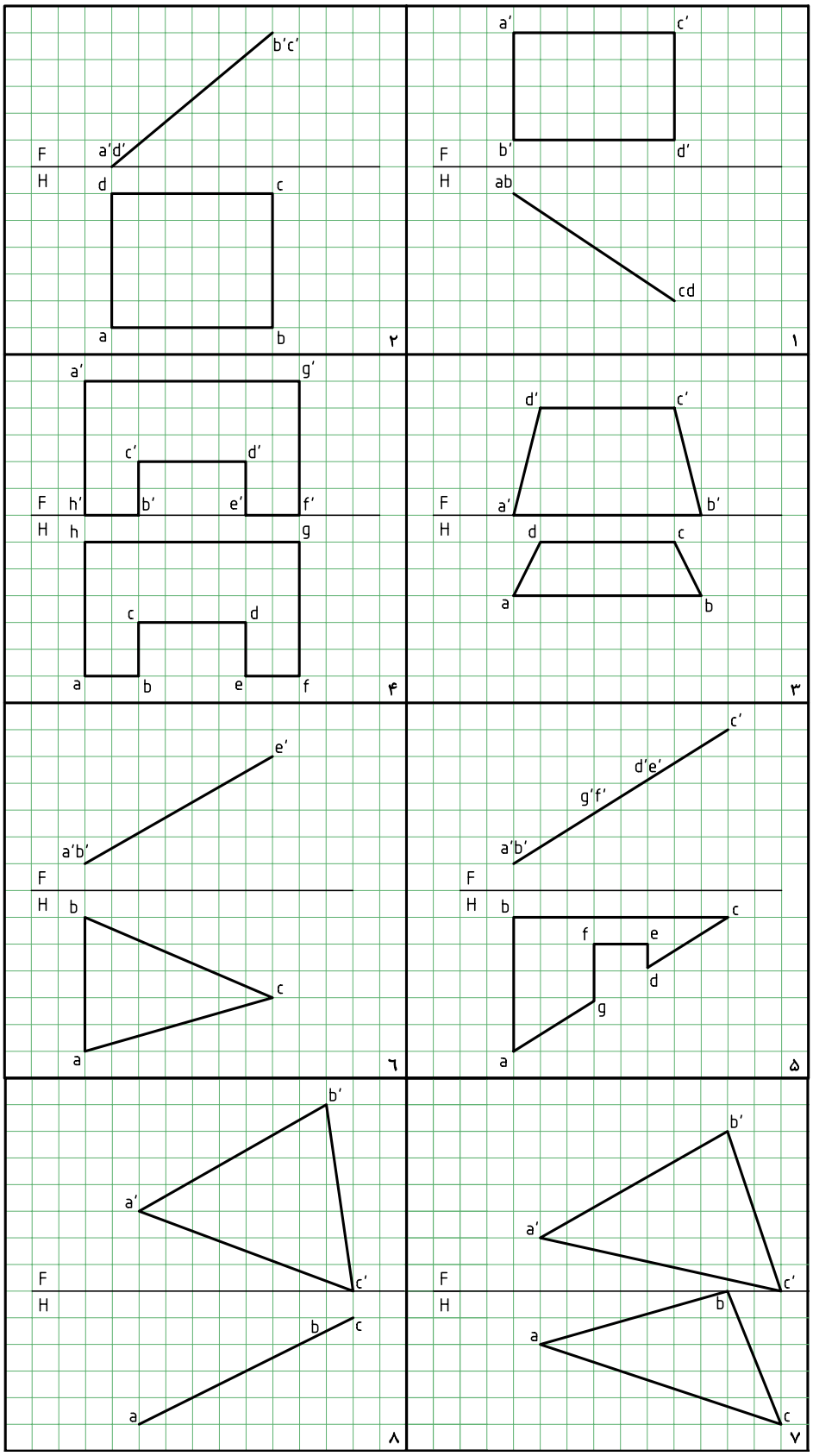

جدول شماره‌ی ۲

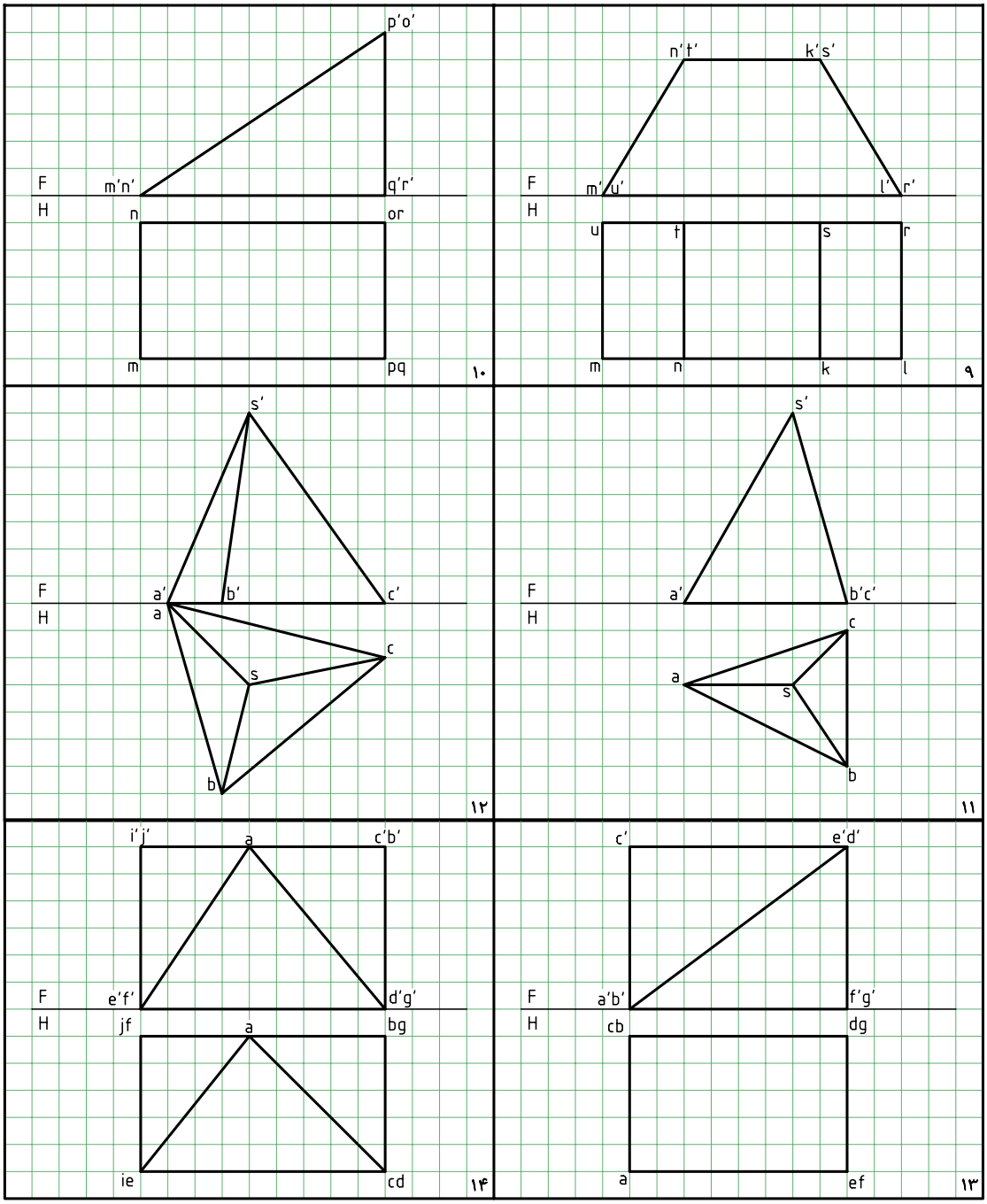

جدول شماره‌ی ۳

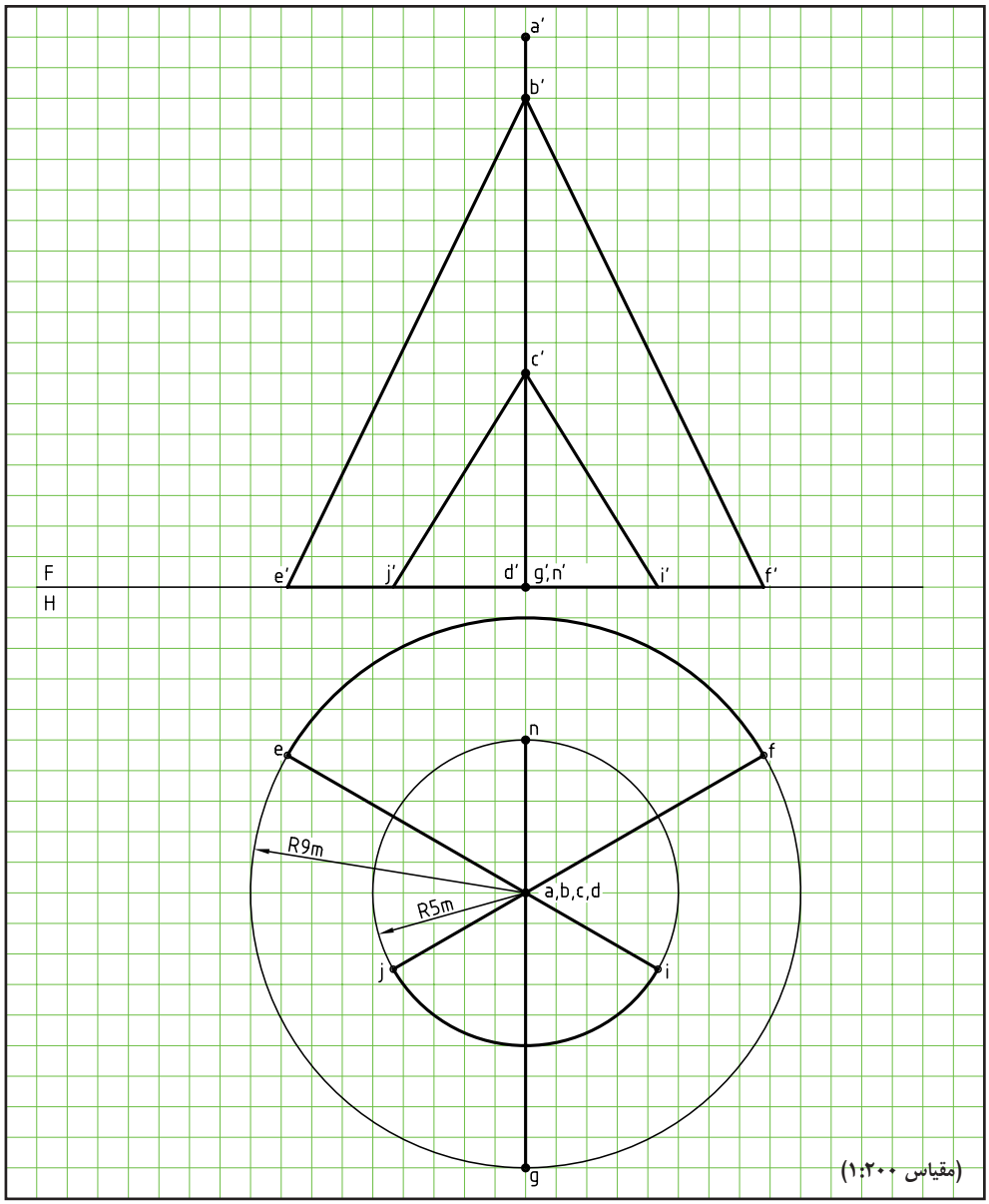

توانایی ترسیم برخورد خط با صفحه و جسم

◄ **پس از آموزش این توانایی، از فراگیر انتظار می‌رود:**

- مفهوم برخورد خط با خط، صفحه و جسم را شرح دهد.
- برخورد خط و صفحه را رسم کند.
- برخورد خط و صفحه را دید و ندید کند.
- برخورد خط و جسم را رسم کند.

ساعات آموزش		
نظری	عملی	جمع
۶	۹	۱۵

پیش آزمون

۱. برخورد خط و خط یعنی چی؟ آیا می‌توانید نمونه‌ای بیاورید؟

۲. آیا تفاوتی بین خط و پاره‌خط هست؟ آیا می‌توانید برای هر کدام نمونه‌ای بیاورید؟

۳. یک خط نسبت به یک صفحه چه حالت‌هایی می‌تواند داشته باشد؟

۴. منشور چگونه جسمی است؟ تعریف دقیق و ویژگی‌های آن چیست؟

۵. هرم چگونه جسمی است؟ تعریف و ویژگی‌های آن چیست؟

۶. استوانه چگونه حجمی است؟ تعریف و ویژگی‌های آن چیست؟

۷. مخروط چگونه حجمی است؟ تعریف و ویژگی‌های آن چیست؟

۸. کره چگونه جسمی است؟ تعریف و ویژگی‌های آن چیست؟

۹. انواع استوانه کدام است؟

۱۰. انواع مخروط کدام است؟

۱۱.

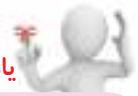

چه نمونه‌هایی از کاربرد احجام بالا را می‌شناسید؟

یادآوری

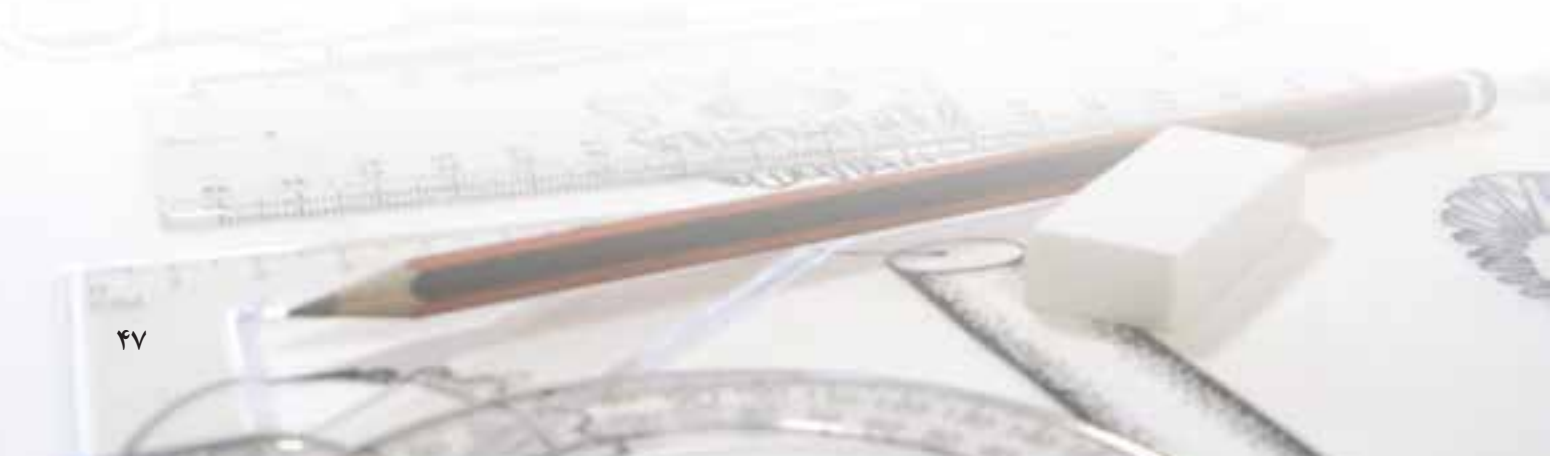

جسم چیزی است که بخشی از فضا را اشغال می‌کند و حجم مقدار فضای اشغال شده به وسیله‌ی جسم است. منظور ما معمولاً از حجم یک جسم توخالی یعنی یک ظرف است. اغلب می‌توان این دو واژه را به جای هم به کار برد.

مفهوم برخورد خط با خط و صفحه و جسم

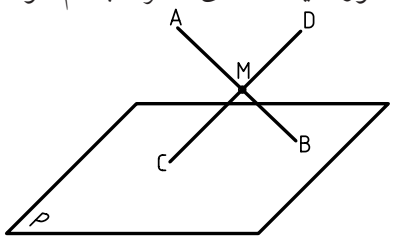

اگر دو خط متقاطع باشند، می‌گوییم با هم برخورد کرده‌اند که در این صورت یک نقطه‌ی مشترک با هم خواهند داشت.

اگر یک خط با یک صفحه متقاطع باشد، یعنی با آن برخورد داشته باشد، آن‌ها دارای یک نقطه‌ی اشتراک هستند.

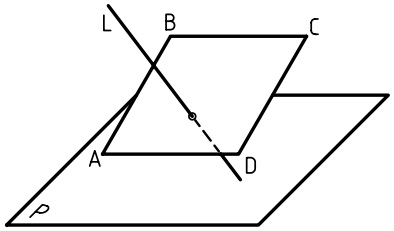

منظور از برخورد خط با جسم هم آن است که دیده شود خط در چه نقطه‌ای وارد جسم می‌شود و از

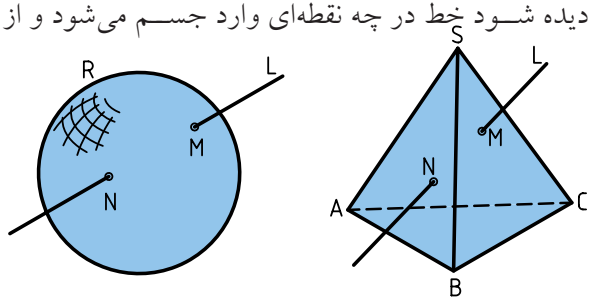

a- خط و هرم

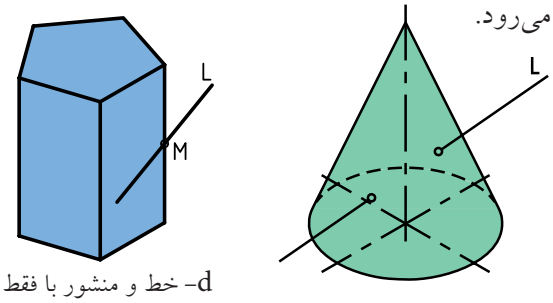

b- خط و کره

چه نقطه‌ای از آن بیرون می‌رود. پس، یک خط با یک جسم می‌تواند تا دو نقطه‌ی اشتراک داشته باشد؛ یعنی از یک نقطه وارد جسم می‌شود و از نقطه‌ای دیگر بیرون می‌رود.

c- خط و مخروط

d- خط و منشور با فقط یک نقطه‌ی اشتراک

البته گاهی یک نقطه‌ی اشتراک هم ممکن است (به برخورد خط و منشور در شکل d توجه کنید)

اوضاع مختلف خط و صفحه

اندازه‌ی خط نامحدود است. ولی پاره‌خط، اندازه‌ی محدودی دارد. به همین ترتیب، صفحه‌ی هندسی اندازه‌ی نامحدود دارد. در ساخت و ساز همواره از اندازه‌های محدود صفحه استفاده می‌شود. برای نمونه، تولید ورق برای مصارف معمولی ابعاد برابر $۱\times۲\ m^۲$ یا $۱/۲۵\times۲/۵\ m^۲$ و برگه‌های کاغذ نقشه‌کشی اندازه‌های معینی دارند. طبق معمول به این قسمت‌های محدود، به طور ساده، خط و صفحه می‌گویند. صفحه را می‌توان به شکل مربع، مستطیل یا ساده‌تر از همه، مثلث نشان داد. به این ترتیب:

۱.

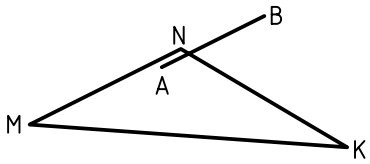

یک خط می‌تواند با یک صفحه موازی باشد. در این صورت، در هیچ نقطه‌ای با صفحه اشتراک ندارد.

نکته

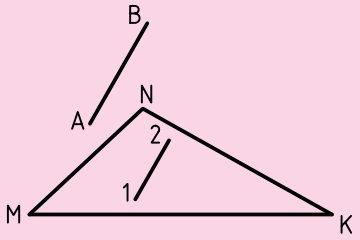

اگر خط AB، دست‌کم با یک خط از صفحه‌ی MNK موازی باشد، خود AB با MNK موازی خواهد بود. در شکل $\overline{AB} \parallel \overline{12}$ است.

۲.

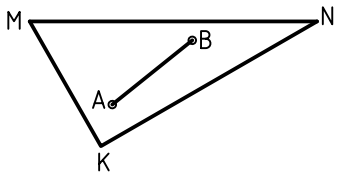

اگر دو نقطه از یک خط روی صفحه قرار داشته باشد، آن خط، خود در صفحه قرار دارد. به عبارت دیگر، برای آن‌که خطی در صفحه‌ای قرار داشته باشد، لازم است که دست‌کم دو نقطه‌اش در صفحه باشد.

۳.

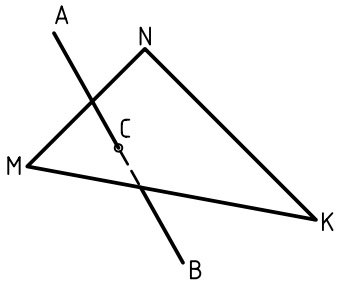

اگر خط با صفحه موازی نباشد با آن برخورد می‌کند. یعنی در یک نقطه با صفحه اشتراک خواهد داشت (فقط یک نقطه). طبق شکل زیر، $\overline{AB}$ در نقطه‌ی C با صفحه‌ی MNK برخورد یا تقاطع دارد. پس می‌گوییم، خط و صفحه در نقطه‌ی C مشترک هستند.

نکته

برای خط و صفحه‌ی محدود، حالت چهارمی هم ممکن است و آن زمانی است که خط نه در صفحه، نه موازی و نه متقاطع با آن است (مانند پاره‌خط‌های AB یا CD).

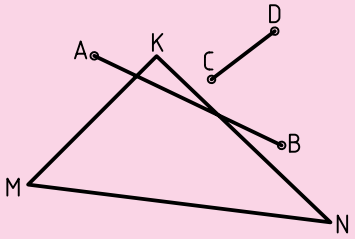

خط و صفحه‌ی داده شده در نقشه‌ی زیر با هم موازی‌اند، زیرا صفحه و خط، هر دو افقی هستند.

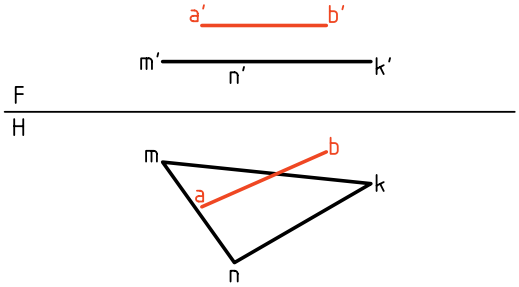

خط و صفحه‌ی داده شده در نقشه‌ی موجود، با هم موازی‌اند، زیرا صفحه منتصب و خط جبهی است.

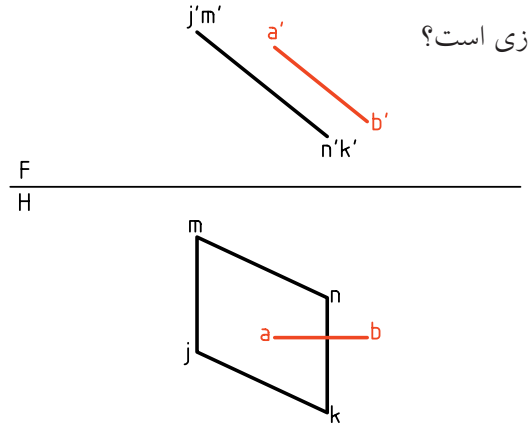

آیا یک خط جبهی، همواره با یک صفحه‌ی منتصب موازی است؟

مسئله: تحقیق کنید که در شکل زیر یک خط جبهی با یک صفحه‌ی منتصب برخورد دارد یا نه؟

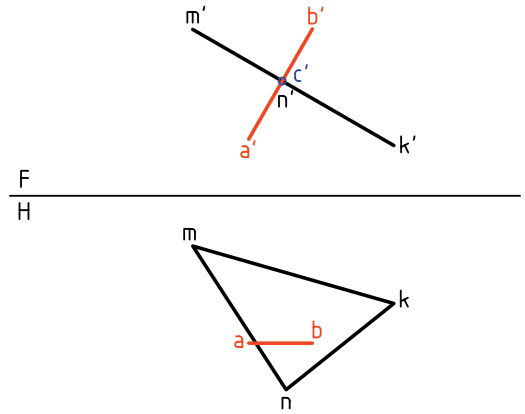

اگر خط با صفحه برخورد داشته باشد باید نقطه‌ی ظاهری تقاطع در نمای روبه‌رو، نقطه‌ی برخورد باشد، زیرا نقطه‌ی اشتراک دیگری ممکن نیست.

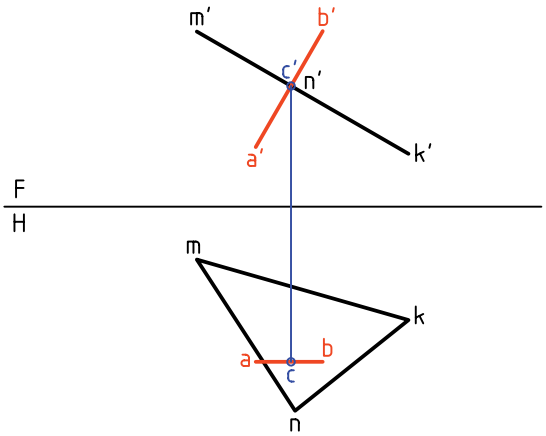

پس آن را c' می‌نامیم و به نمای افقی رابط می‌کنیم. اگر c داخل محدوده‌ی مثلث باشد، برخورد وجود دارد و اگر در محدوده‌ی مثلث نباشد، خط با صفحه برخورد ندارد. در نمونه‌ی موجود، خط با صفحه برخورد دارد.

مسئله: تحقیق کنید که آیا خط AB با صفحه‌ی قائم MNK برخورد دارد یا نه؟

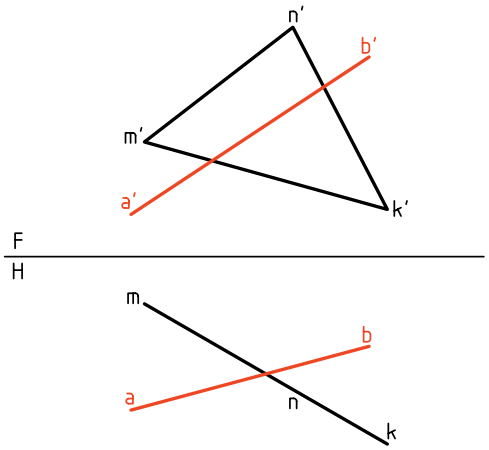

ـ چون تصویر افقی صفحه فقط یک خط است، اگر نقطه‌ی برخورد وجود داشته باشد، باید همین نقطه‌ی برخورد ظاهری در نمای افقی باشد.

نقطه‌ی برخورد ظاهری را c می‌نامیم و از آن به سمت بالا رابط می‌کنیم. c' روی خط $a'b'$ مشخص می‌شود.

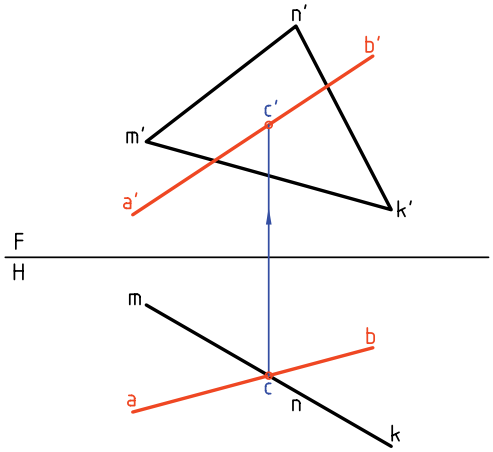

اگر c' داخل محدوده‌ی سطح $m'n'k'$ باشد، خط با صفحه برخورد دارد.

مسئله‌ی اصلی: برخورد خط AB و صفحه‌ی غیرخاص MNK را معین کنید. این مسئله را با دو روش می‌توان حل کرد.

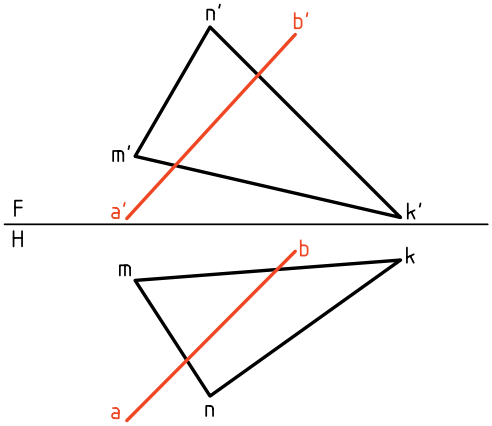

روش «خط کمکی» و روش «تغییر صفحه».

روش خط کمکی در تعیین برخورد خط و صفحه

پیش از حل این مسئله‌ی مهم با این روش، خوب است که دو مسئله‌ی ساده‌تر را حل کنیم.